Tracer des droites perpendiculaires

Exercices d'entrainement CM1

Exercice 1 :

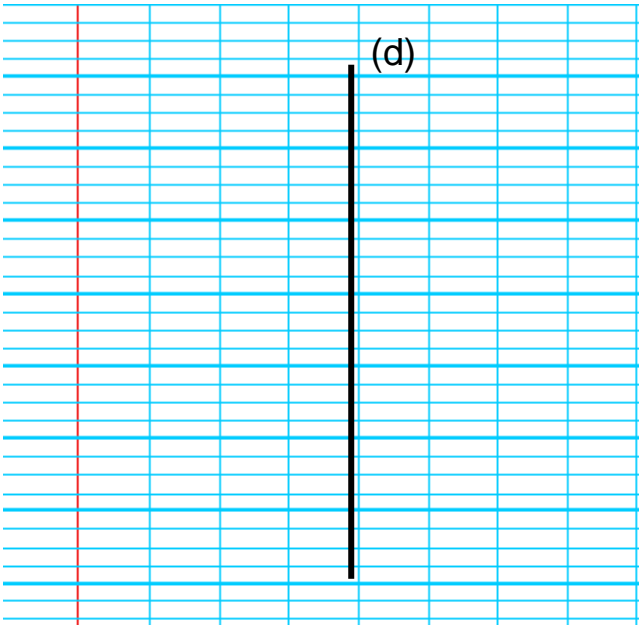

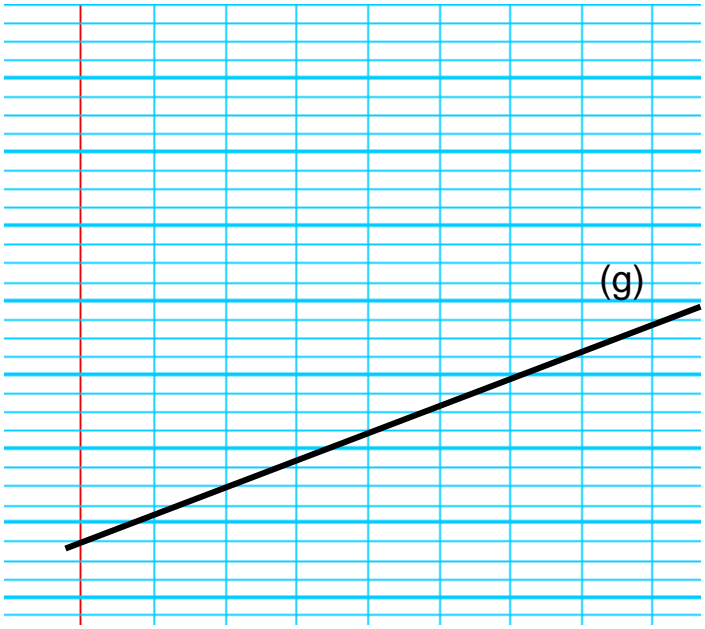

Je trace une droite (e) perpendiculaire à la droite (d).
Je trace une droite (f) perpendiculaire à la droite (g) .

Exercice 2

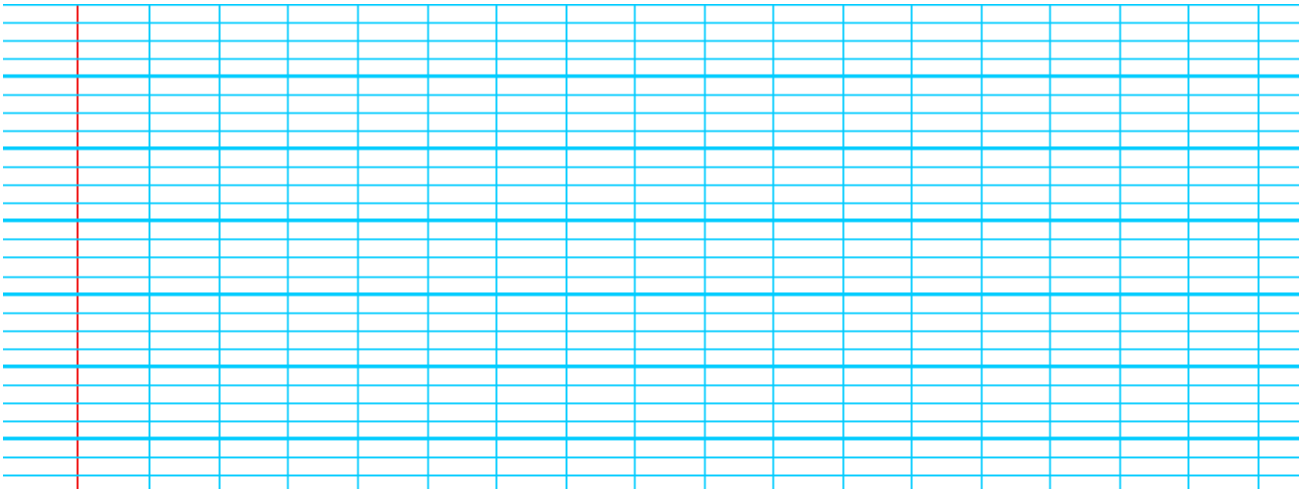

: Je trace deux droites perpendiculaires entre elles.

Exercice 3

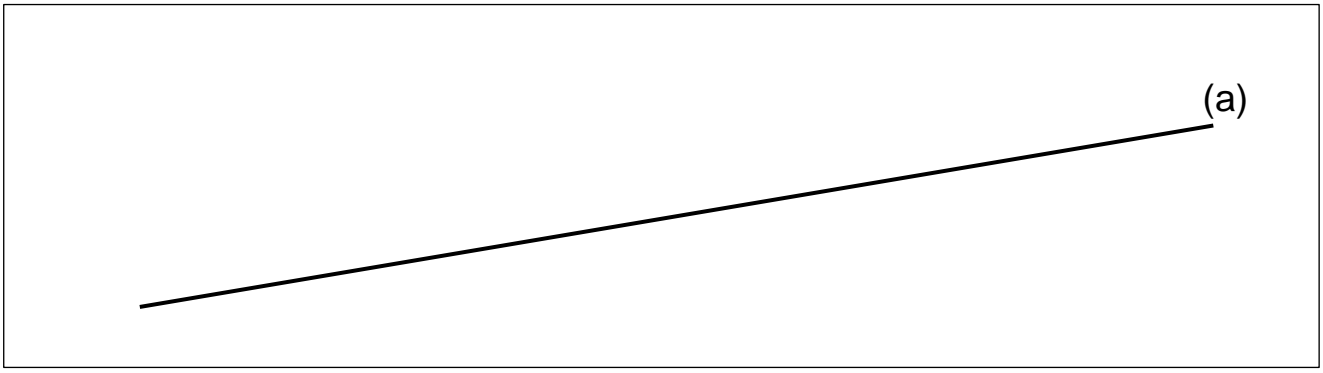

: Je trace deux droites (b) et (c) perpendiculaires à la droite (a).

http://www.laclassedeteb.fr/

Tracer des droites perpendiculaires

Exercices d'entrainement CM1

Exercice 4 :

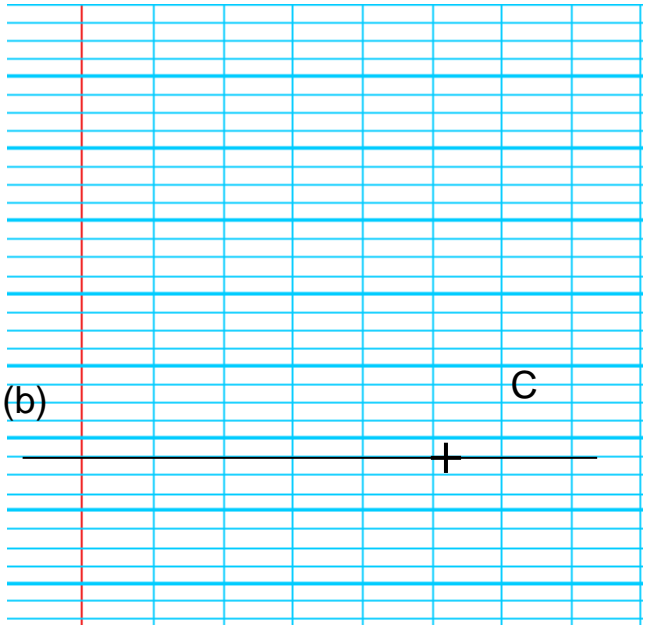

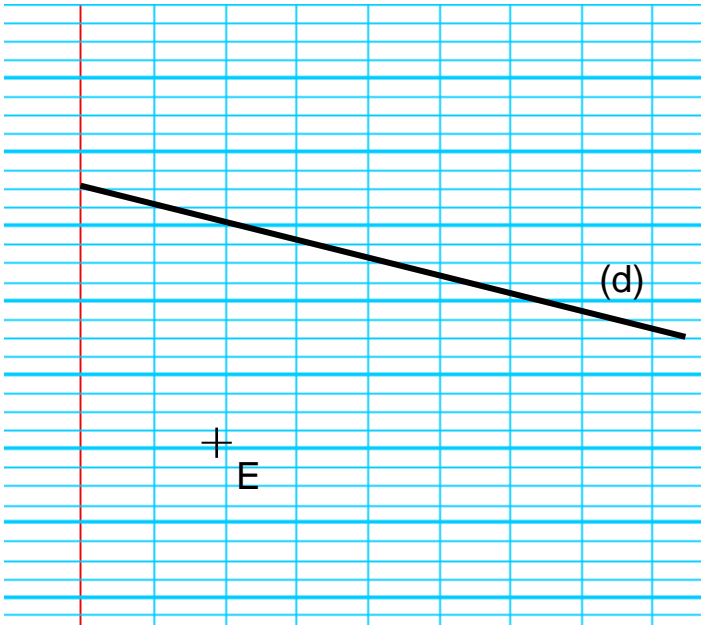

Je trace une droite (a) perpendiculaire à la droite (b) et passant par le point C.
Je trace une droite (f) perpendiculaire à la droite (d) et passant par le point E.

Exercice bonus : Dans le cadre ci-dessous,

-je trace une droite (d)
- sur cette droite, je marque 2 points A et B
- en dehors de cette droite, je trace un point C
- je trace 3 droites perpendiculaires qui passent par chacun de ces points.