| | | |
|---|---|---|
| Colorie autant de chiens qu'il y a de chats. | 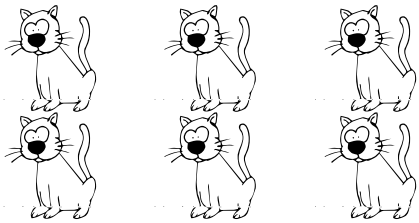 | 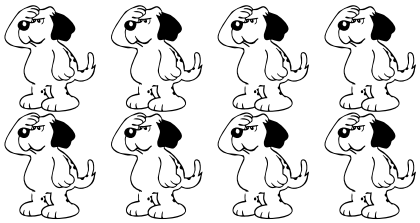 |
| Colorie autant de chiens qu'il y a de chats. | 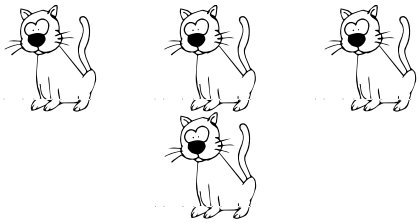 | 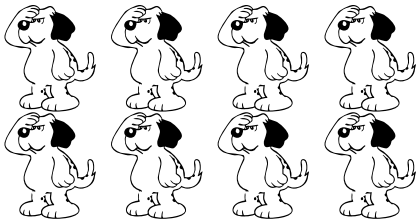 |
| Colorie autant d'os qu'il y a de chiens. | 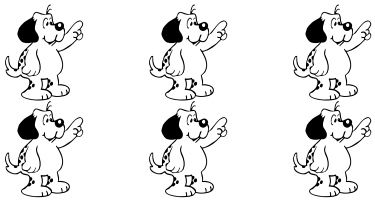 | 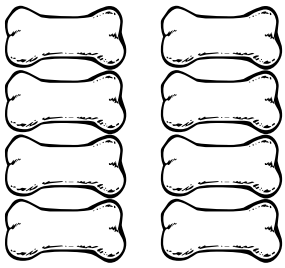 |
| Colorie moins de moutons qu'il y a de cochons. | 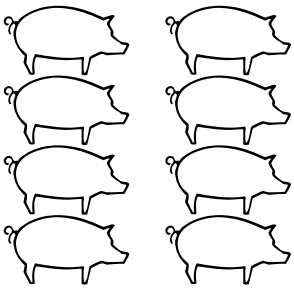 | 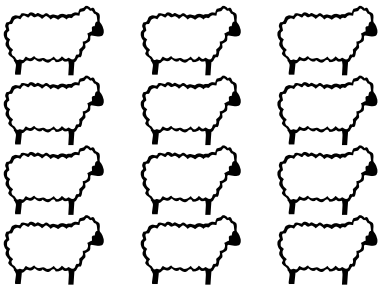 |
| Colorie plus de moutons qu'il y a de cochons. | 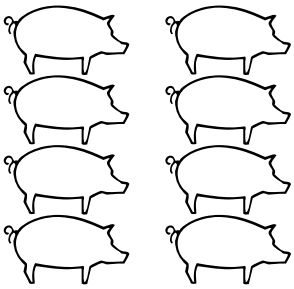 | 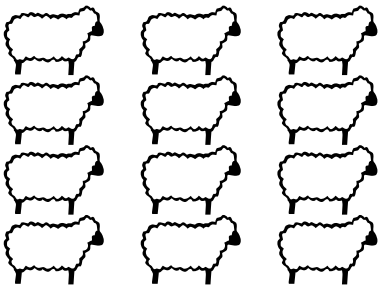 |
| Entoure autant de souris qu'il y a de chats. | 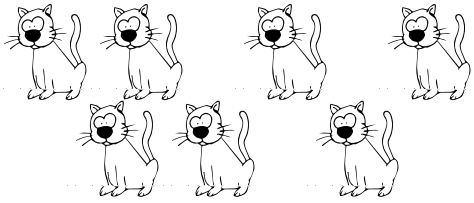 | 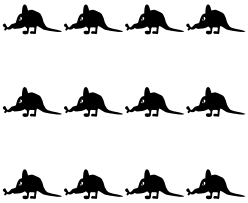 |

| | | | | |
|---|---|---|---|---|
| Complète | 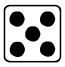 | 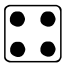 | | |
| | | | 2 | 1 |

| | | | | |
|---|---|---|---|---|
| Complète | 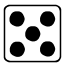 | 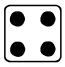 | 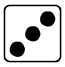 | 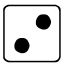 |
| | | | | |

| | | | | |
|---|---|---|---|---|
| Complète | 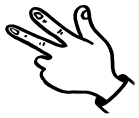 | 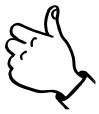 | 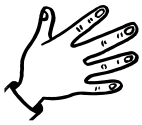 | 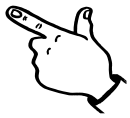 |
| | | | | |

| | | | | |
|---|---|---|---|---|
| Colorie les doigts | 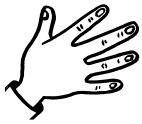 | 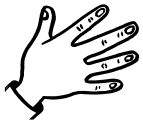 | 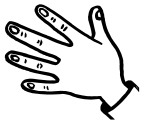 | 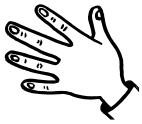 |
| pour faire | 4 | 5 | 3 | 1 |

| | | | | |
|---|---|---|---|---|
| Colorie les doigts | 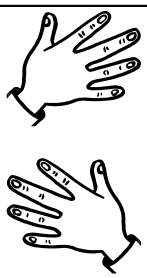 | 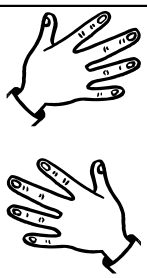 | 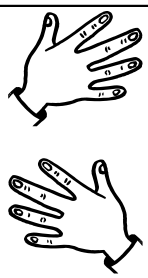 | 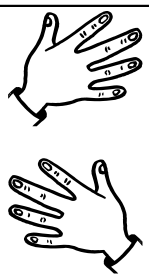 |
| pour faire | 8 | 5 | 6 | 9 |

| | | | | |
|---|---|---|---|---|
| Complète | 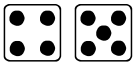 | 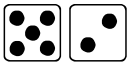 | 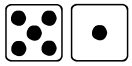 | 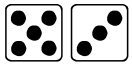 |
| | | | | |

| | | | | |
|---|---|---|---|---|
| Complète | 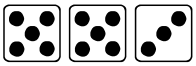 | 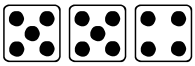 | | |
| | | | 12 | 11 |

| | | | | |
|---|---|---|---|---|
| Complète | 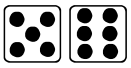 | 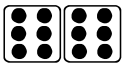 | 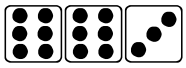 | 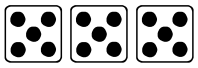 |
| | | | | |

| | | | | |
|---|---|---|---|---|
| Complète | 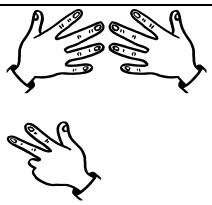 | 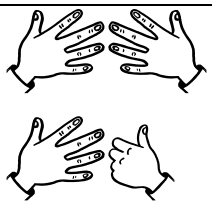 | 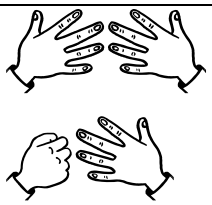 | 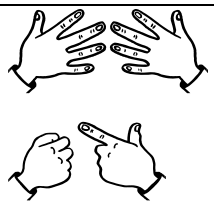 |
| | | | | |

| | | | | |
|---|---|---|---|---|
| Colorie les doigts | 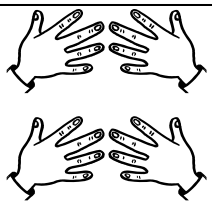 | 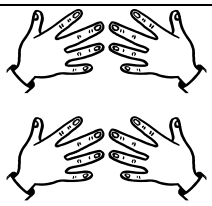 | 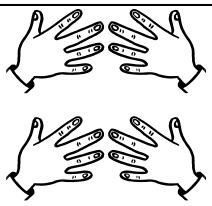 | 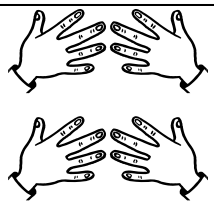 |
| pour faire | 14 | 16 | 13 | 15 |

| | | | | |
|---|---|---|---|---|
| Colorie les doigts | 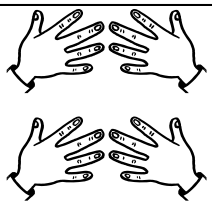 | 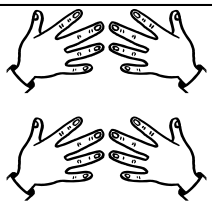 | 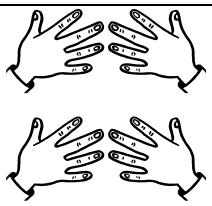 | 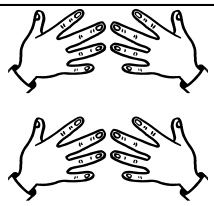 |
| pour faire | 18 | 15 | 14 | 17 |

| | | | | |
|---|---|---|---|---|
| Complète | 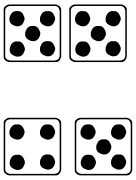 | 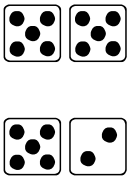 | 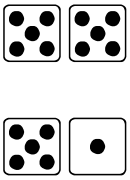 | 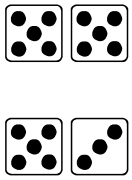 |
| | | | | |

| Voici des petits poissons. | dessine la moitié de poissons. | dessine le double de poissons. |
|---|---|---|
| 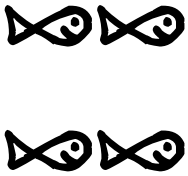 | | |

| Voici des tipis. | dessine la moitié de tipis. | dessine le double de tipis. |
|---|---|---|
| 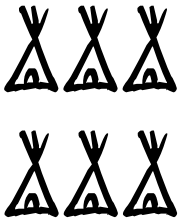 | | |

| Voici des arbres. | Dessine la moitié d'arbres. | Dessine le double d'arbres. |
|---|---|---|
| 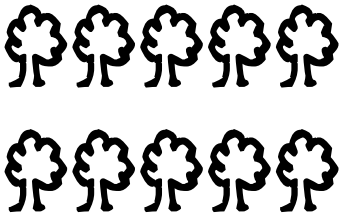 | | |

| Voici des pommes. | Dessine la moitié de pommes. | Dessine le double de pommes. |
|---|---|---|
| 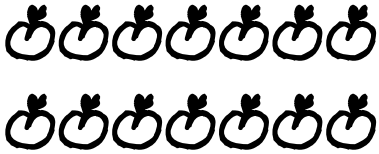 | | |

| Voici des cœurs. | Dessine la moitié de cœurs. | Dessine le double de cœurs. |
|---|---|---|
| 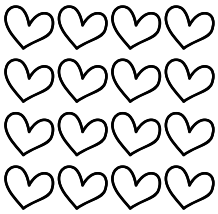 | | |

| | | |
|---|---|---|
| Combien de carreaux coloriés ? (écris sans compter tous les carreaux) | 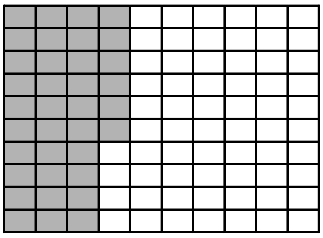 | 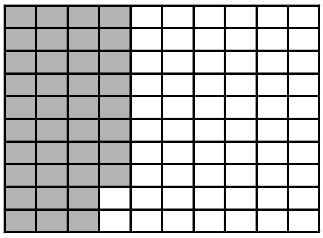 |
| | …dizaines et … unités,<br><br>C’est …. carreaux. | …dizaines et … unités,<br><br>C’est …. carreaux. |

| | | |
|---|---|---|
| Combien de carreaux coloriés ? (écris sans compter tous les carreaux) | 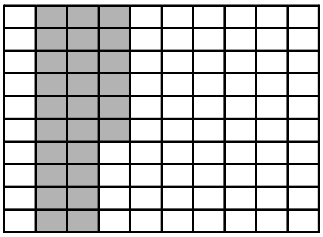 | 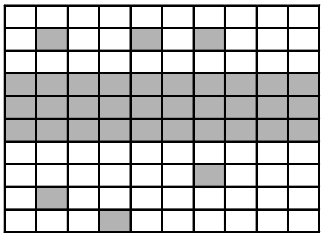 |
| | …dizaines et … unités,<br><br>C’est …. carreaux. | …dizaines et … unités,<br><br>C’est …. carreaux. |

| | | |
|---|---|---|
| Combien de carreaux coloriés ? (écris sans compter tous les carreaux) | 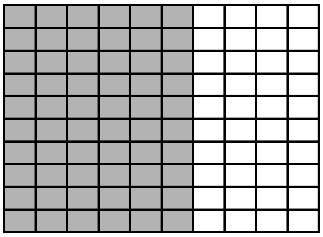 | 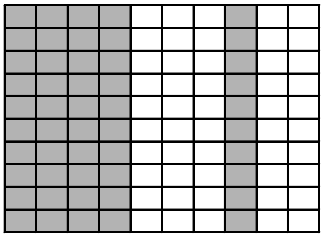 |
| | …dizaines et … unités,<br><br>C’est …. carreaux. | …dizaines et … unités,<br><br>C’est …. carreaux. |

| | | |
|---|---|---|
| Combien de carreaux coloriés ? (écris sans compter tous les carreaux) | 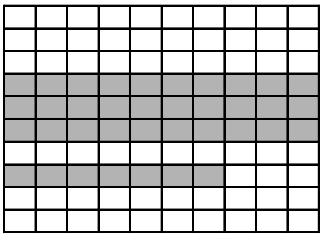 | 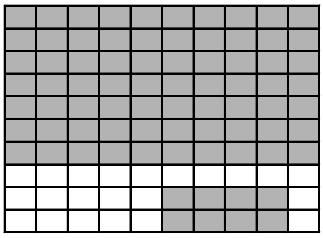 |
| | …dizaines et … unités,<br><br>C’est …. carreaux. | …dizaines et … unités,<br><br>C’est …. carreaux. |

| | | |
|---|---|---|
| Groupe les dessins par 10 | 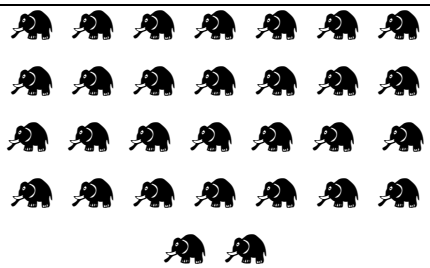 | 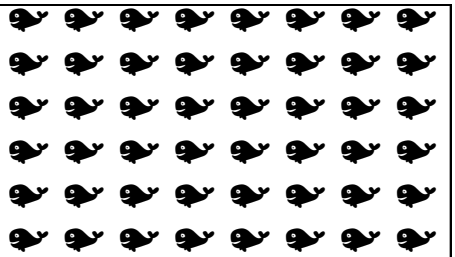 |
| Complète | Il y a ..... 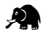 <br>c'est ..... dizaines et ..... unités. | Il y a ..... 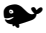 <br>c'est ..... dizaines et ..... unités |

| | | |
|---|---|---|
| Groupe les dessins par 10 | 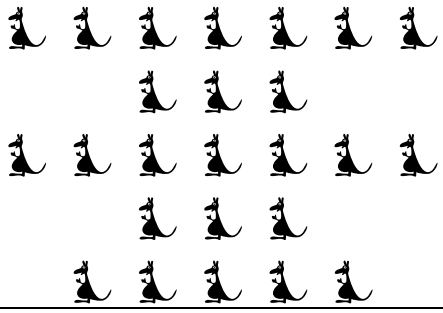 | 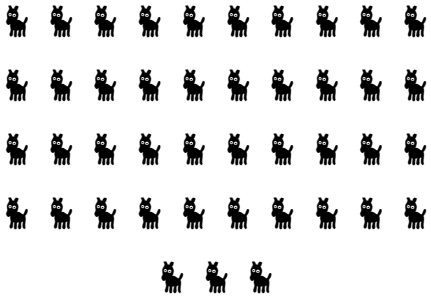 |
| Complète | Il y a ..... 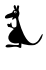 <br>c'est ..... dizaines et ..... unités. | Il y a ..... 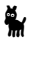 <br>c'est ..... dizaines et ..... unités. |

| | | |
|---|---|---|
| Groupe les dessins par 10 | 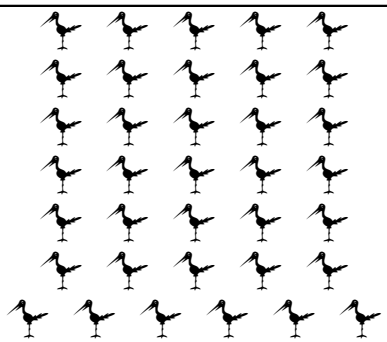 | 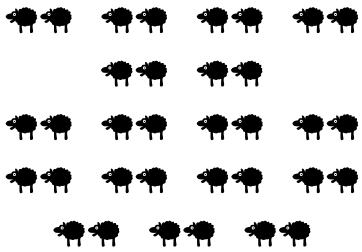 |
| Complète | Il y a ..... 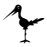 <br>c'est ..... dizaines et ..... unités. | Il y a ..... 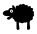 <br>c'est ..... dizaines et ..... unités. |

| | | |
|---|---|---|
| Groupe les dessins par 10 | 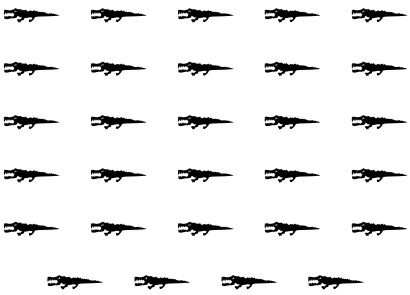 | 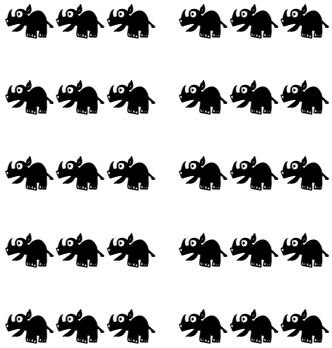 |
| Complète | Il y a ..... 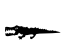 <br>c'est ..... dizaines et ..... unités. | Il y a ..... 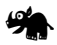 <br>c'est ..... dizaines et ..... unités. |