Énoncé

Dans l'autobus, il y avait 2 passagers. A l'arrêt, 3 sont montés.
Combien y a-t-il de passagers maintenant dans le bus ?

Présentation de la situation

	Départ	Action	Fin
Dessin	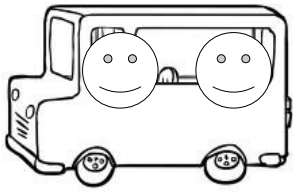	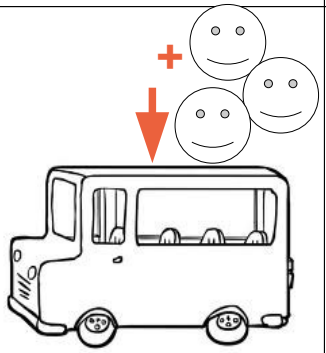	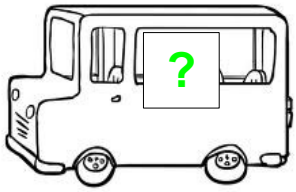

Recherche

Schéma	2 → (+ 3) → ?		
Calcul	2	+3	= ?

Je pose mes calculs :

3 + 2 = 5

Communication du résultat

Il y a maintenant 5 passagers dans le bus.

Énoncé

Dans l'autobus, il y a 5 passagers. A l'arrêt, 3 sont descendus.
Combien y avait-il de passagers au départ dans le bus ?

Présentation de la situation

	Départ	Action	Fin
Dessin	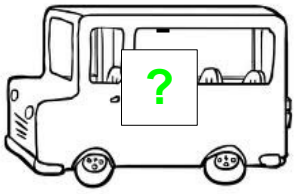	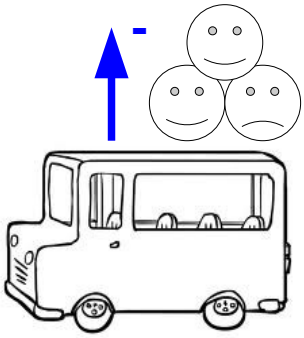	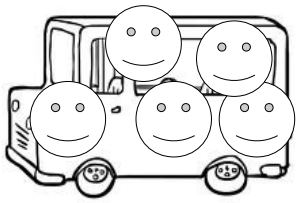

Recherche

Schéma	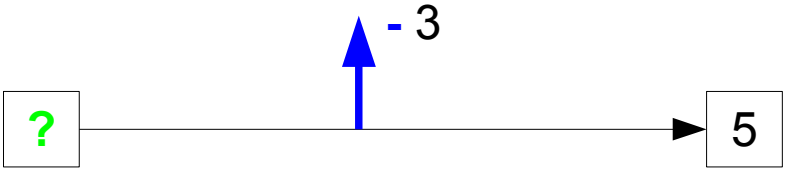		
Calcul	?	-3	=5

Je pose mes calculs :

? - 3 = 5

5 + 3 = 8

Communication du résultat

Il y avait 8 passagers dans le bus.