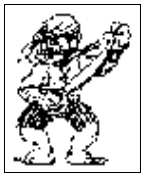

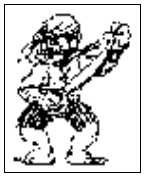

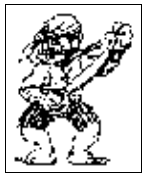

Le chef des brigands veut partager 362 pièces en 3 parts égales.

..... : .....

C	D	U	C	D	U	C	D	U

CENTAINES	
DIZAINES	
UNITES	

quotient			reste	Calcul en ligne
C	D	U	R = ...	.....= .....x.....+ .....
Q=				

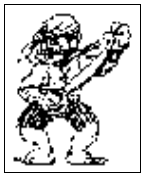

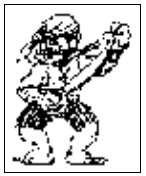

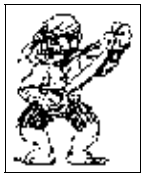

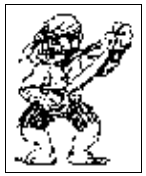

Le chef des brigands veut partager 454 pièces en 4 parts égales.

..... : .....

C	D	U	C	D	U	C	D	U	C	D	U

CENTAINES	
DIZAINES	
UNITES	

quotient			reste	Calcul en ligne
C	D	U	R = ...	.....= (.....x.....) + ...
Q=				