Date : ..... Prénom : .....

Eveil

Les champignons.

1.

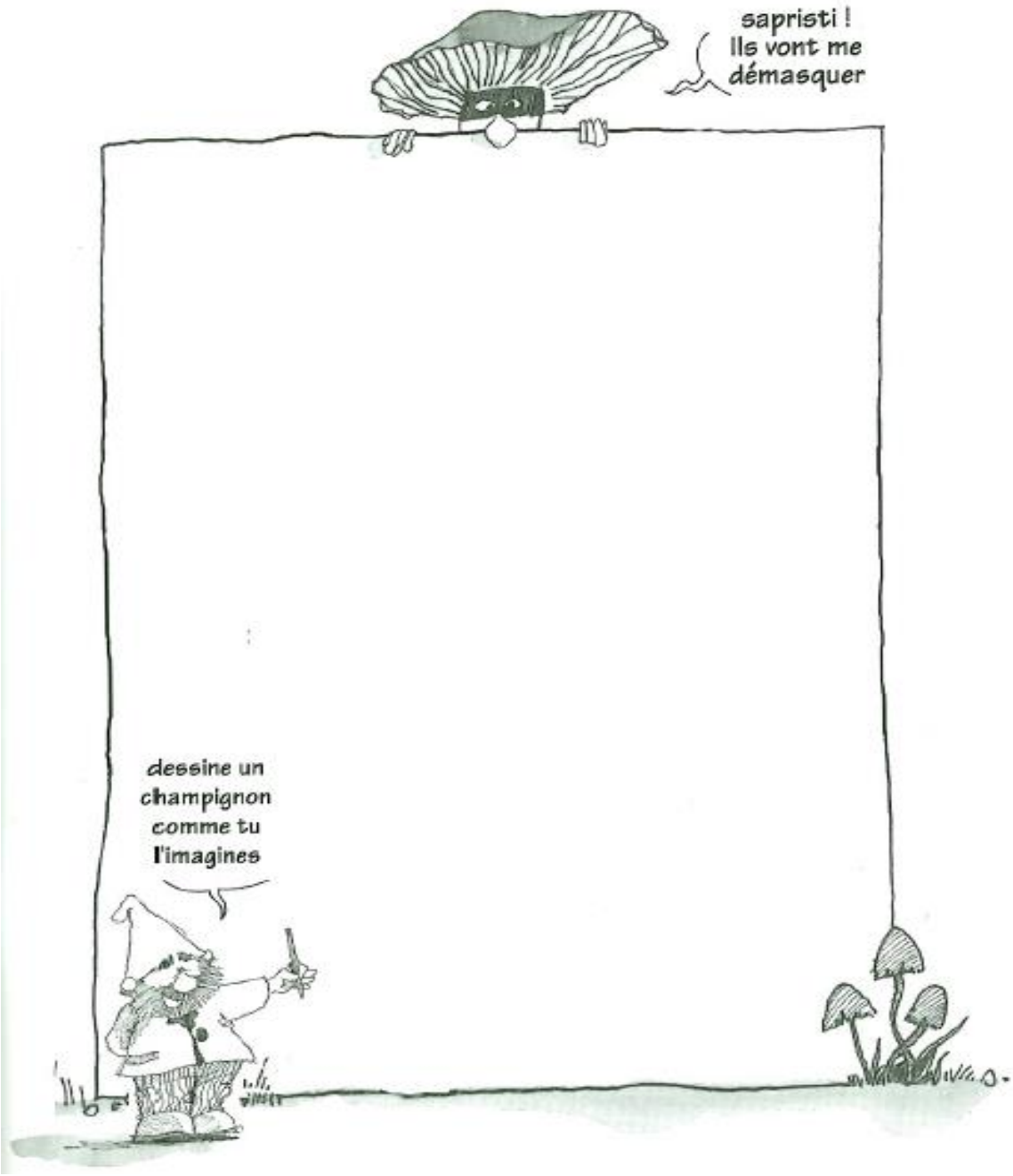

Qu'est-ce qu'un champignon ? dessine un champignon et indique ses différentes parties.

Date : ..... Prénom : .....

Eveil

2.

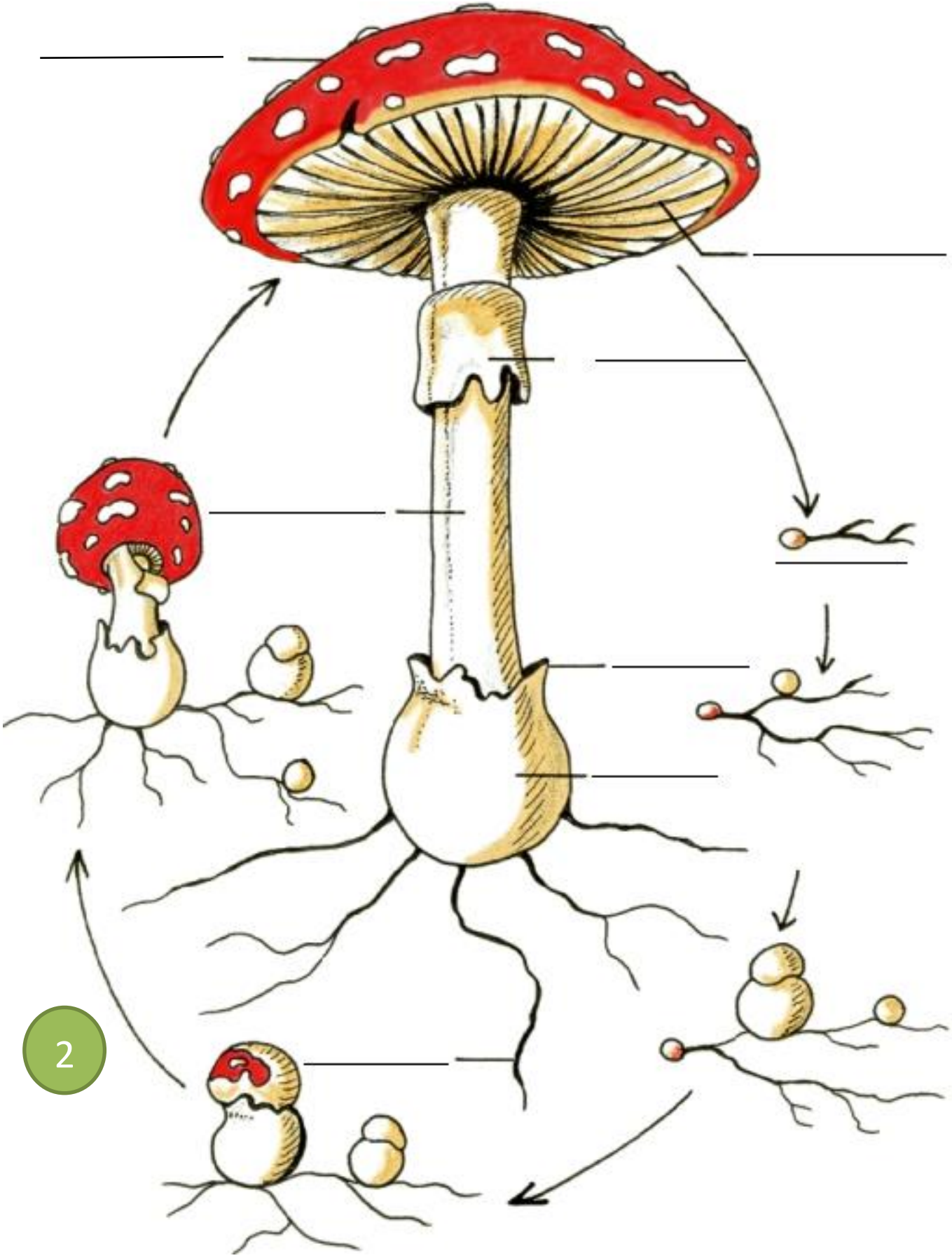

La structure du champignon

la volve – les lamelles– le mycélium – les spores- le bulbe – le chapeau- l'anneau – le pied

2

Date : ..... Prénom : .....

Eveil

3. Et sous mon chapeau ?

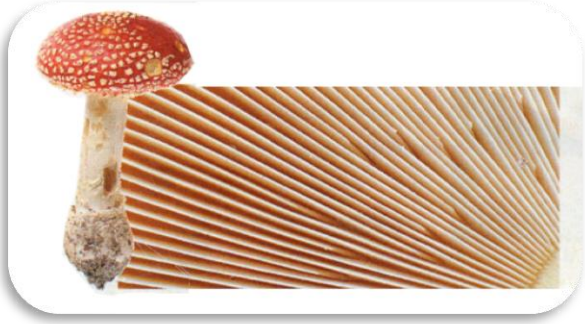

.....

ex : l'amanite tue-mouche.

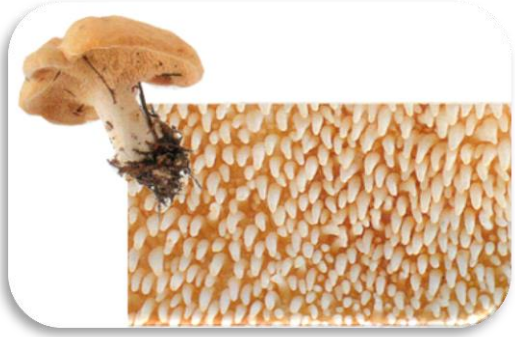

.....

ex : le pied de mouton

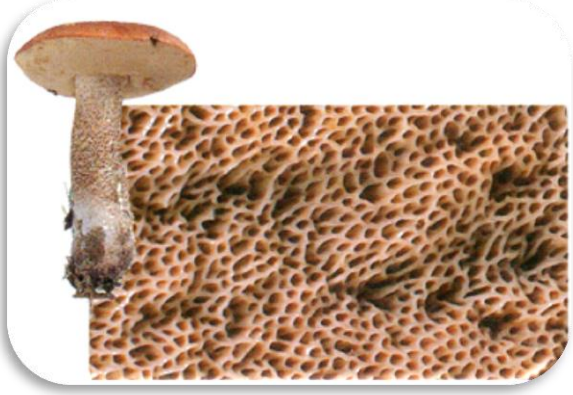

.....

ex : le bolet

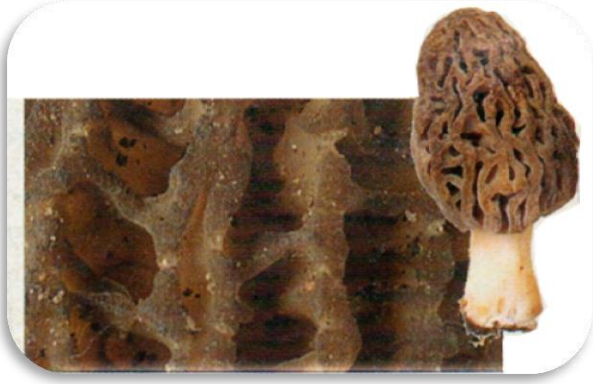

.....

ex : la morille

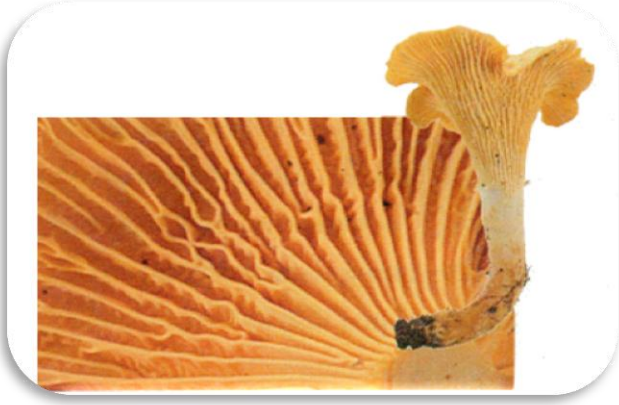

.....

ex : la girolle

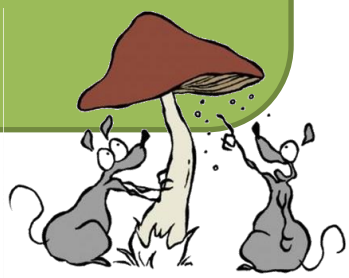

Choisis parmi ces mots :

les tubes

les lamelles

les alvéoles

les aiguillons

les plis