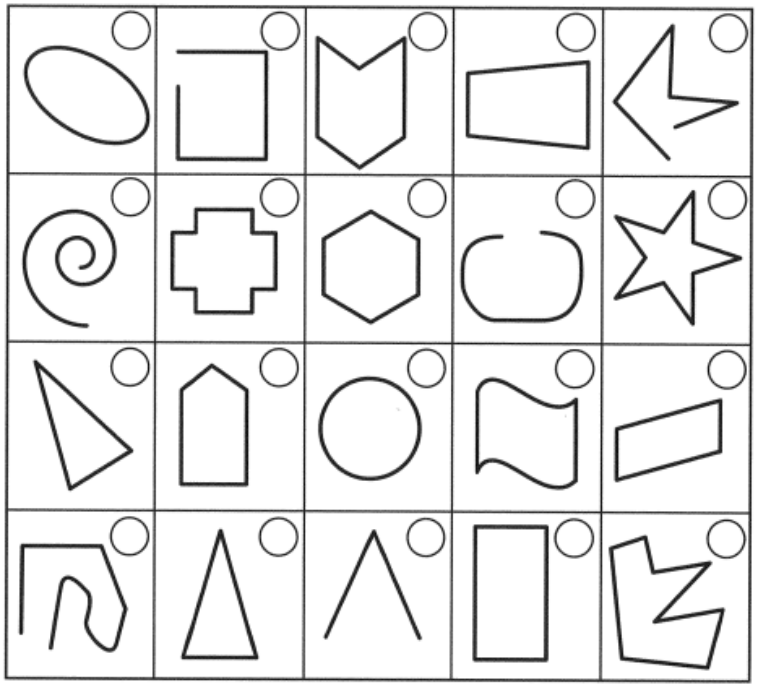

CE2 Exercice 1 : **Colorie** les polygones.

Exercice 2 : **Colorie** les polygones selon le code couleur et **écris** leur nom.

En bleu, les polygones avec 3 côtés sont des _____

En rouge, les polygones avec 4 côtés sont des _____

En vert, les polygones avec 5 côtés sont des _____

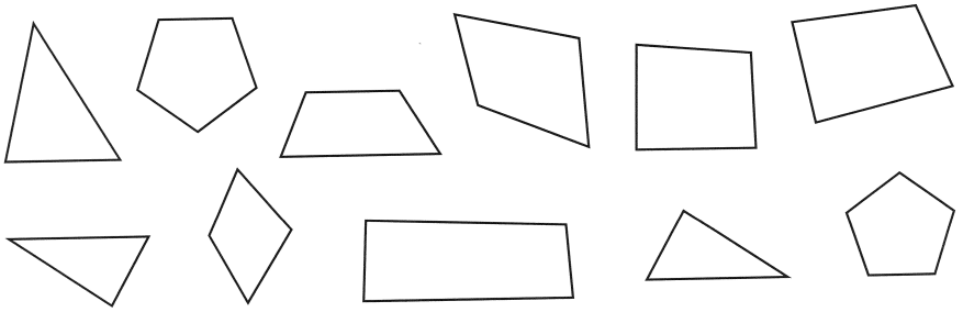

Exercice 1 : **Marque** l'angle droit de chaque triangle rectangle.

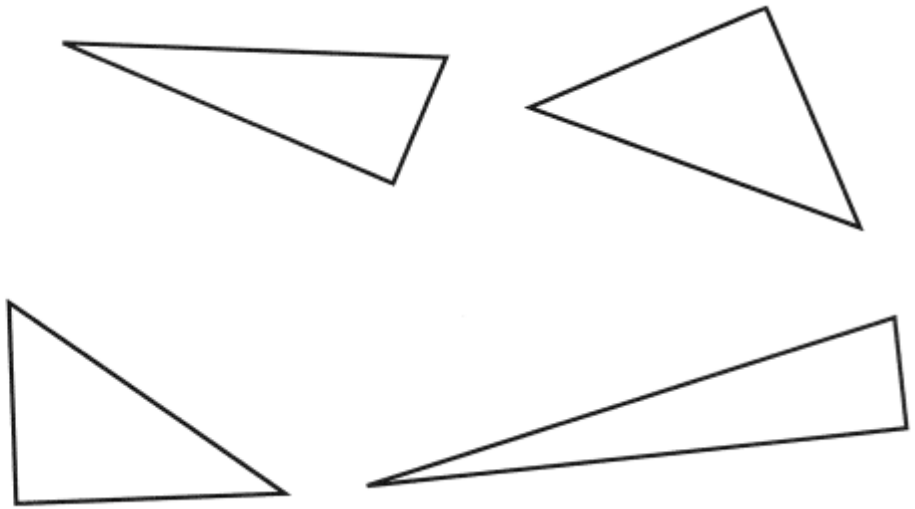

Exercice 2 : **Écris** le nom des triangles.

Descriptions	Triangles
Je possède trois côtés égaux.	
Je suis un triangle rectangle.	
Mon côté le plus long mesure 5 cm.	
Je possède deux côtés égaux.	

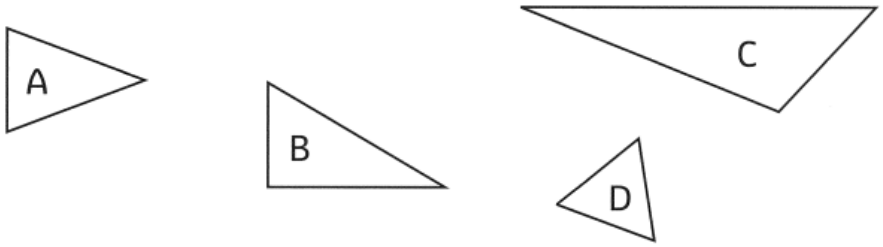

CE2 Exercice 3 : **Trace** le triangle rectangle ABC.

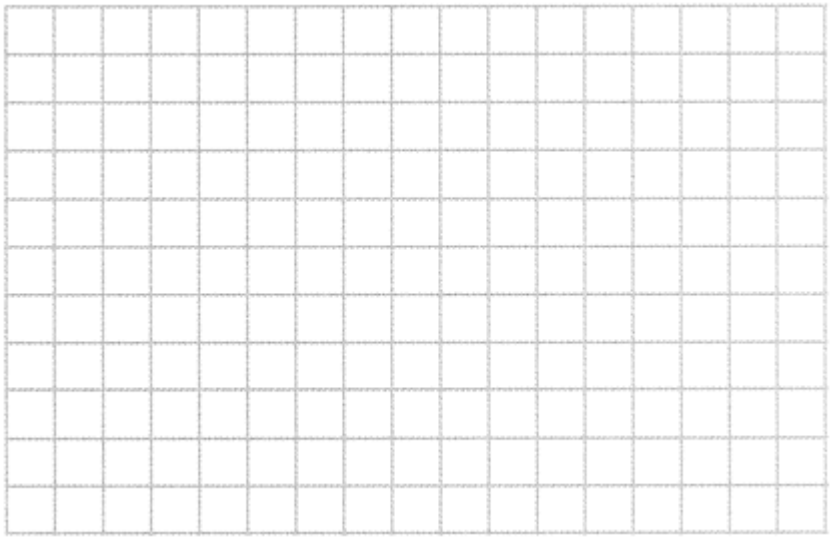

Exercice 4 : **Trace** le triangle ABC sur ton cahier. Le segment AB mesure 8 cm.

Exercice 5 : **Trace** le triangle rectangle DEF sur ton cahier. Les côtés de l'angle droit mesure 5 cm et 4 cm.

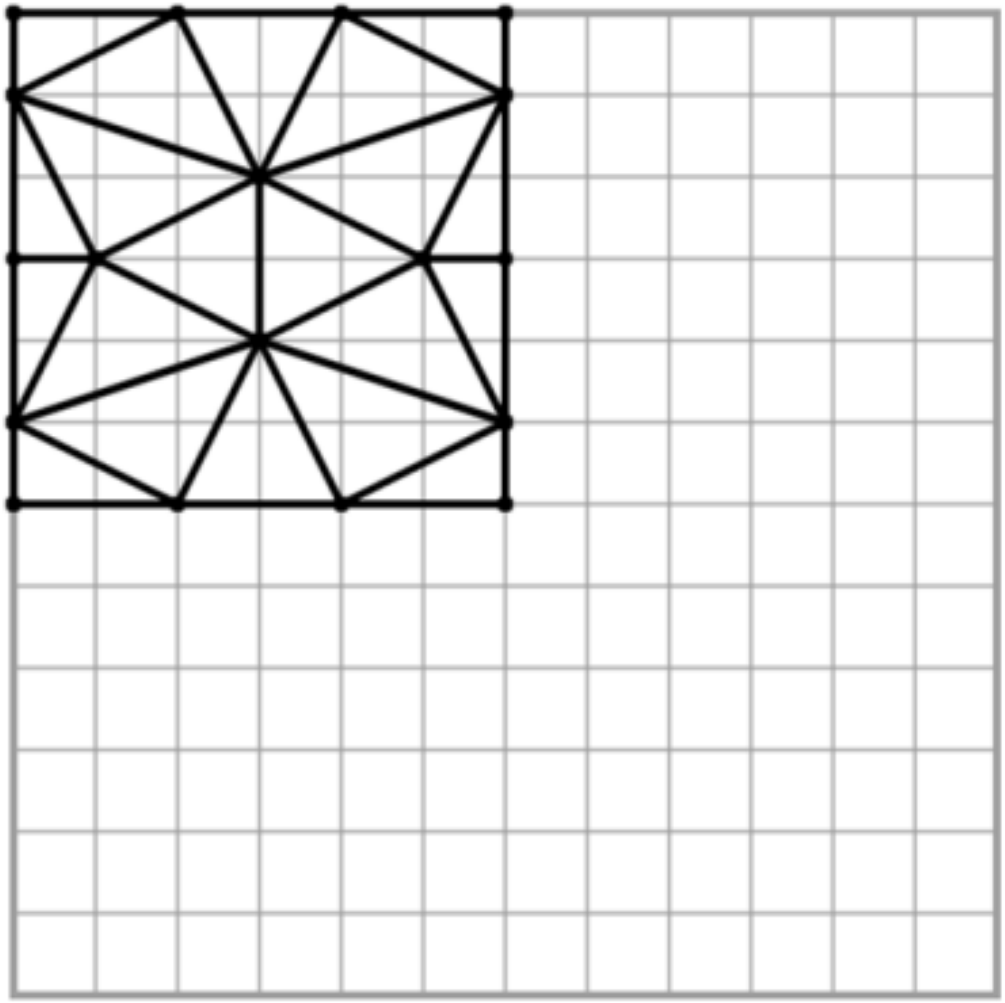

CE2 Exercice 1 : **Colorie** les quadrilatères.

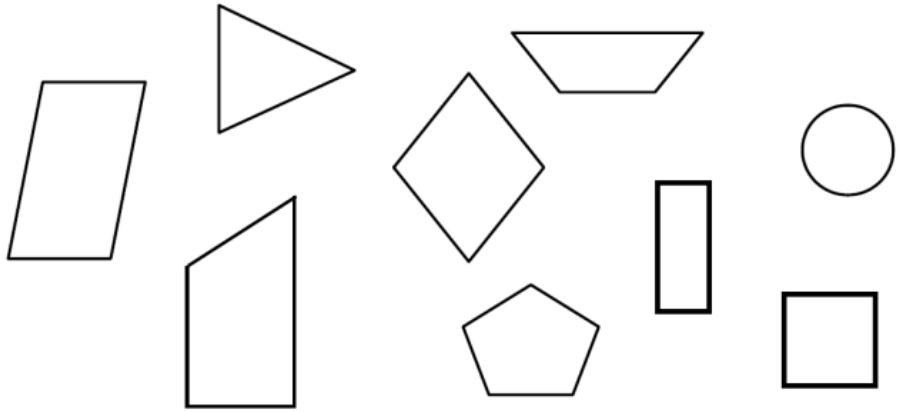

Exercice 2 : **Complète** le tableau puis **colorie** les carrés en bleu, les rectangle en vert et les losanges en rouge.

Figure	a	b	c	d	e	f	g	h
4 côtés								
4 angles droits								
4 côtés de même longueur								
aucun angle droit								
côtés opposés de même longueur								

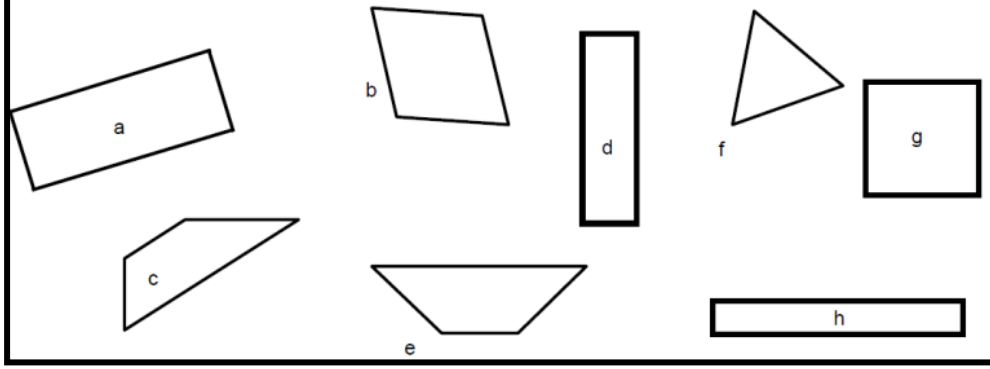

Exercice 3 : **Termine** de tracer le rectangle EFGH.

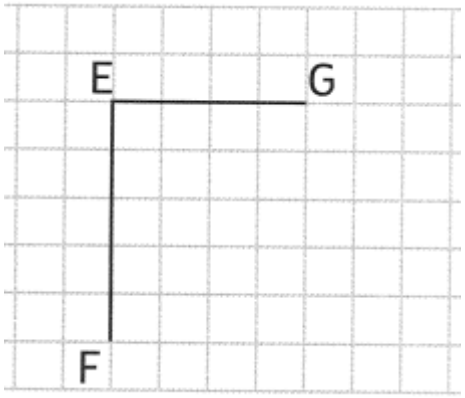

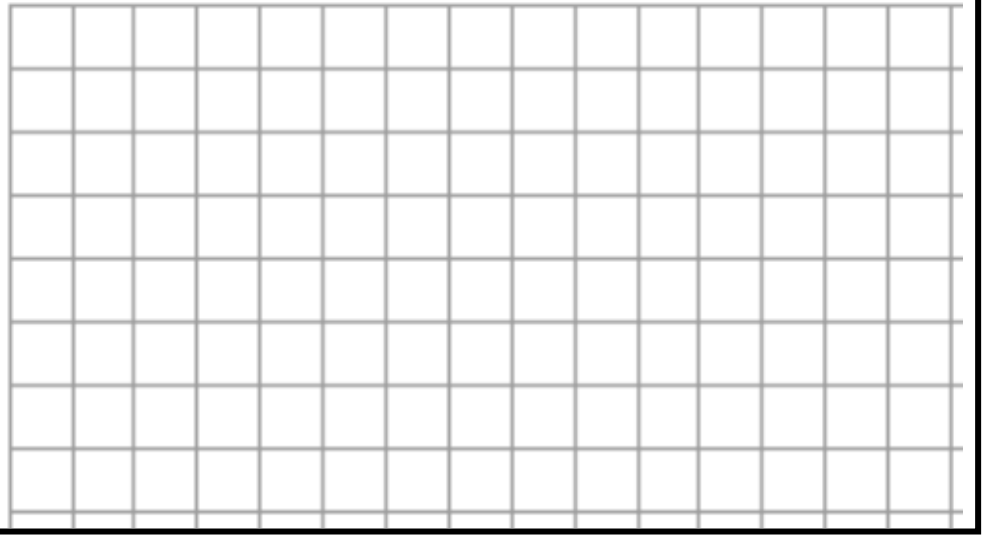

Exercice 4 : **Trace** un rectangle ABCD.

[AB] = 10 carreaux [BC] = 5 carreaux

Exercice 5 : Combien vois-tu de rectangles ?

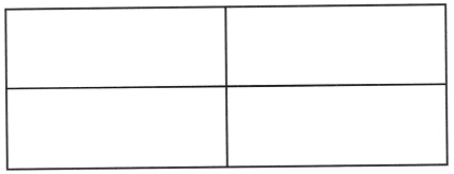

CE2 Exercice 6 : **Termine** de tracer le carré EFGH.

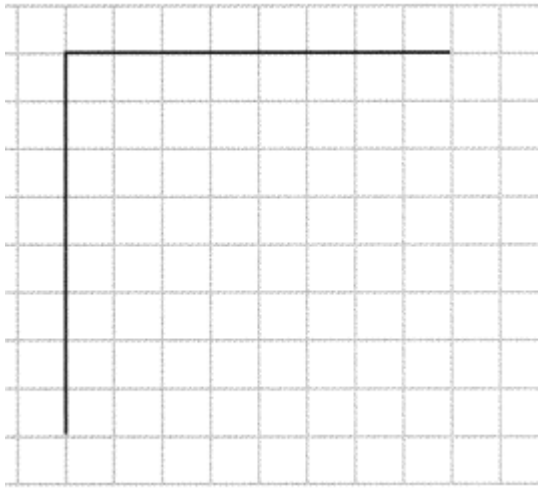

Exercice 7 : **Trace** un carré ABCD. Ses côtés mesurent 6 carreaux.

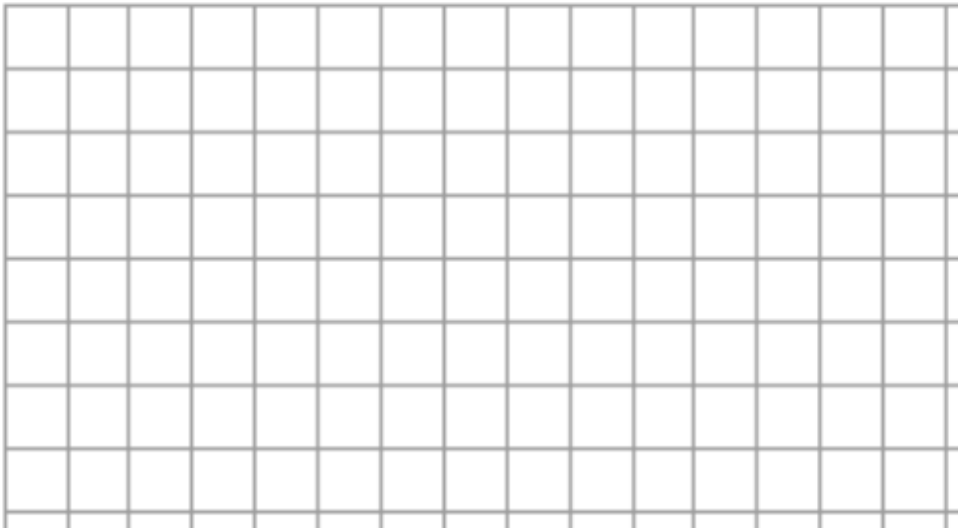

CE2 Exercice 8 : **Trace** deux rectangles en partant des segments proposés.

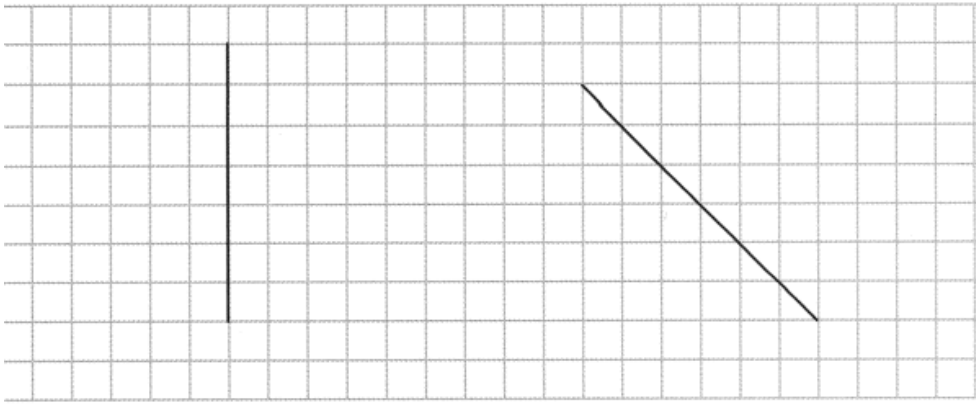

Exercice 9 : **Trace** un rectangle ABCD.

[AB] = 4 cm [BC] = 6 cm

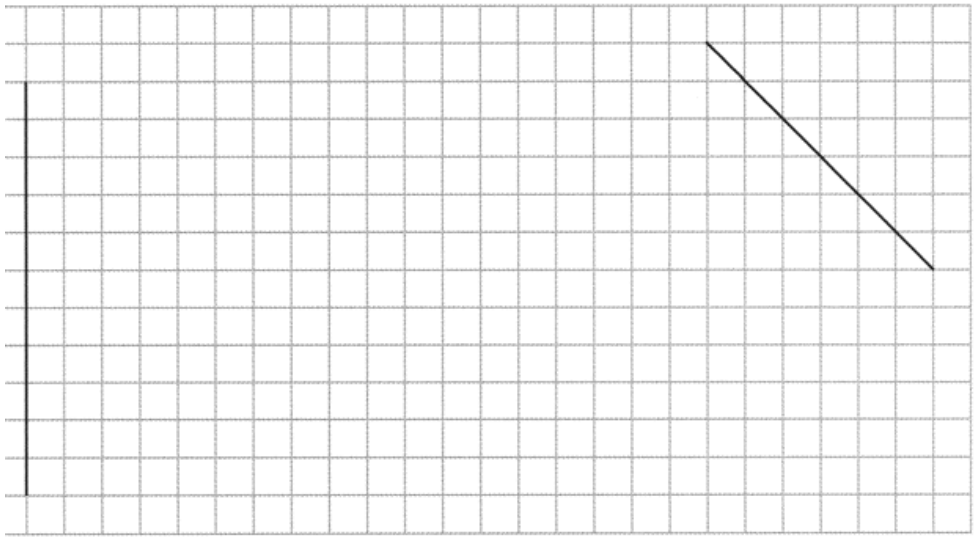

CE2 Exercice 10 : **Trace** deux carrés en partant des segments proposés.

Exercice 11 : **Trace** un carré ABCD. Ses côtés mesurent 5 cm.

CE2 Exercice 12 : **Dessine** la maison.

La maison est un carré de 6 cm.

La porte d'entrée est un rectangle qui mesure 3 cm de longueur et 2 cm de largeur.

La maison doit comporter deux fenêtres carrées : chacune de 2 cm de côté.

Le toit est un triangle.

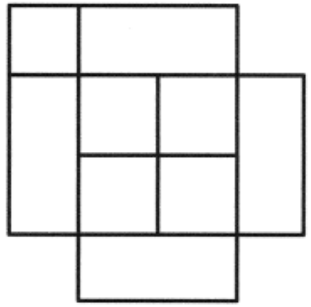

Exercice 13 : Combien vois-tu de carrés ?