Mamie a acheté un ordinateur portable. Lola lui demande le prix de l'ordinateur. Mamie refuse de répondre mais elle dit qu'elle a donné au marchand 2 billets de 200 euros, 1 billet de 50 euros, 3 billets de 10 euros, 3 pièces de 2 euros et 3 pièces de 1 euro.

**Combien coûte l'ordinateur de mamie?**

---

La voisine de mamie a acheté un ordinateur aussi. Elle a donne 4 billets de 100 euros, 4 billets de 20 euros, 1 billet de 10 euros, 1 billet de 5 euros, 1 pièce de 2 euros et 1 pièce de 1 euros.

**Combien coûte l'ordinateur de la voisine?**

---

**Qui a payé le moins cher pour l'ordinateur?**

---

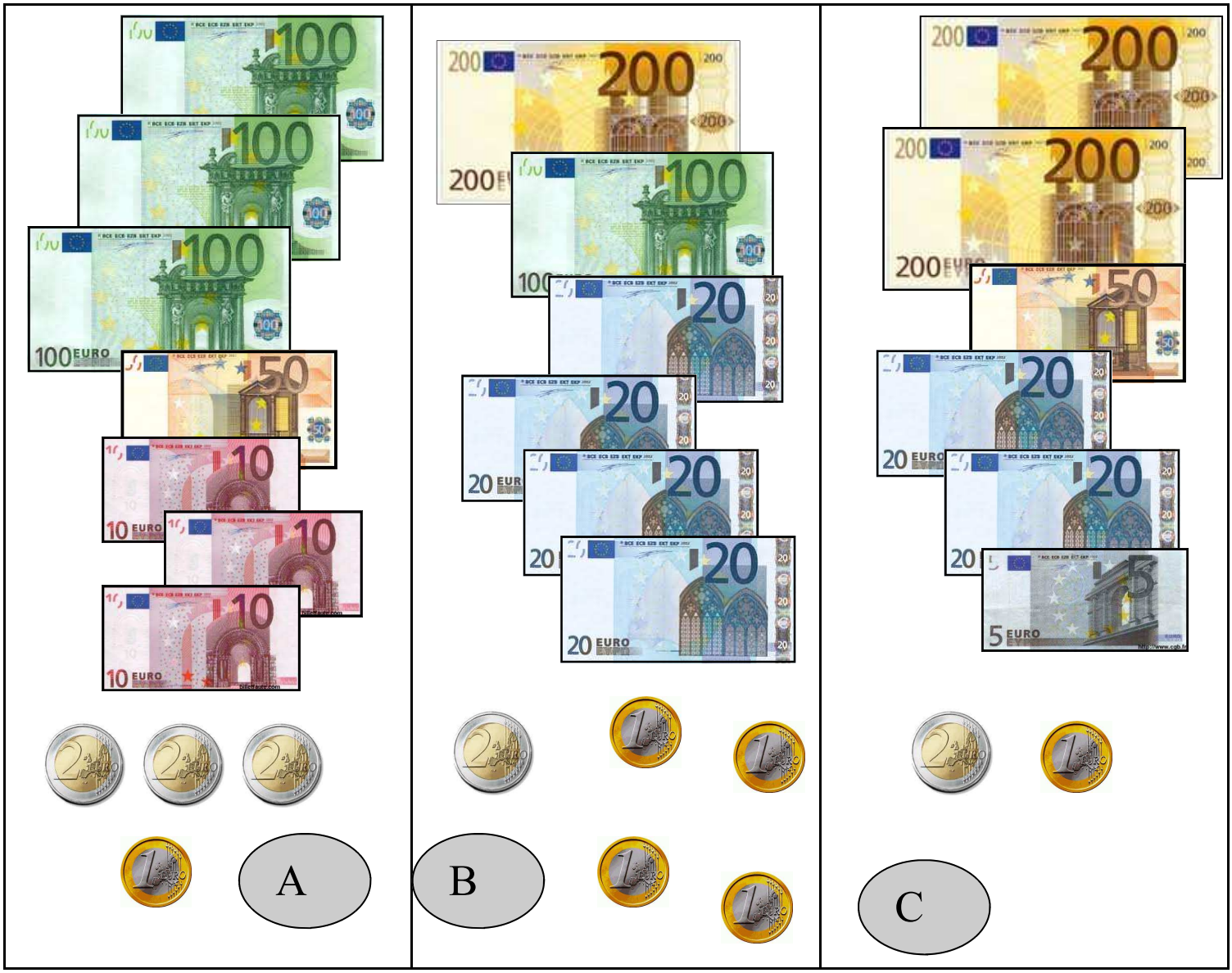

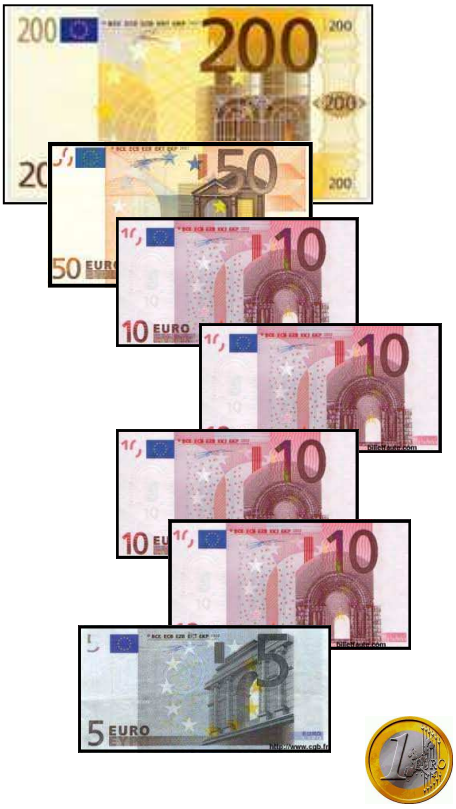

D

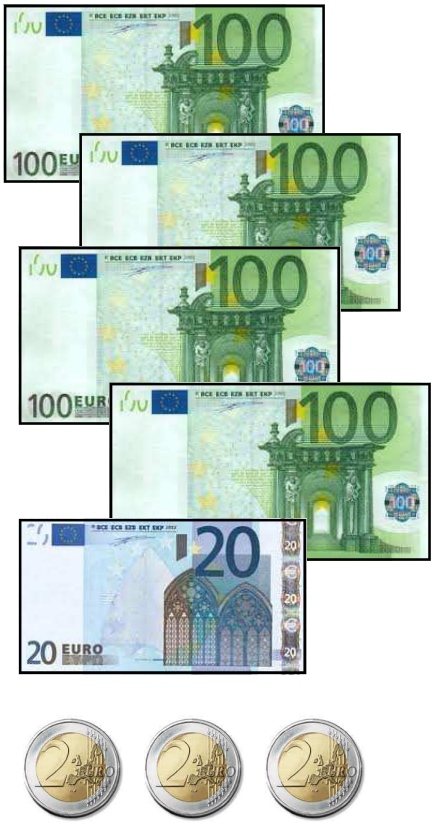

E

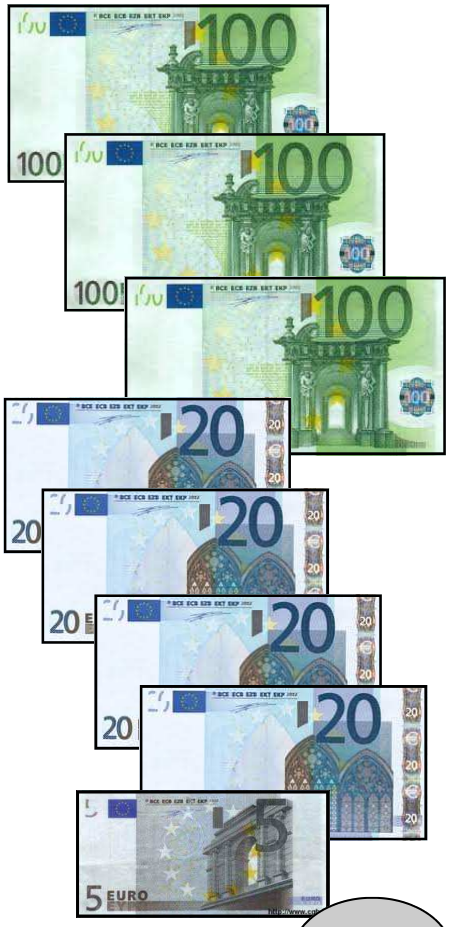

F

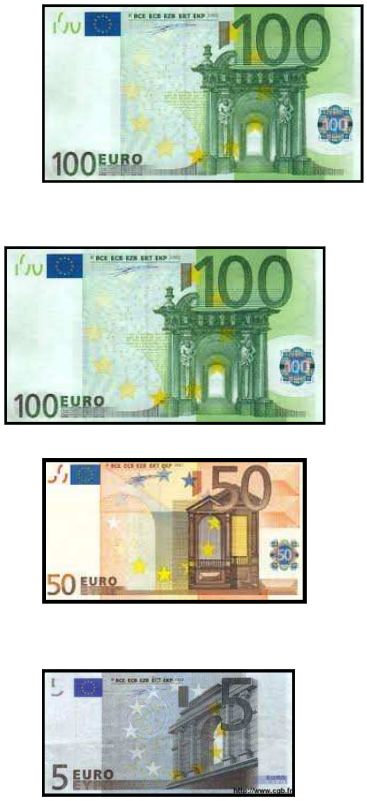

G

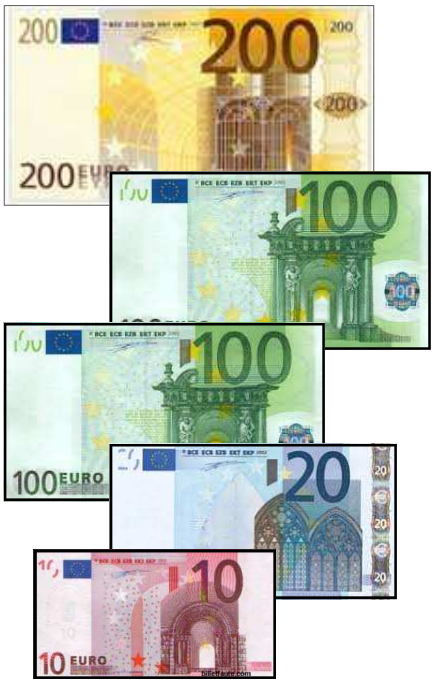

H

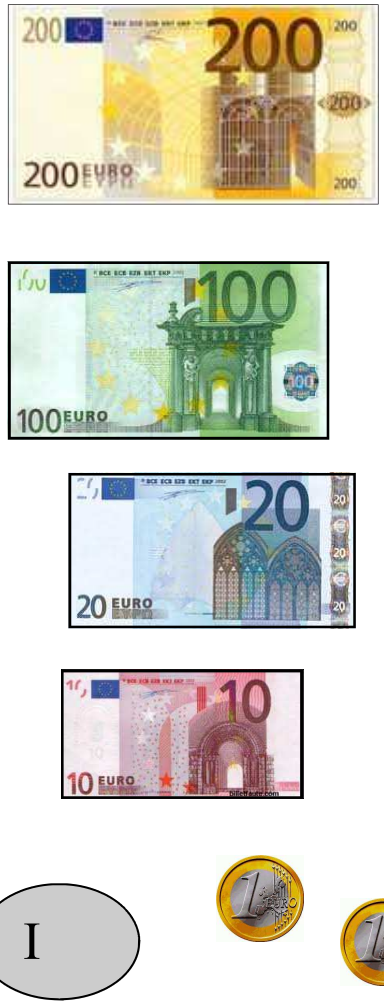

I