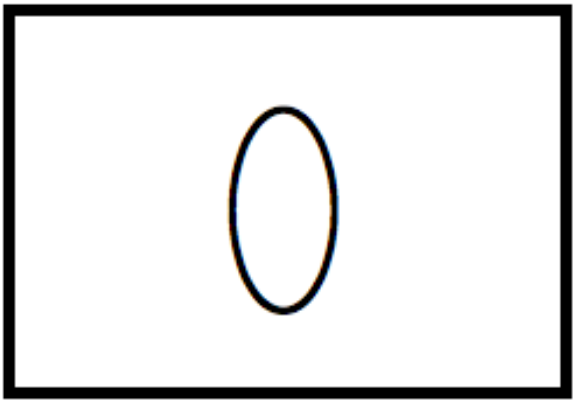

zéro

Pas de Monsieur ici!
Il y a zéro monsieur!

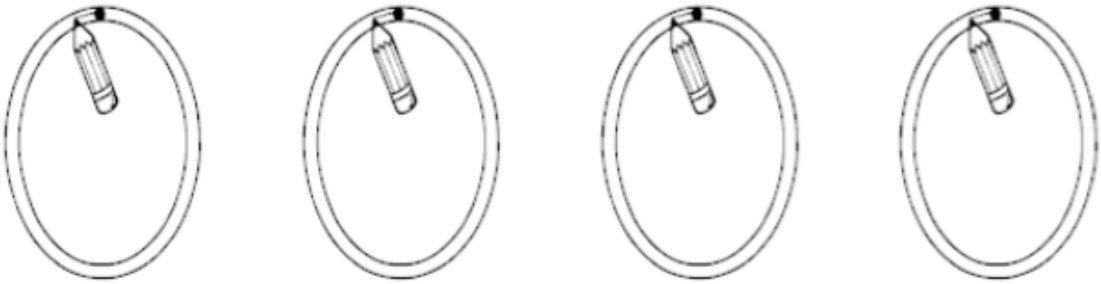

Écris le chiffre.

0 _____

0 _____

1

un

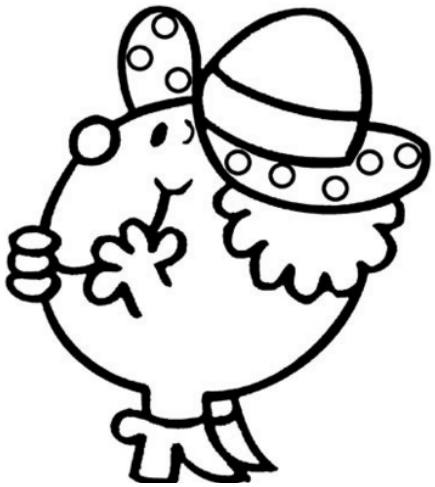

Voici un bonhomme.

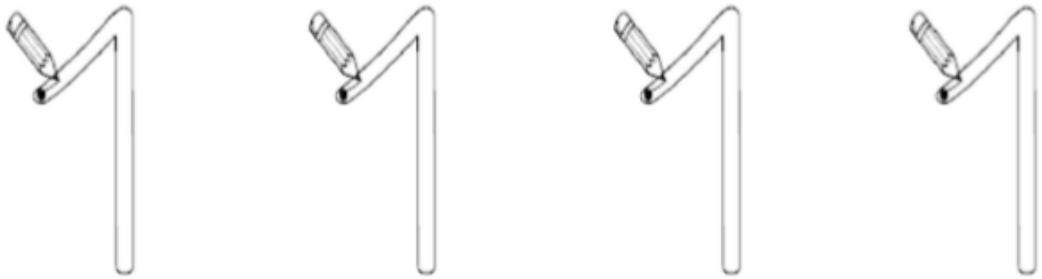

C'est Madame Beauté.
Elle porte un chapeau.

1 _____

1 _____

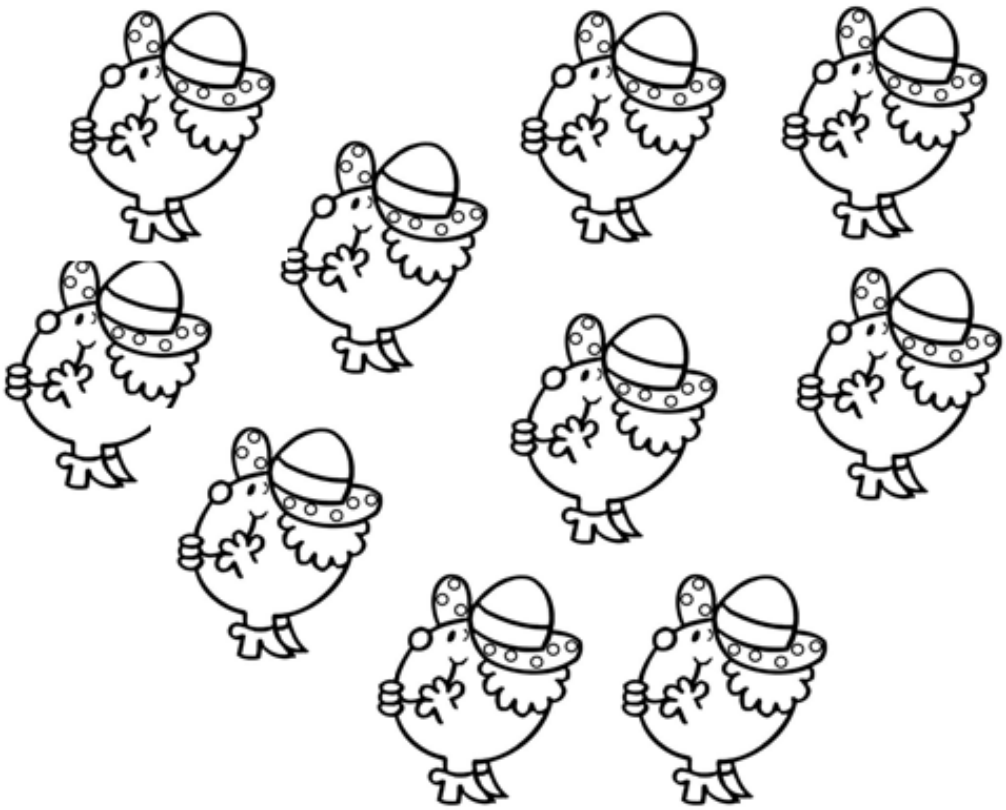

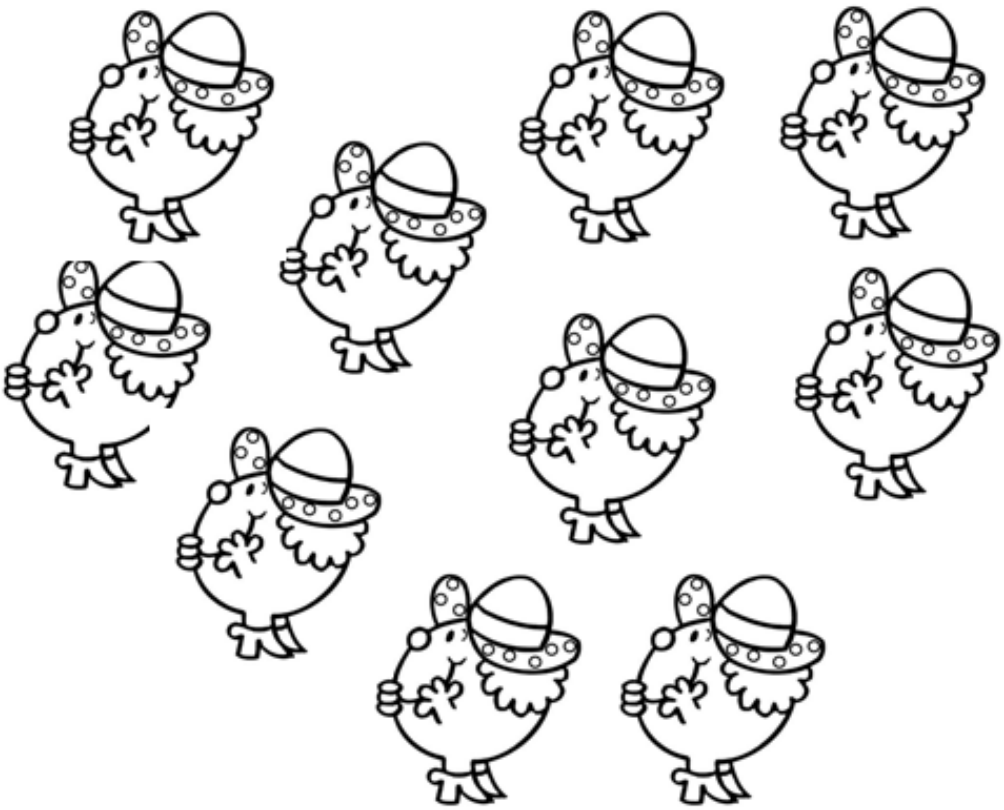

Fait des groupes de 1 bonhomme.

2

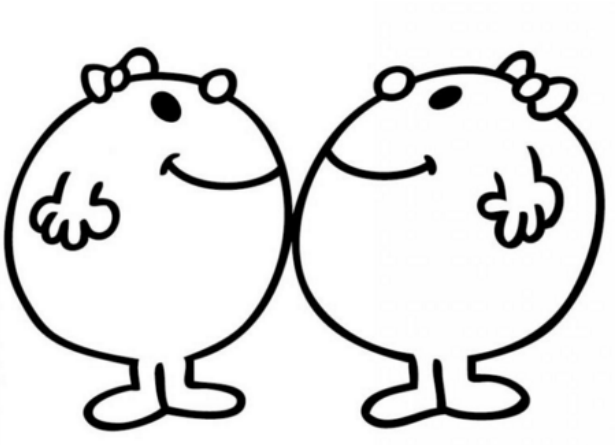

Oh! Un bonhomme!
Mais non c'est les mesdames
Doubles!

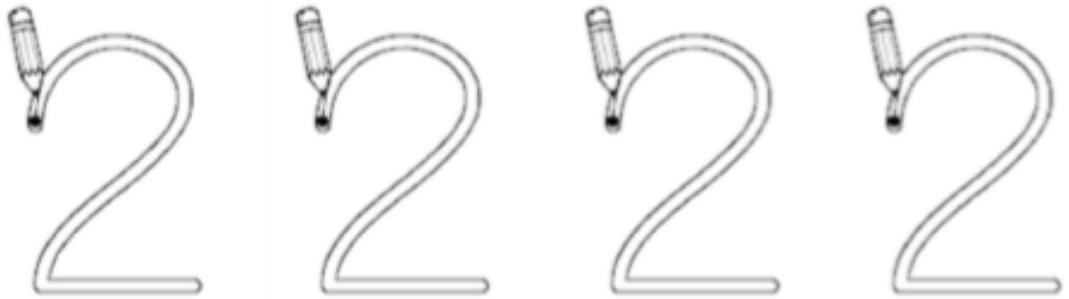

Ce sont deux bonhommes!

un

2 _____

2 _____

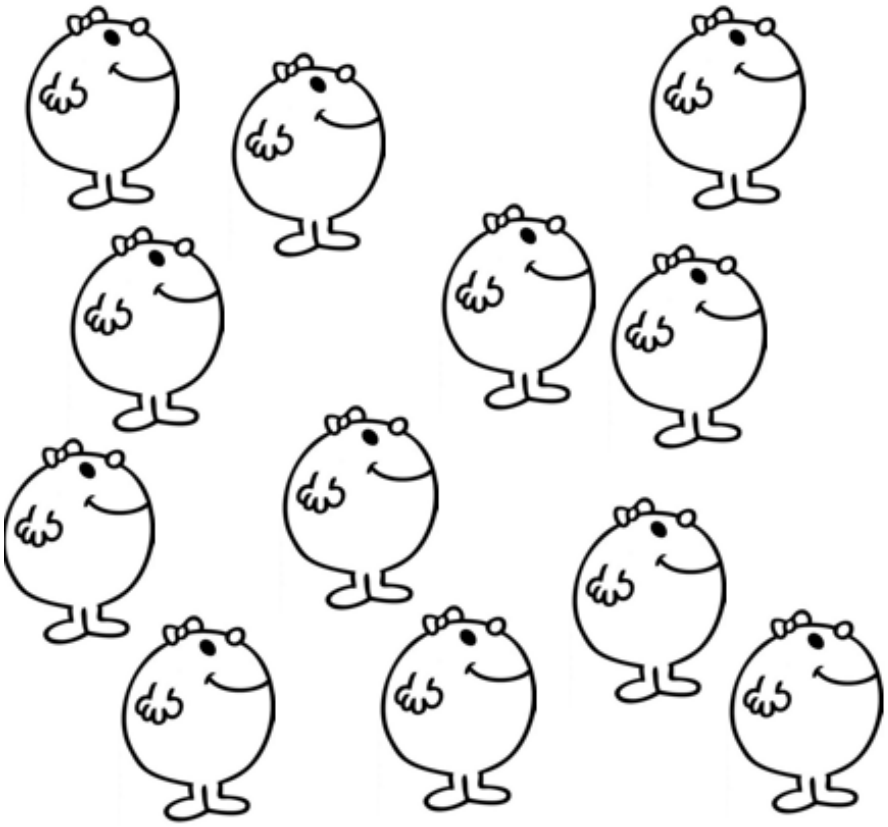

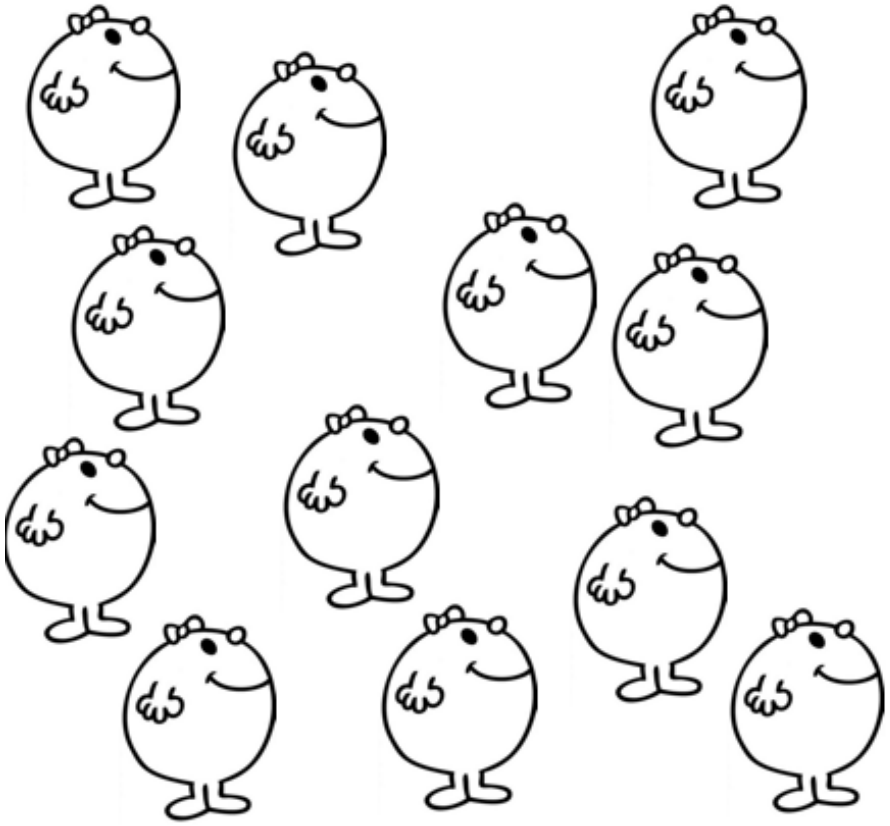

Fait des groupes de 2 bonhommes.

3

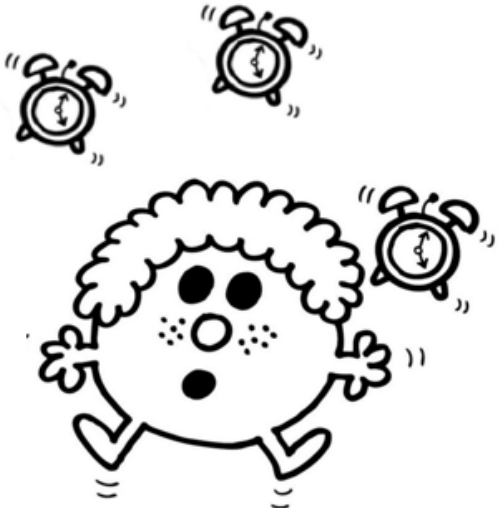

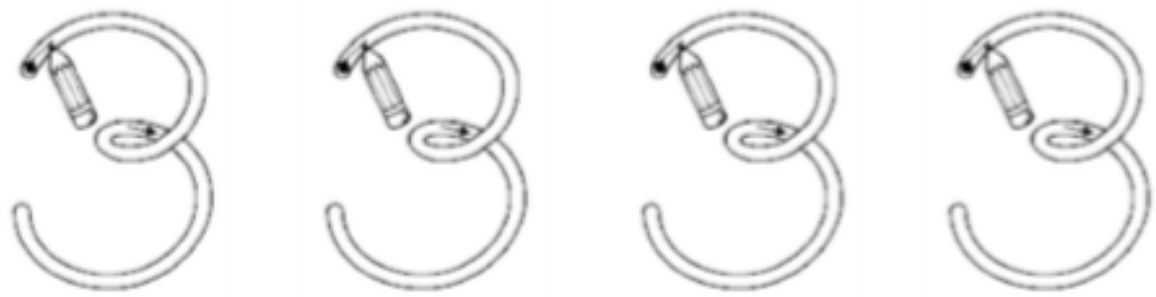

Pour ne pas être en retard, Madame En Retard a fait sonner trois réveils!!!

trois

3 _____

3 _____

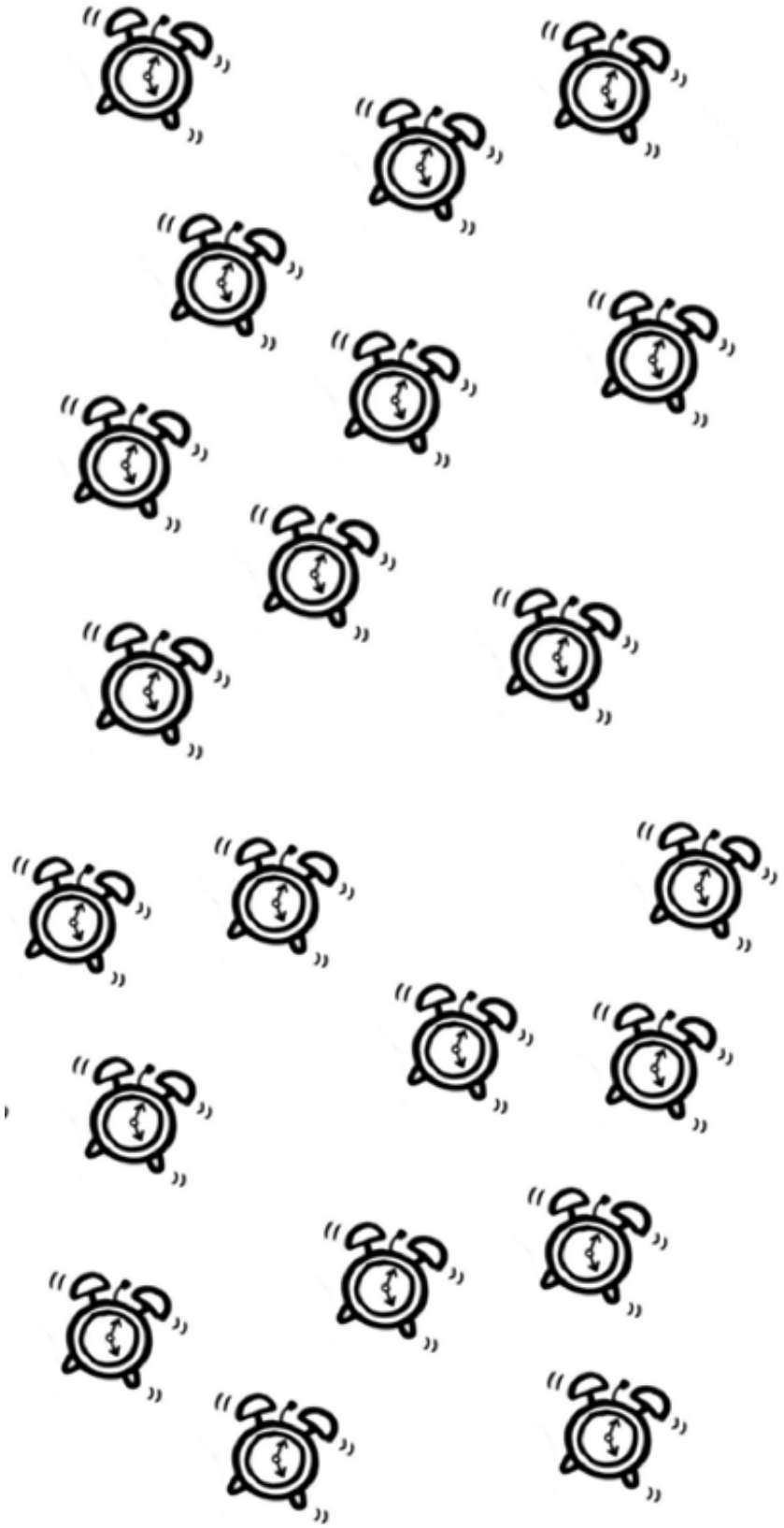

Fait des groupes de 3 réveils.

4

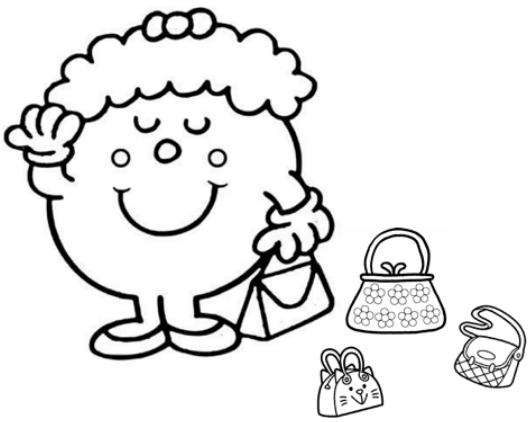

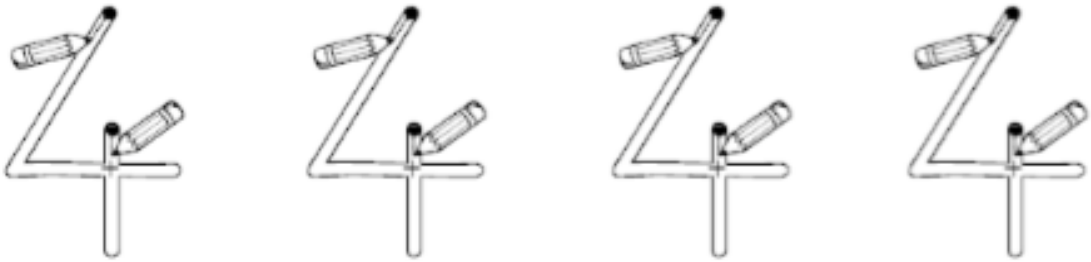

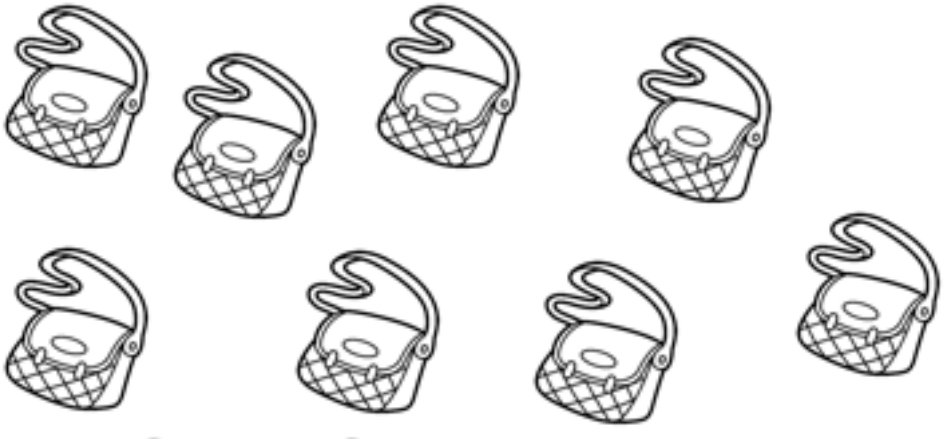

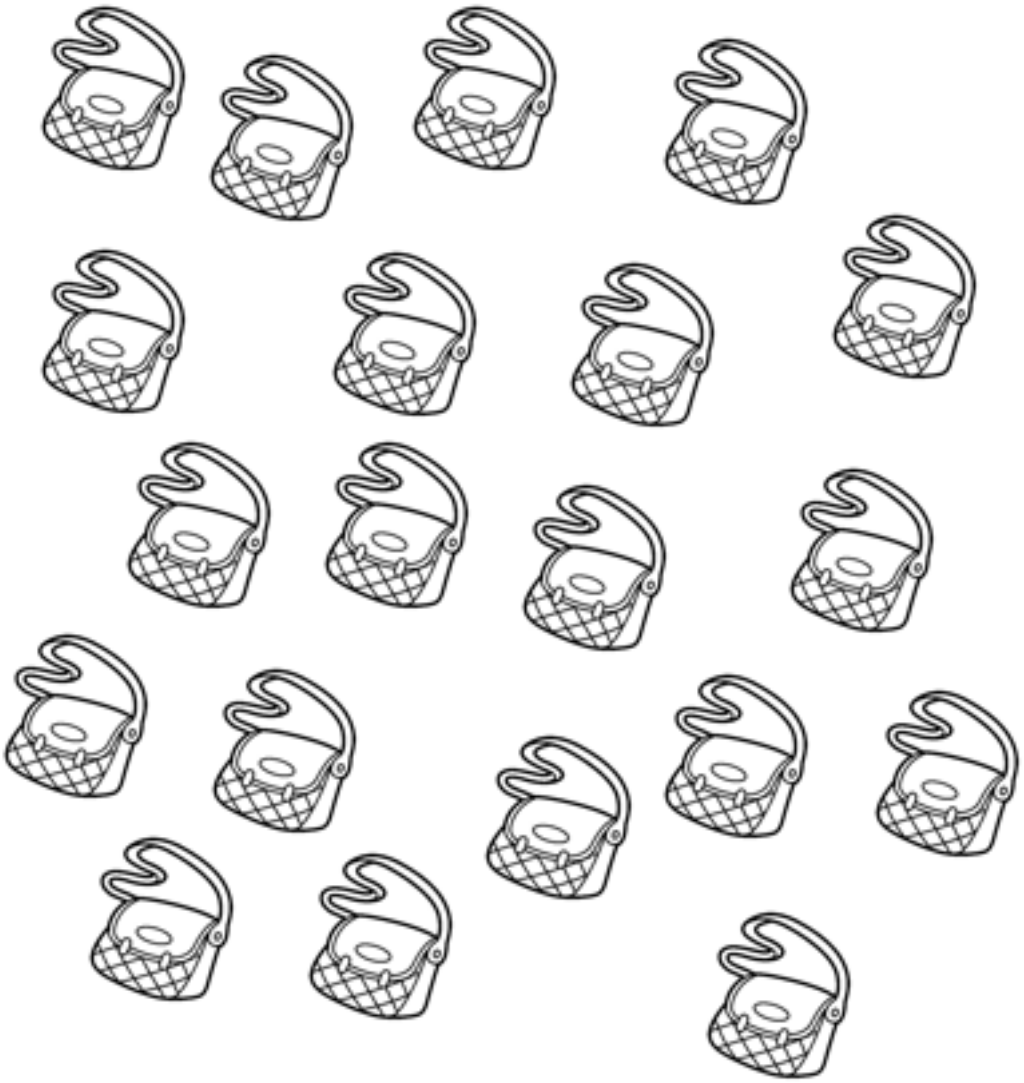

Mais quelle Coquette cette Madame Coquette! Elle a 4 sacs à main!

quatre

4 _____

4 _____

Fait des groupes de 4 sacs à main.

5

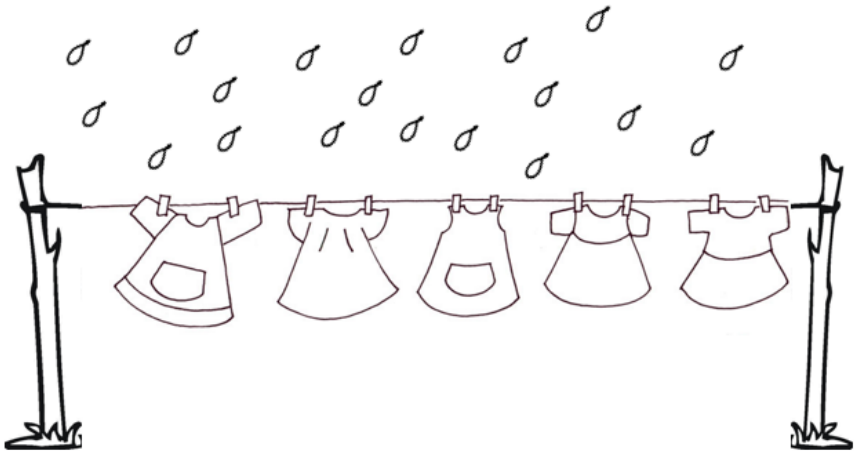

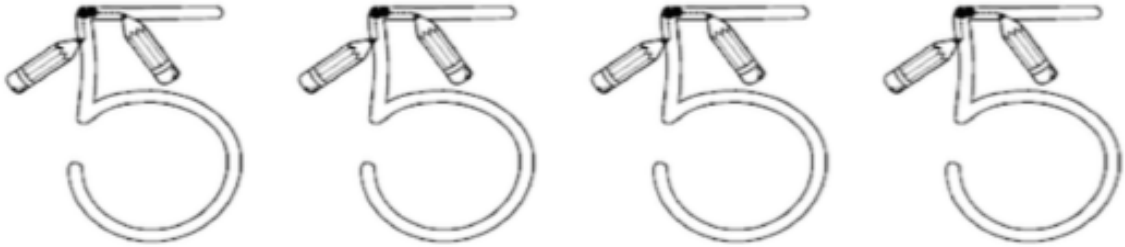

Oh non! Madame Tête-en-l'air a oublié de rentrer son linge!
Cinq belles robes seront mouillées!

cinq

5 _____

5 _____

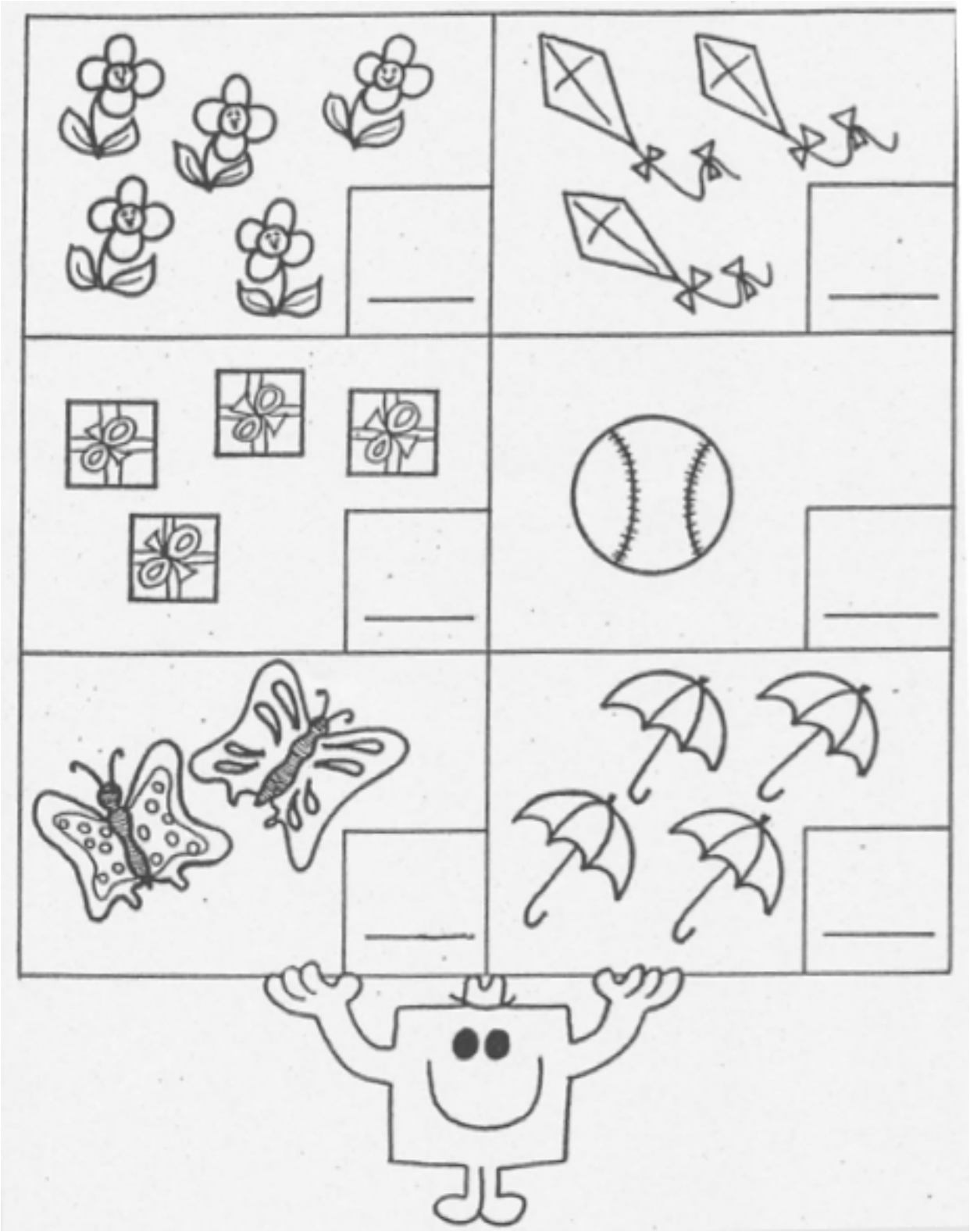

Compte attentivement le nombre d'objets que tu vois dans chaque case, puis écris le chiffre.

Madame Pourquoi se demande comment elle va écrire les chiffres de 1 à 5. Aide-la vite et écris les chiffres en suivant bien les sens des flèches.

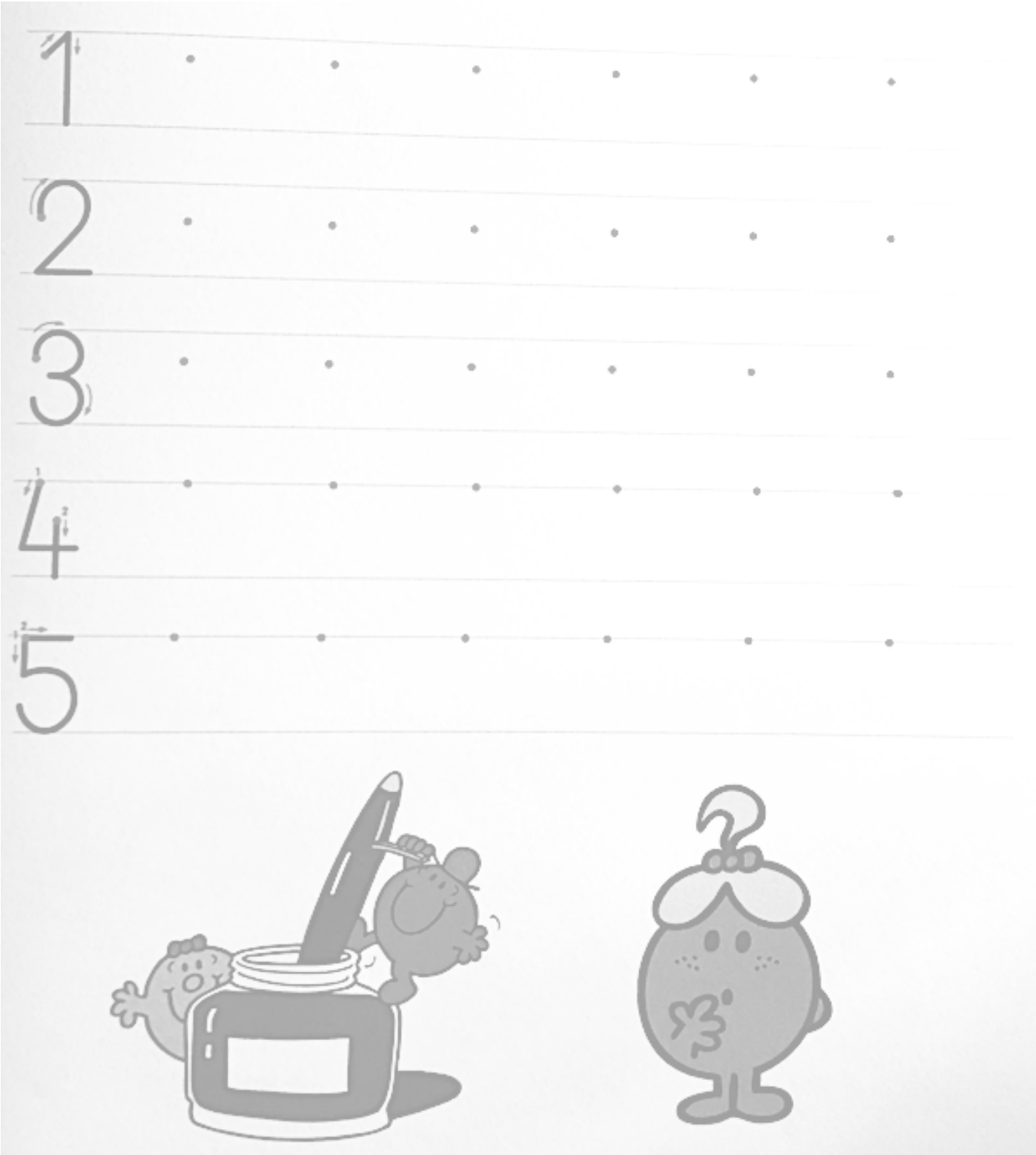

Aide Monsieur Chatouille à trouver les 5 différences entre les deux dessins.

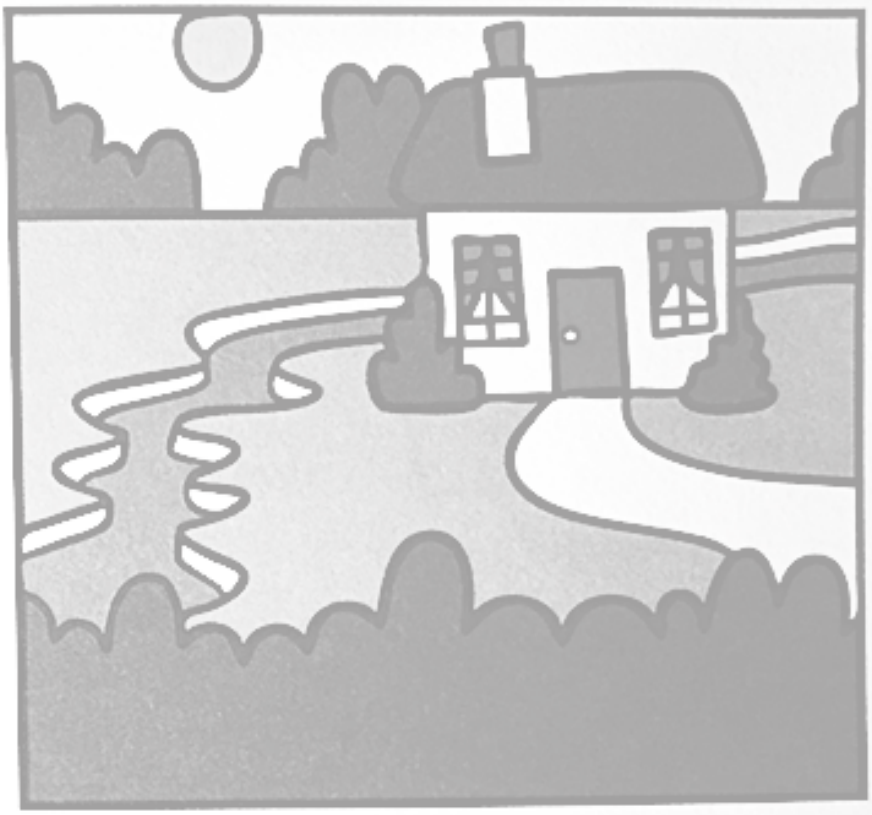

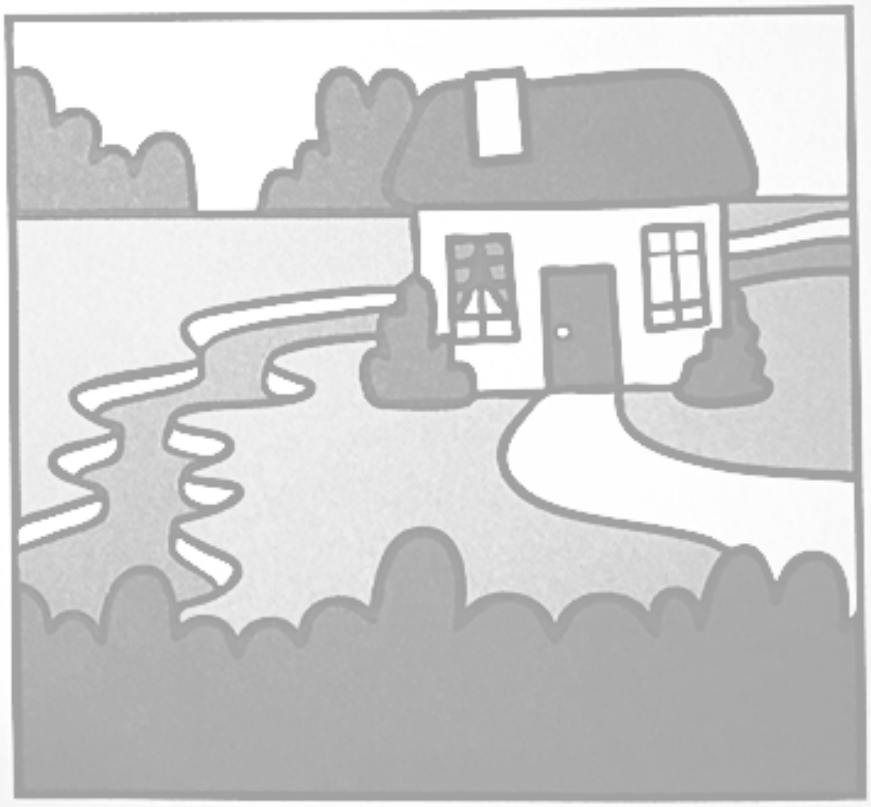

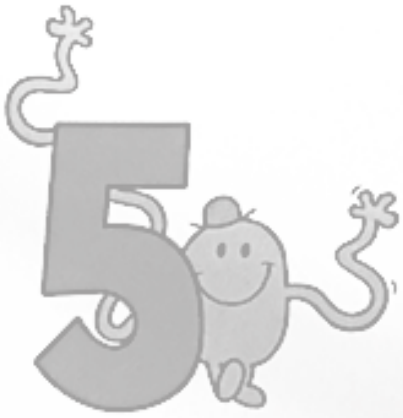

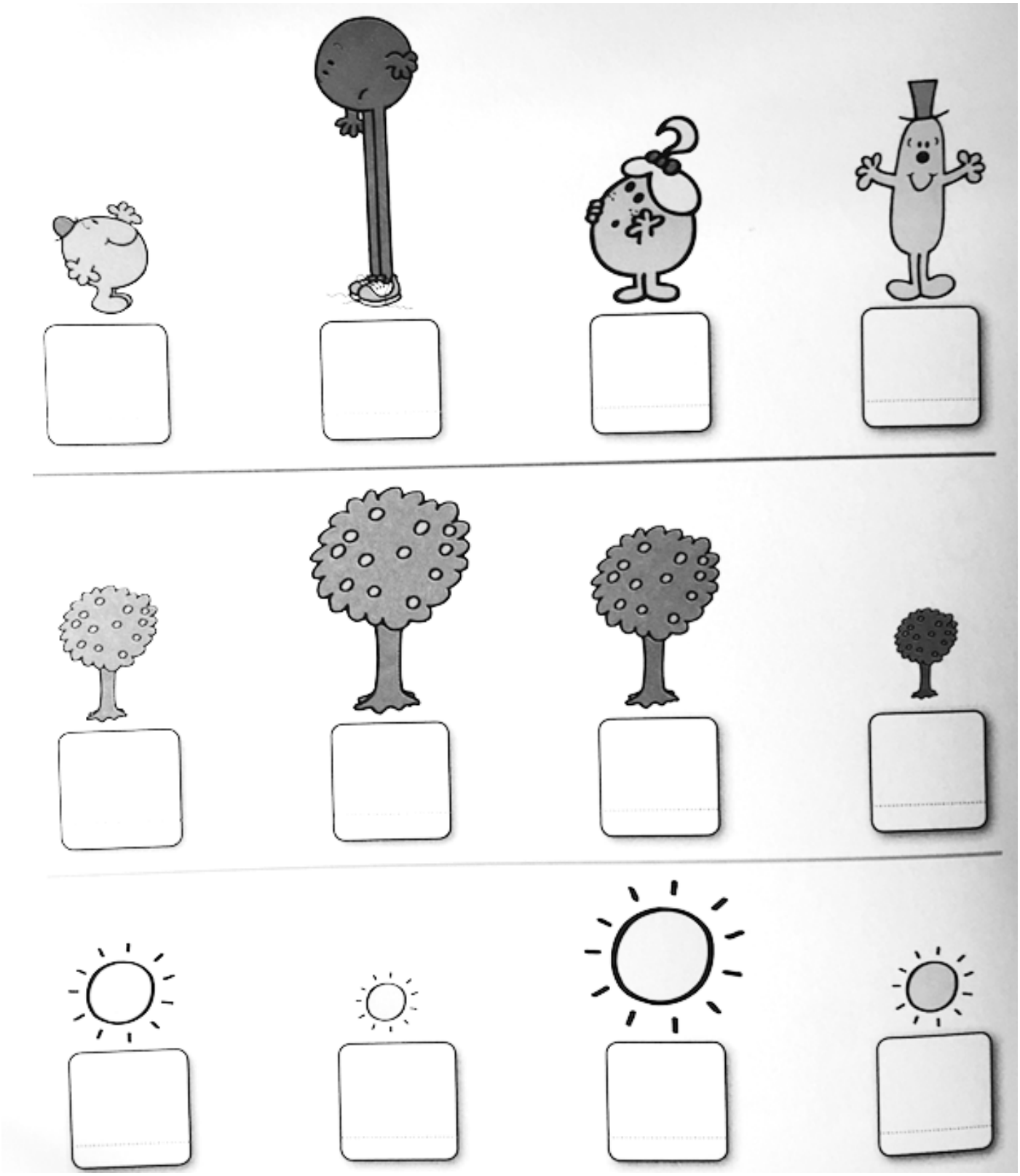

Observe les dessins de chaque ligne, puis numérote-les de 1 à 4, du plus petit au plus grand.

6

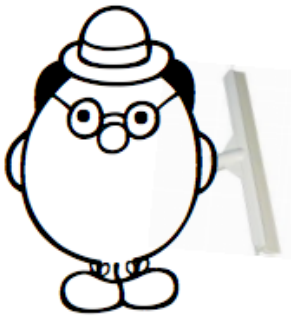

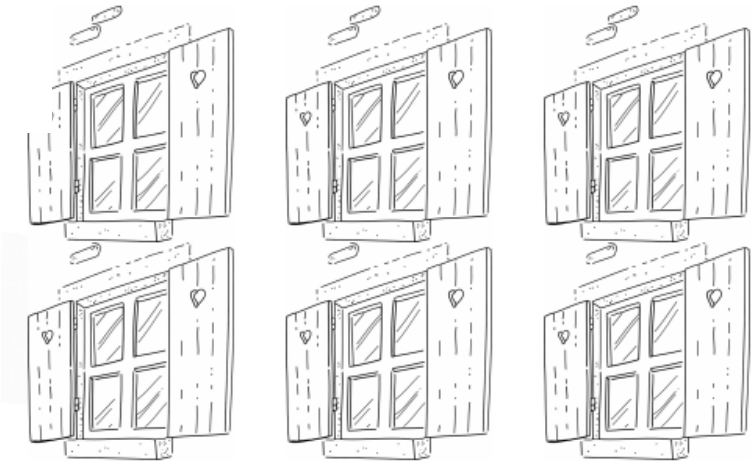

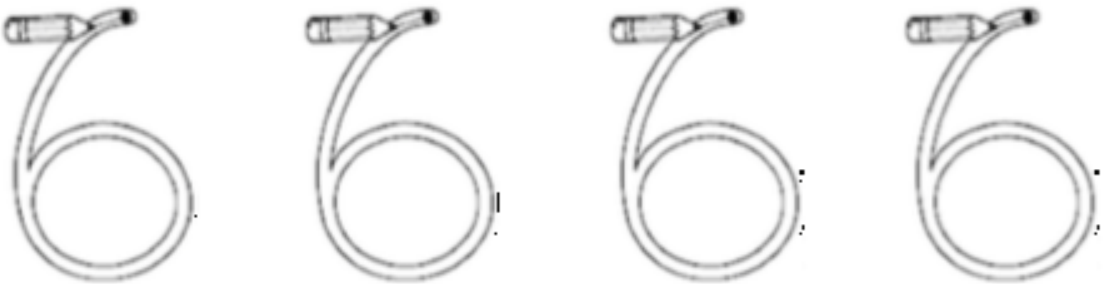

Six fenêtres à nettoyer.
Madame Propriette est
très contente !

six

6 _____

6 _____

Compte attentivement le nombre d'objets que tu vois dans chaque case, puis écris le chiffre.

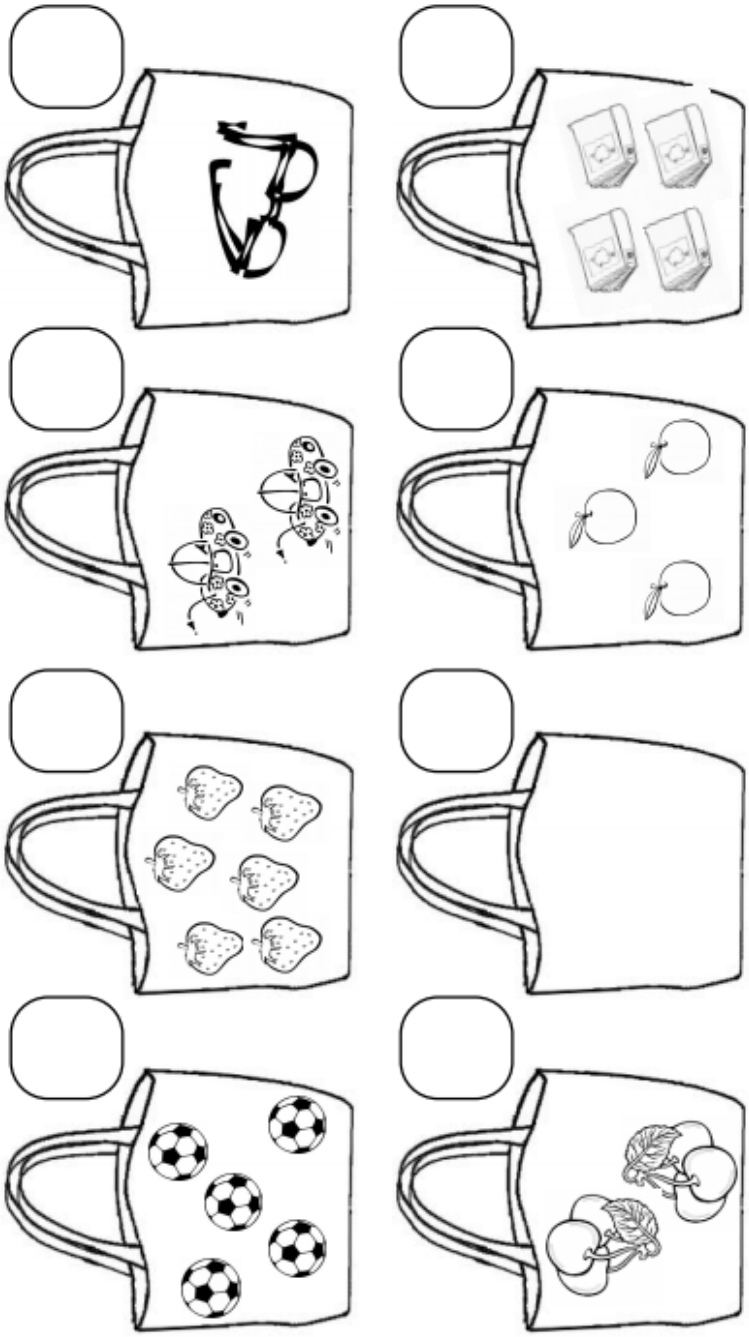

Entoure le chiffre qui convient le mieux dans chaque situations.

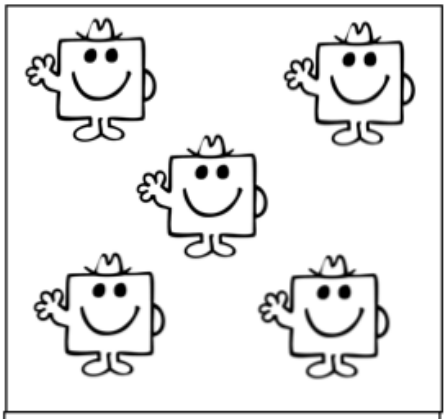

1 2 3 4 5 6

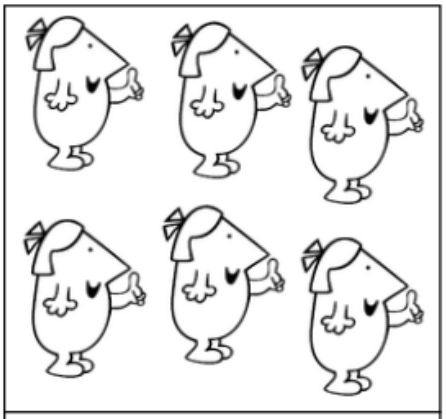

1 2 3 4 5 6

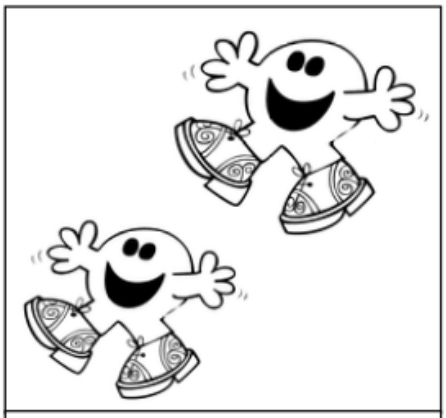

1 2 3 4 5 6

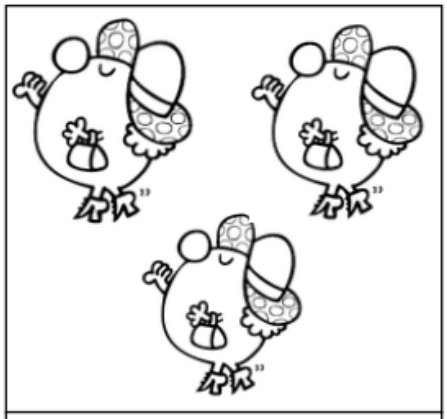

1 2 3 4 5 6

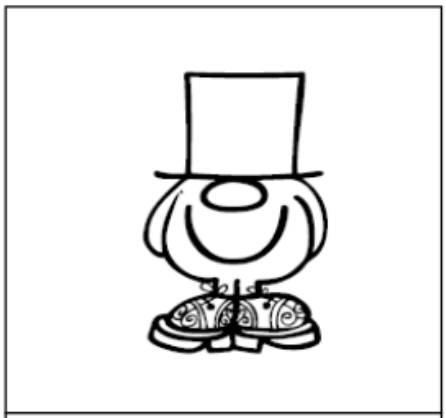

1 2 3 4 5 6

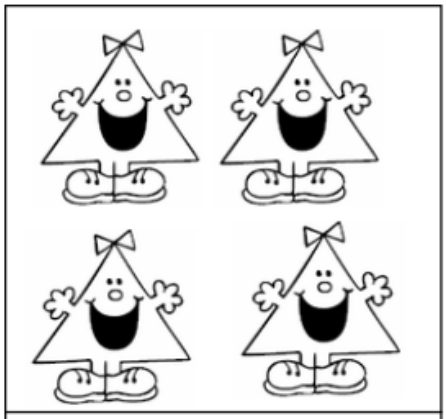

1 2 3 4 5 6

7

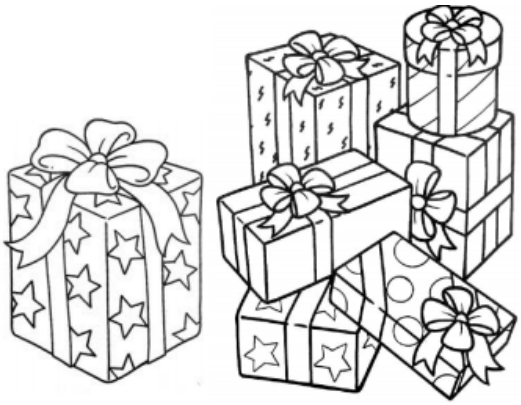

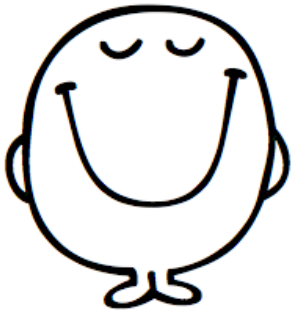

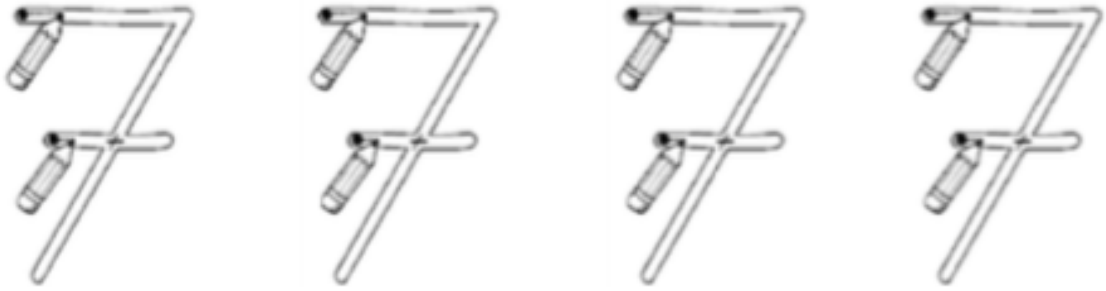

Bon anniversaire, monsieur Heureux ! Voici sept cadeaux pour vous !

sept

7 _____

7 _____

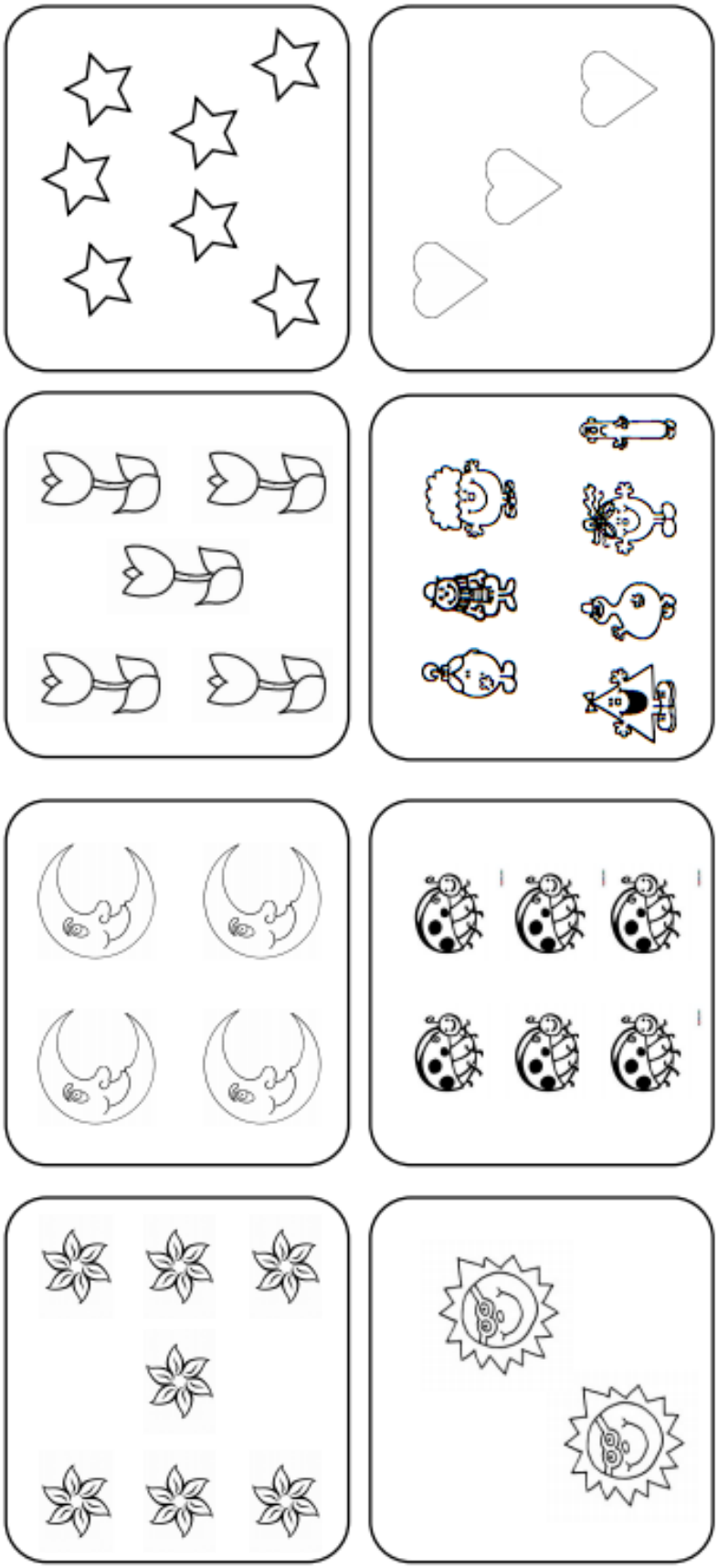

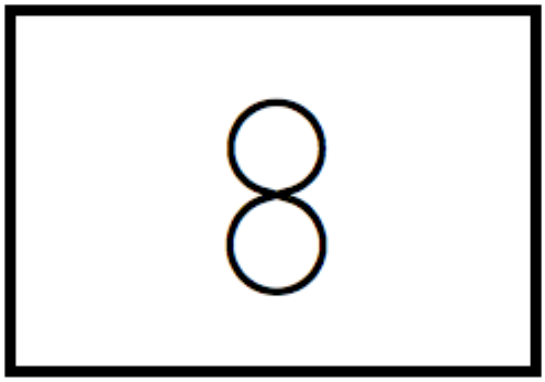

Colorie les carrés qui contiennent 7 objets.

huit

Huit quilles sont tombées et monsieur Malchance est tombé lui aussi !

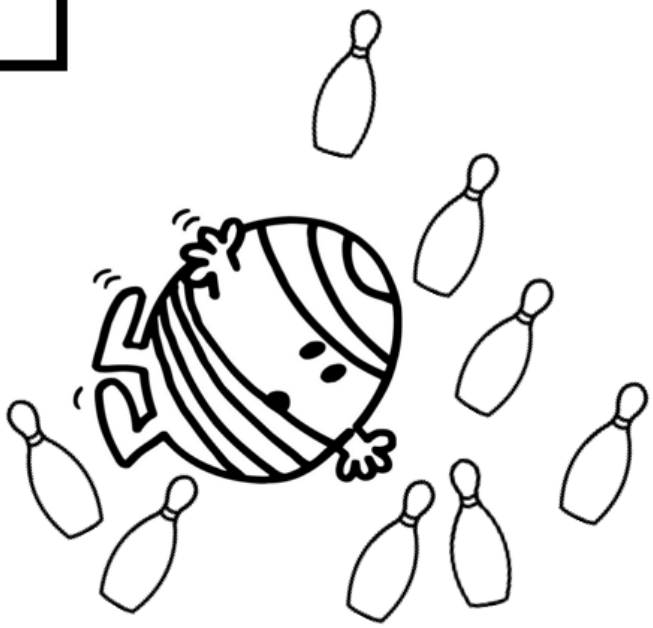

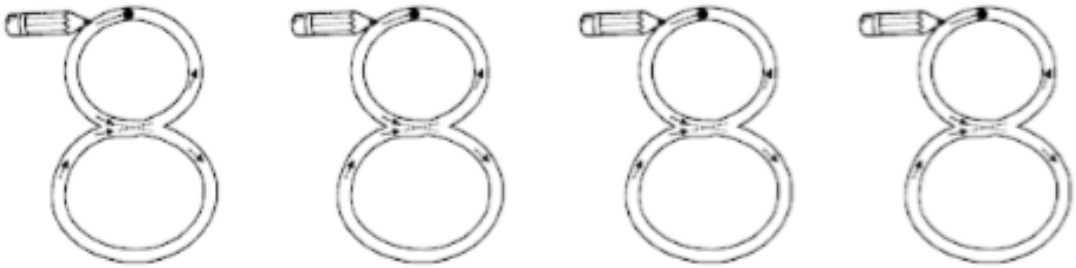

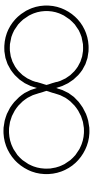

_____

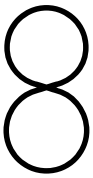

_____

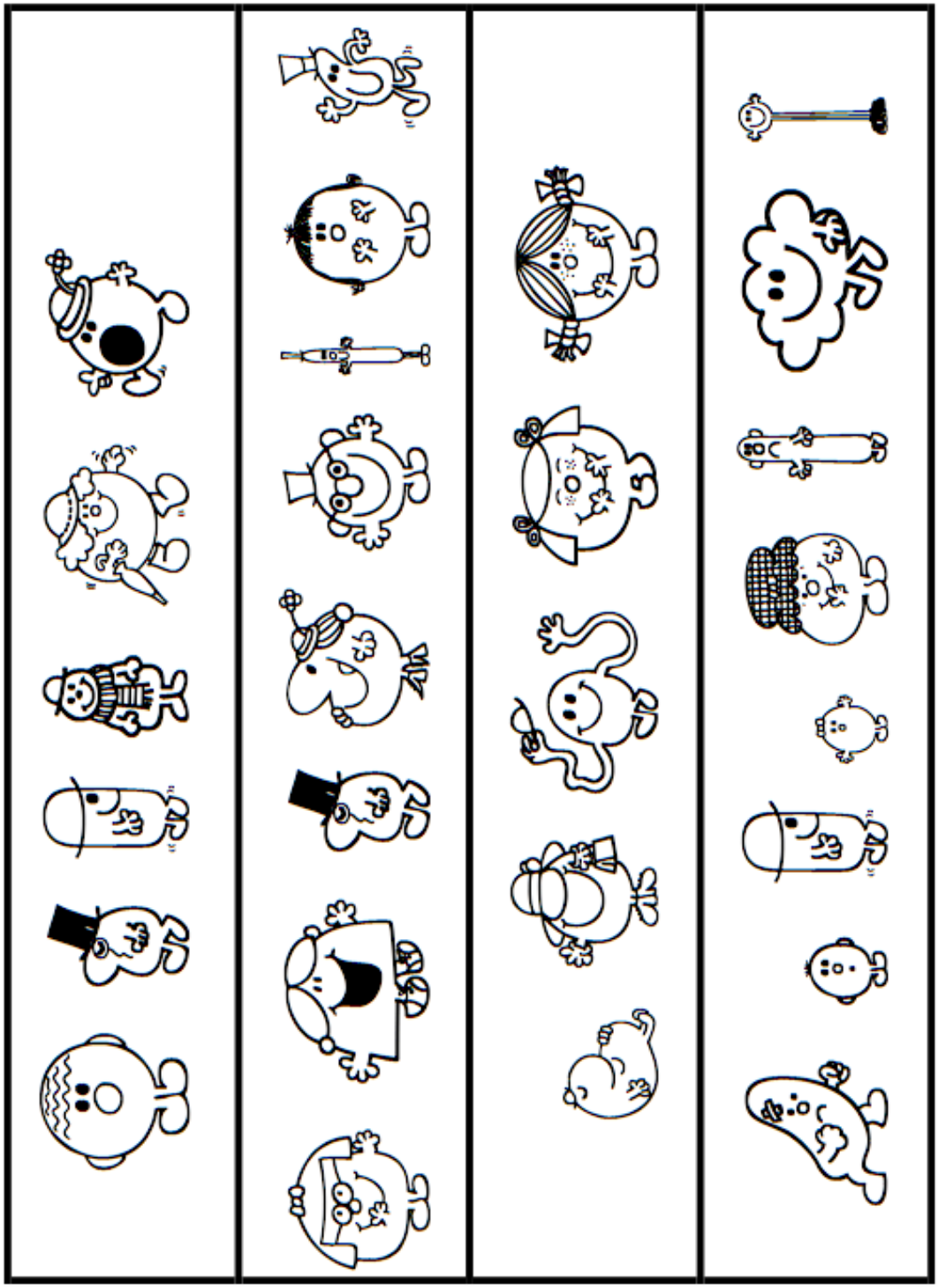

Colorie la bande ou ils se trouvent 8 Monsieur Madame.

9

neuf

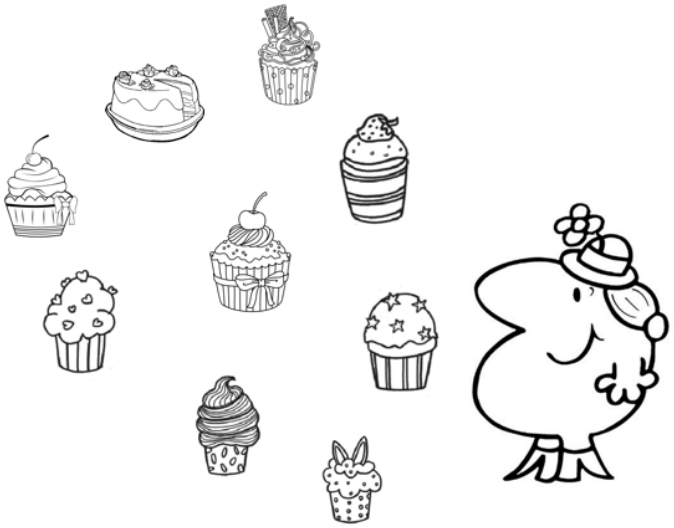

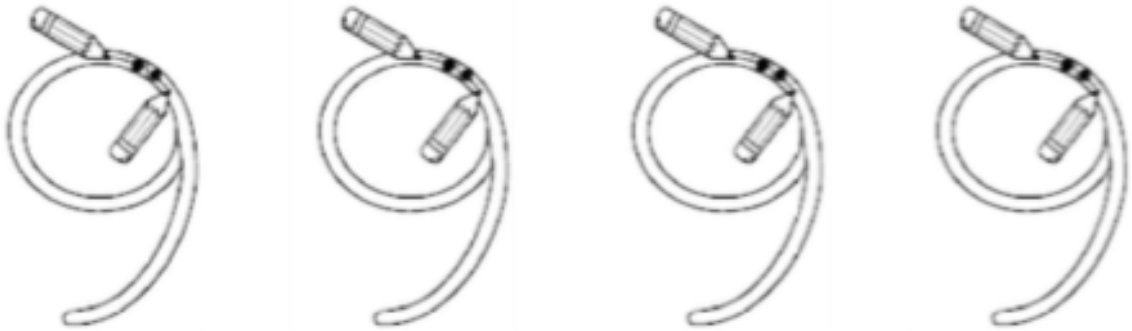

Neuf gâteaux à manger.
–Youpi, dit madame Dodue,
la gourmande !

9 _____

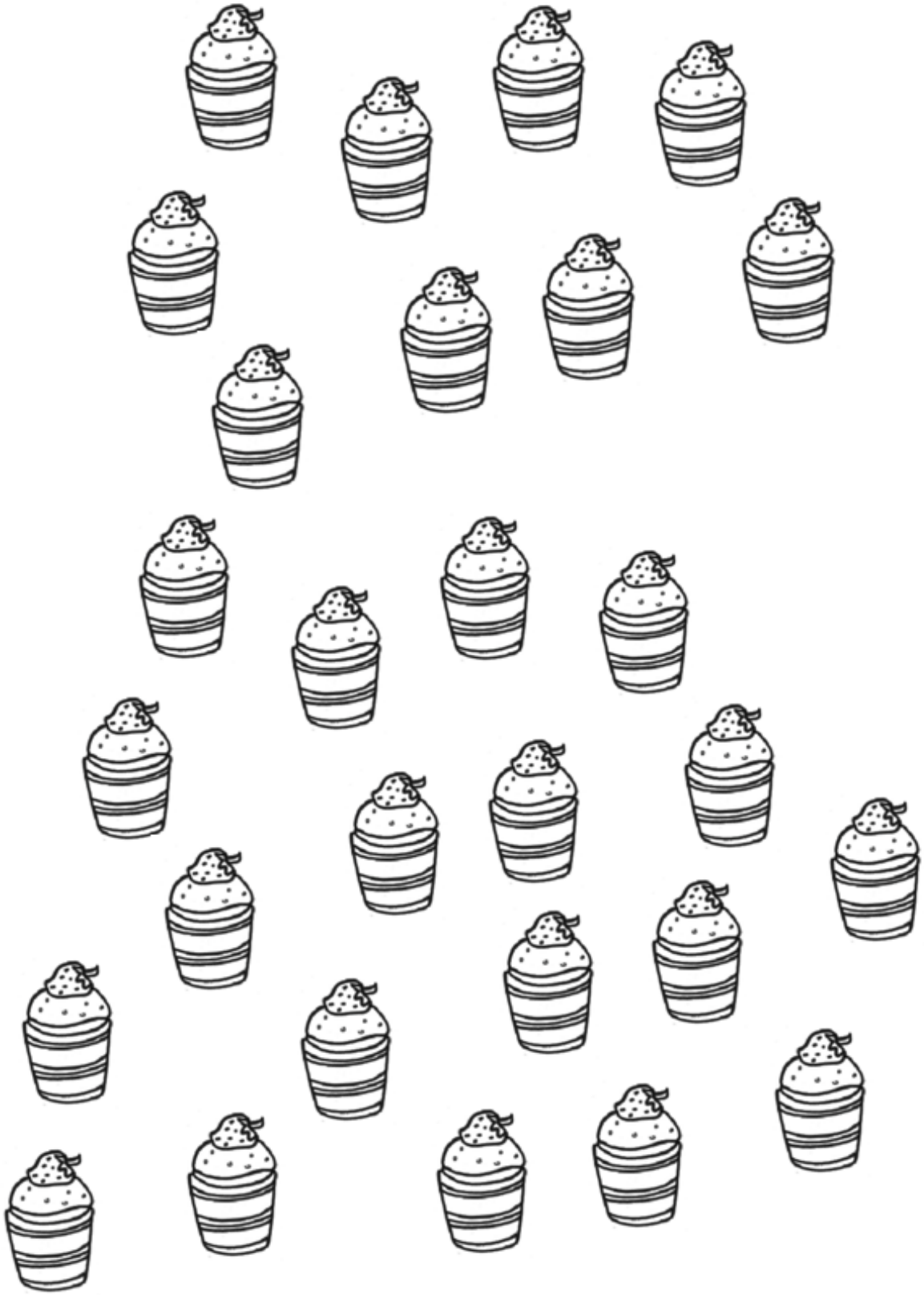

9 _____

Fait des groupes de 9 gâteaux.

.

10

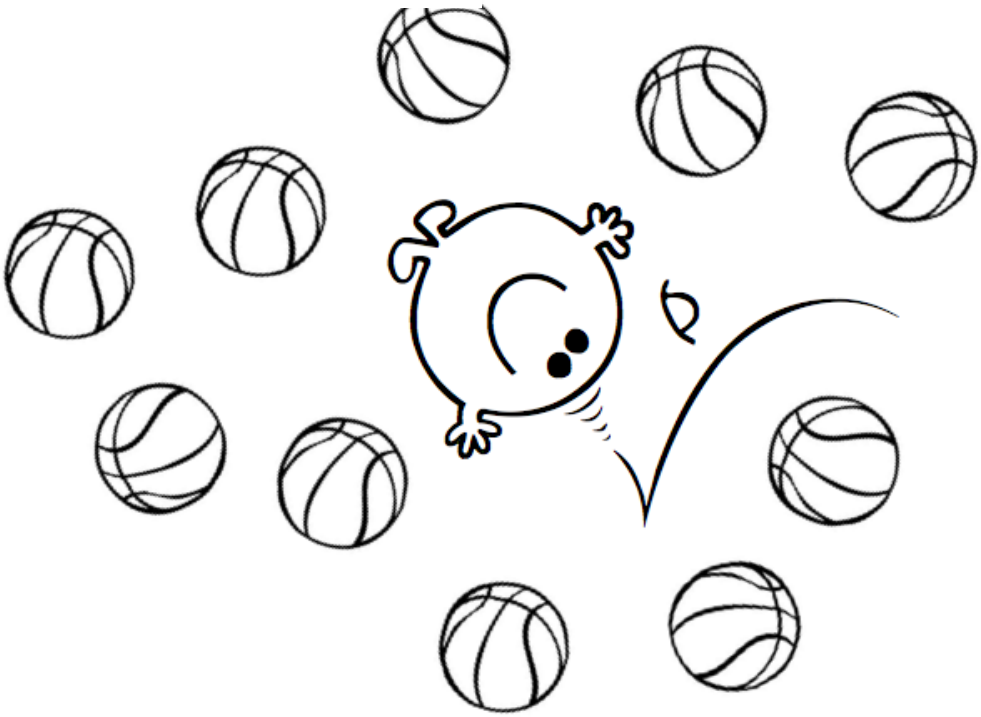

Bing ! Bing ! Bing !
Monsieur Bing rebondit
avec les dix balles .

dix

10 _____

10 _____

Écris les chiffres qui manquent dans chaque séquence.

1				5					10
				5			8		
		8					3		

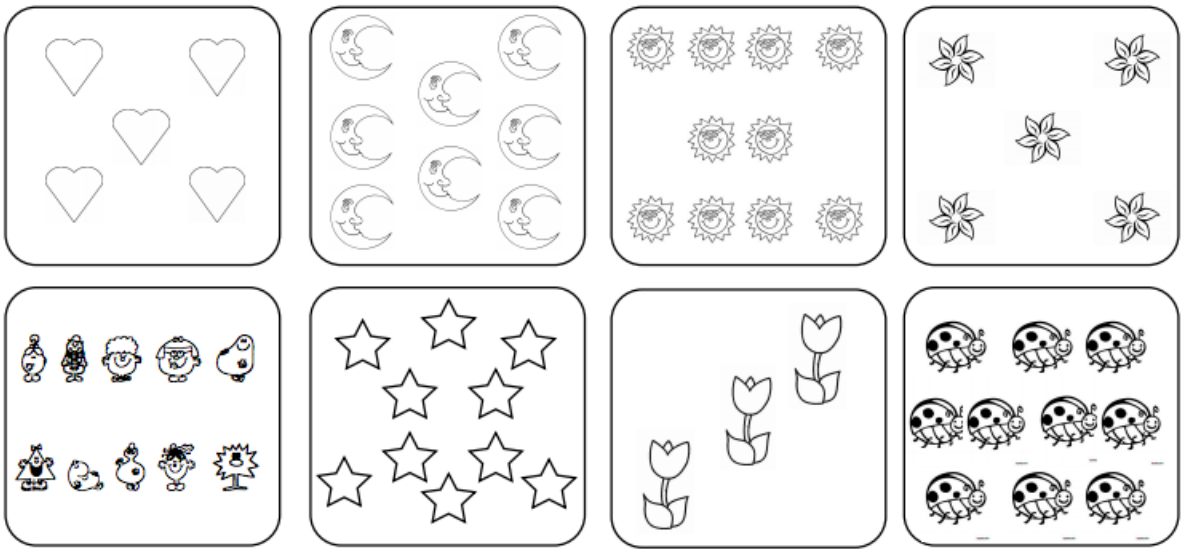

Colorie les carrés qui contiennent 10 objets.

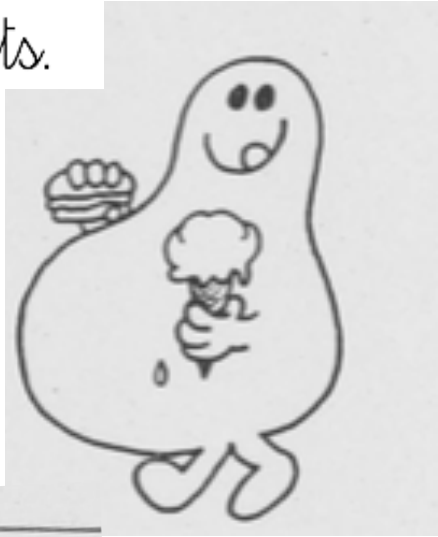

Monsieur Glouton va se régaler!
Combien mangera-t-il de poires?
Entoure le bon chiffre et fais de
même pour les autres aliments.

	6	5	7
	7	8	6
	2	5	4
	1	0	2
	8	9	10

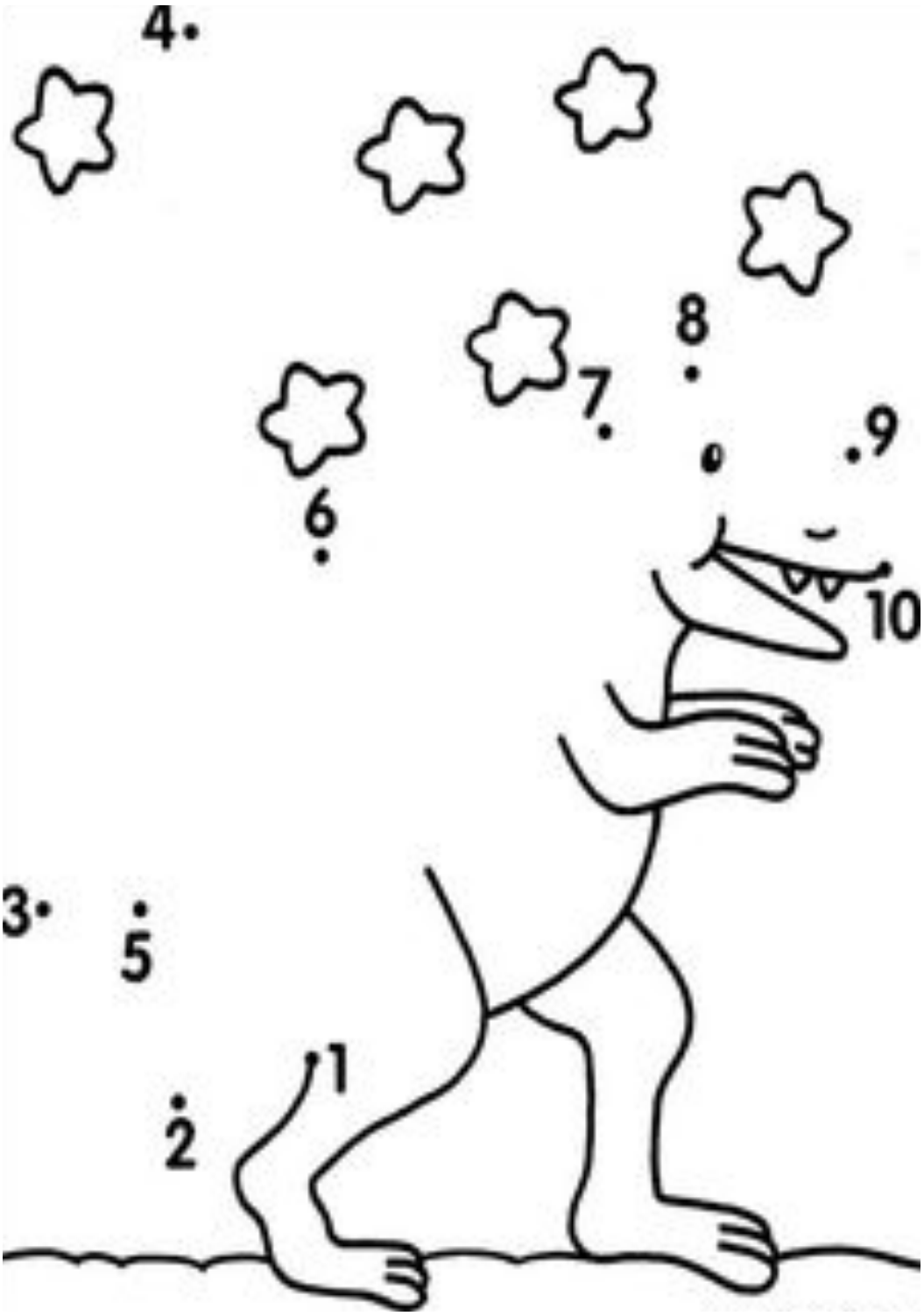

Relie tous les points de 0 à 10 dans le bon ordre. Que vois tu ?

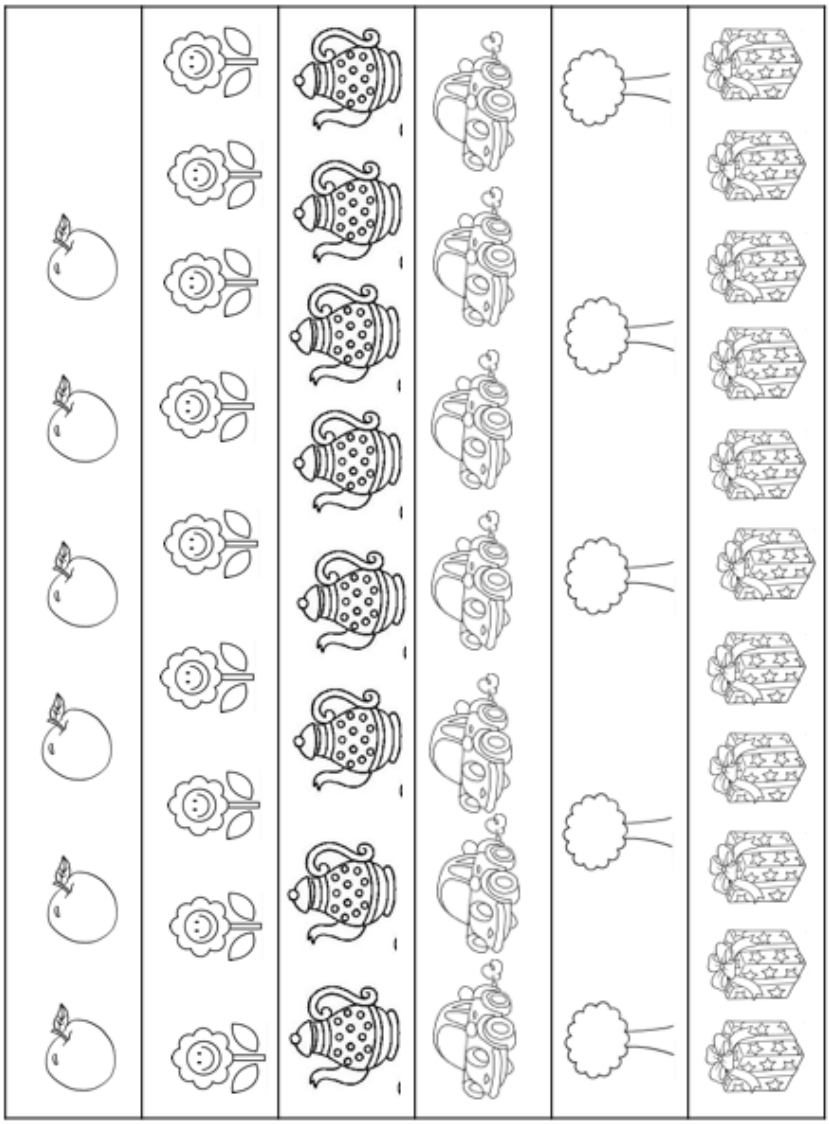

Combien il y a t-il d'objets dans chaque série? Quand tu auras trouvé trace une ligne jusqu'au chiffre correspondant.

10	9	7	8	5	6

11

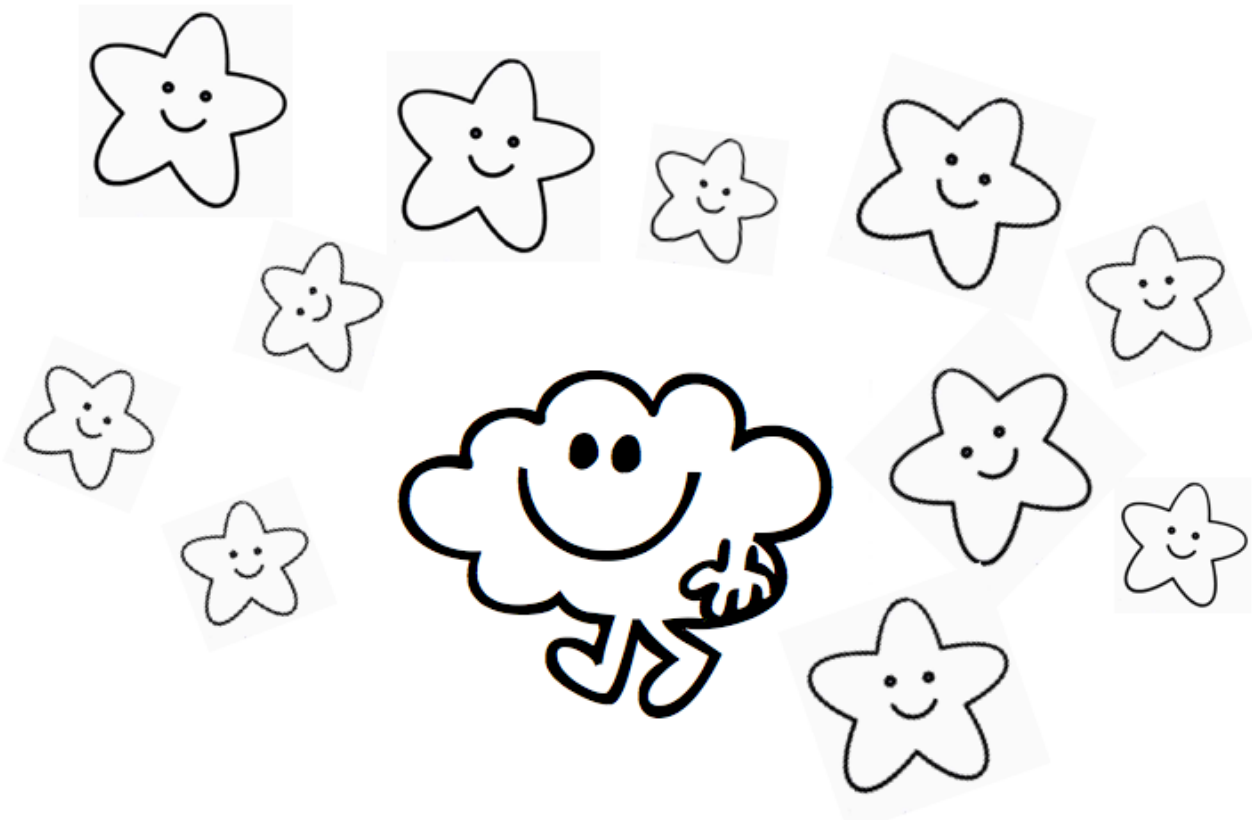

Que c'est beau! Monsieur Rêve se trouve au milieu de onze étoiles.

onze

11 _____

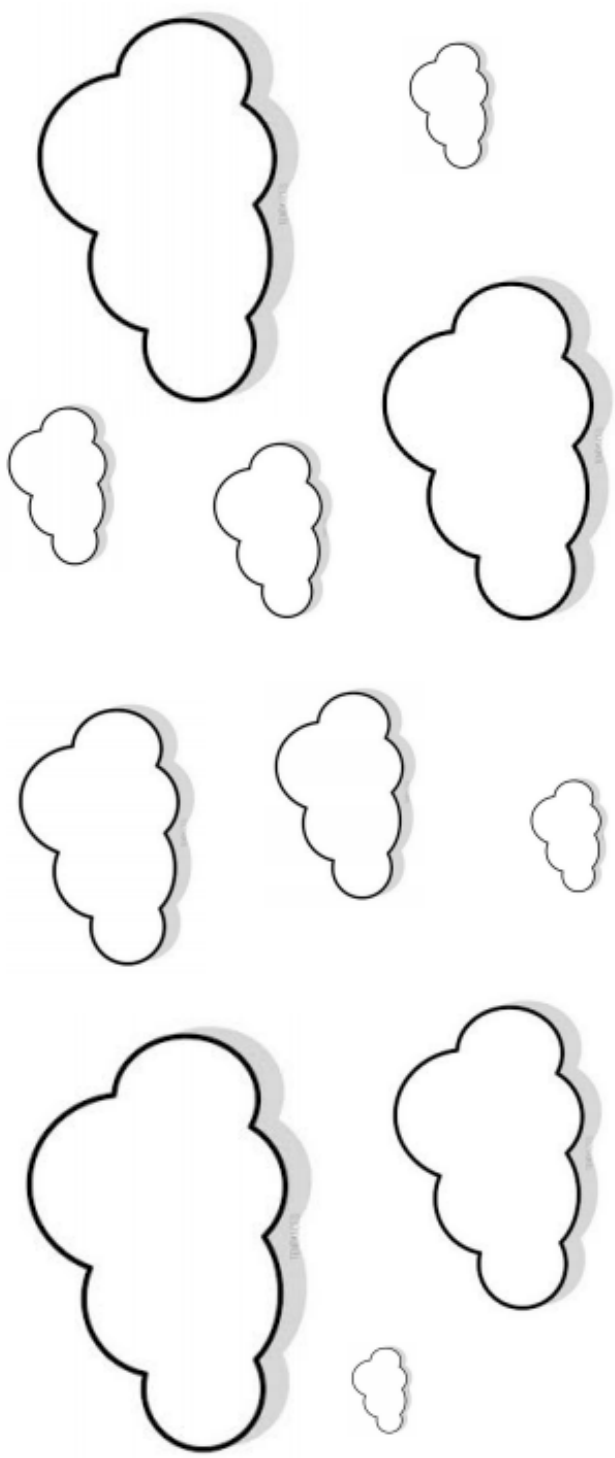

Numérote les nuages du plus petit au plus grand de 1 à 11.

12

douze

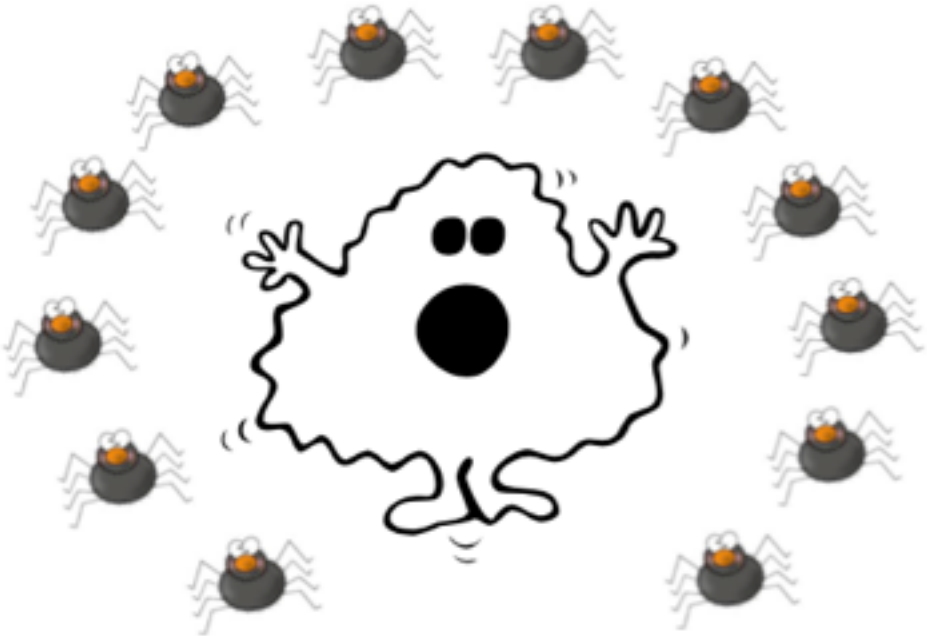

Monsieur Peureux tremble. Il est entouré de douze araignées.

12 _____

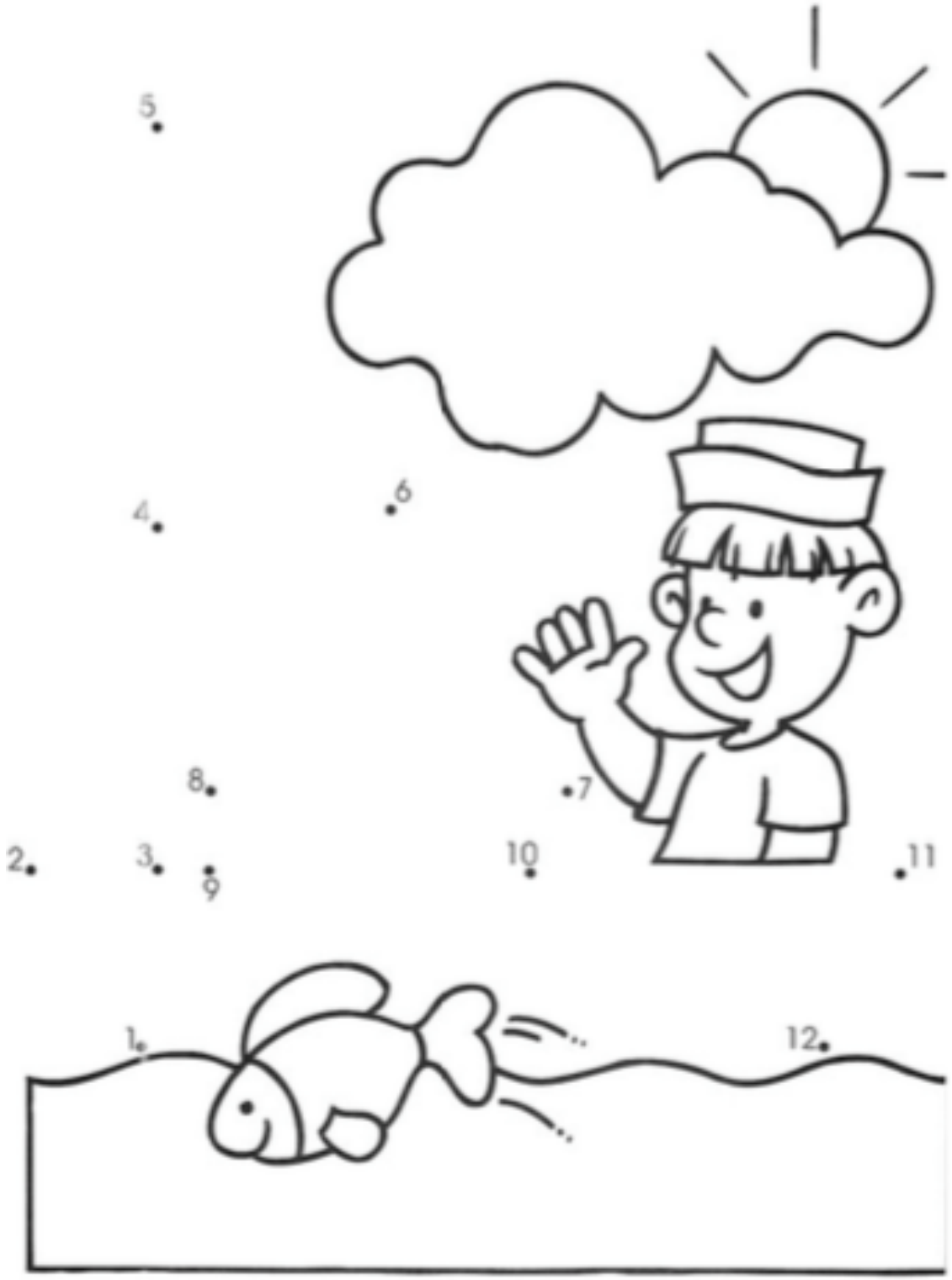

Relie tous les points de 0 à 12 dans le bon ordre. Que vois tu ?

13

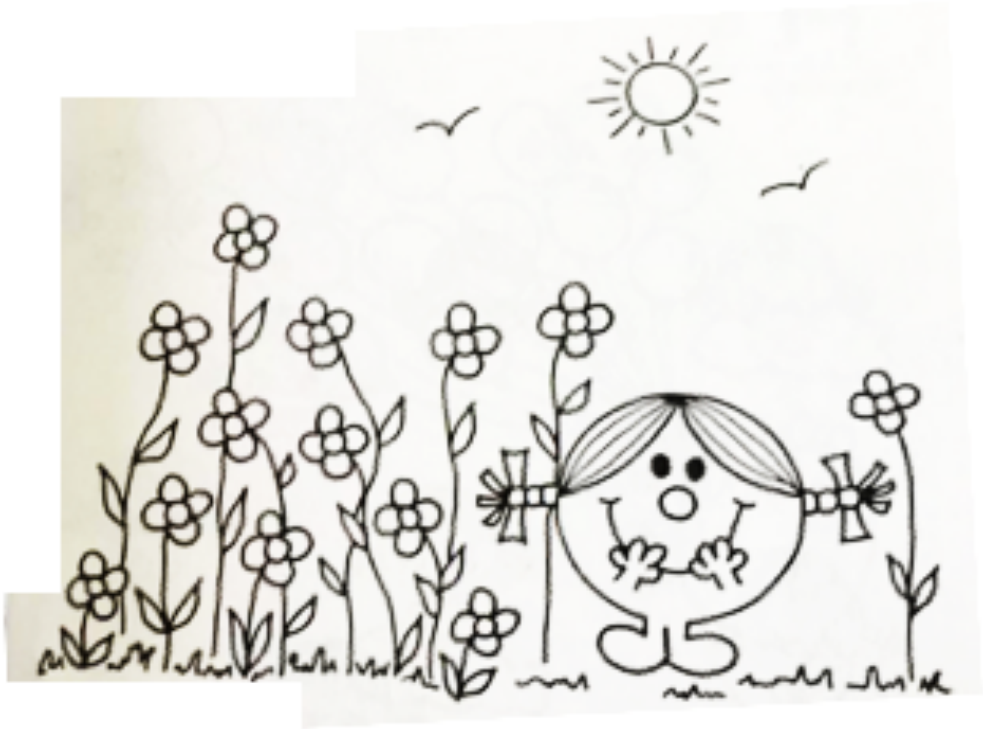

Treize fleurs font le bonheur
de Madame Bonheur!

treize

13 _____

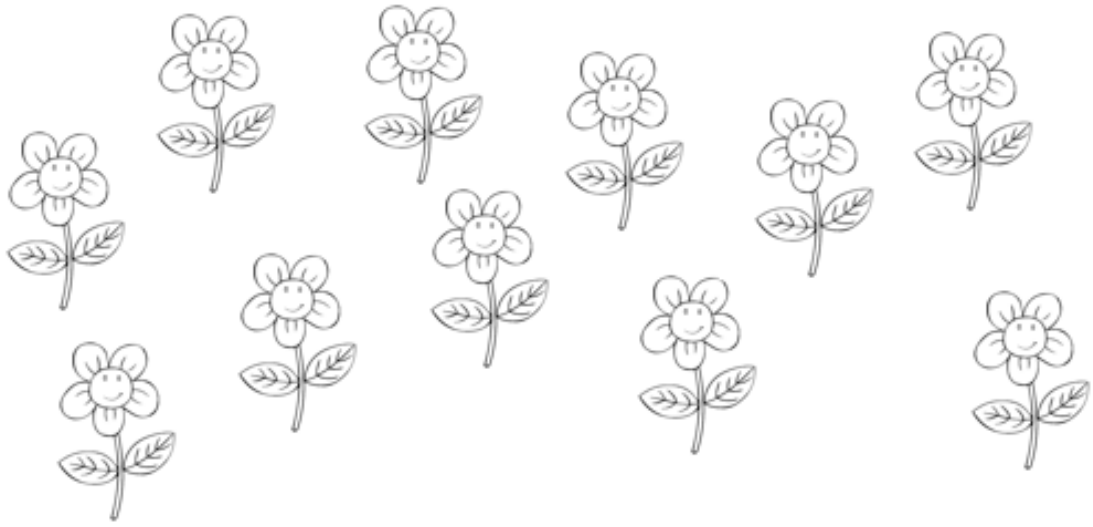

Entoure 13 fleurs.

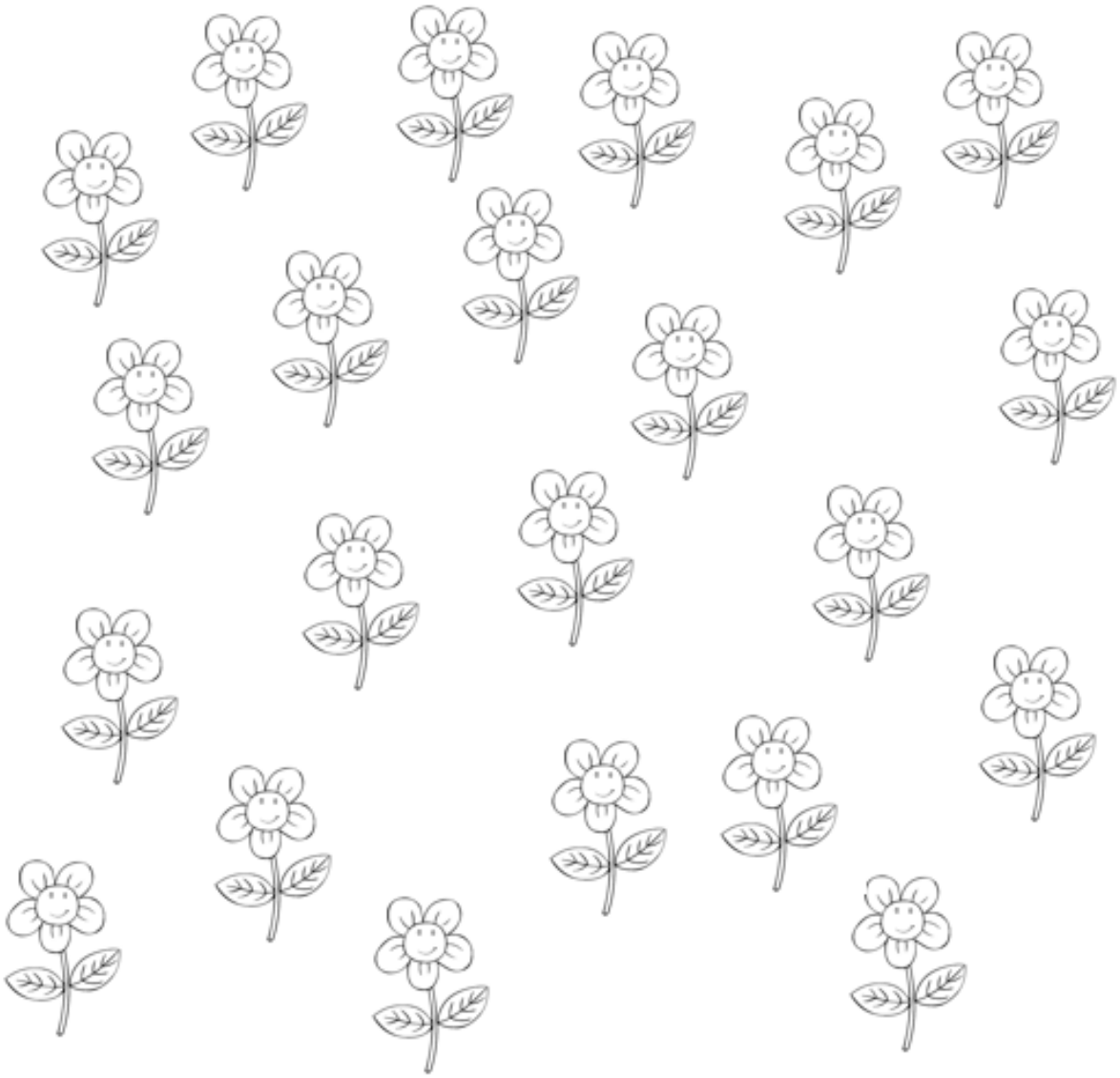

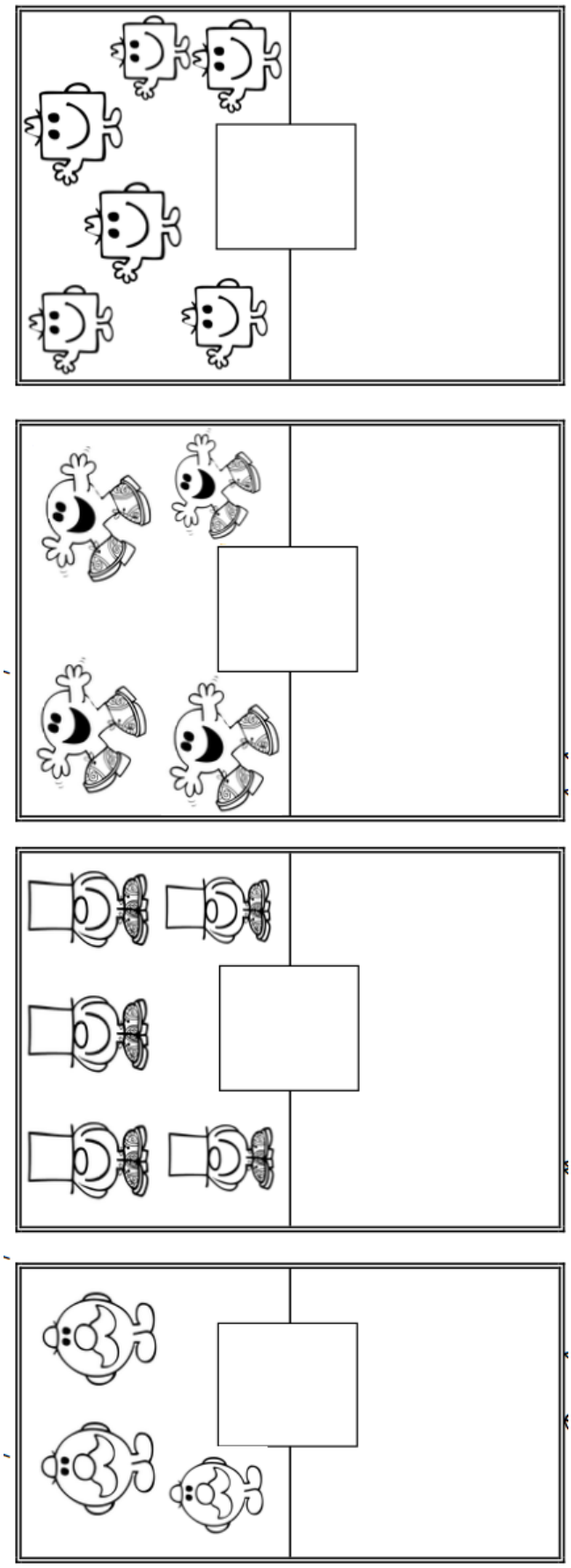

Ecris dans le carré du milieu de chaque image le nombre de bonhomme de chaque situation et dessine autant de croix que de bonhomme dans chaque carré.

14

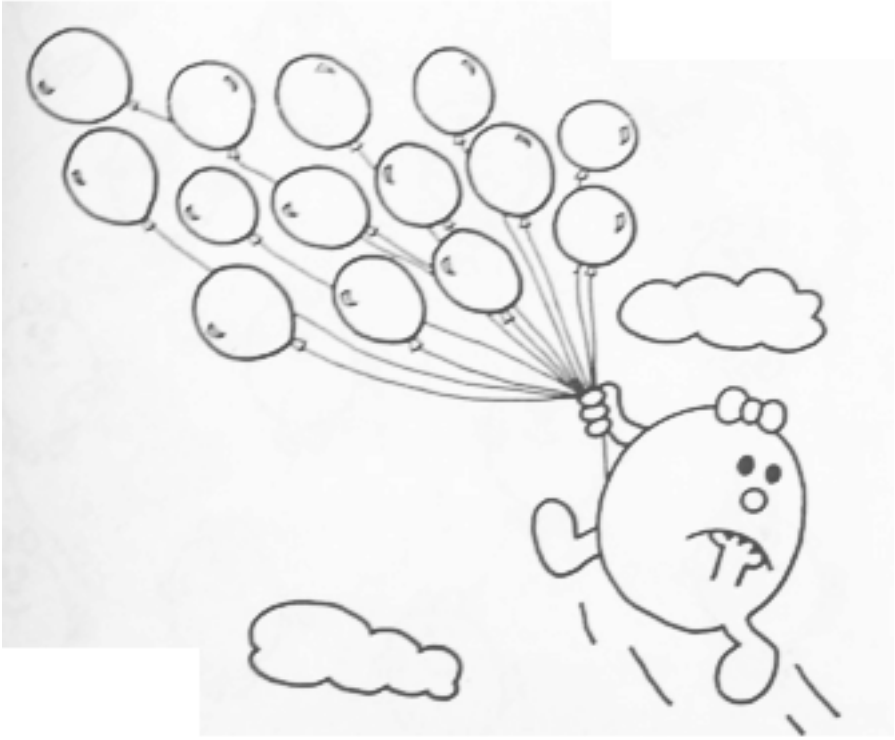

Oh quatorze ballons emportent Madame Petite dans les airs!!!

quatorze

14 _____

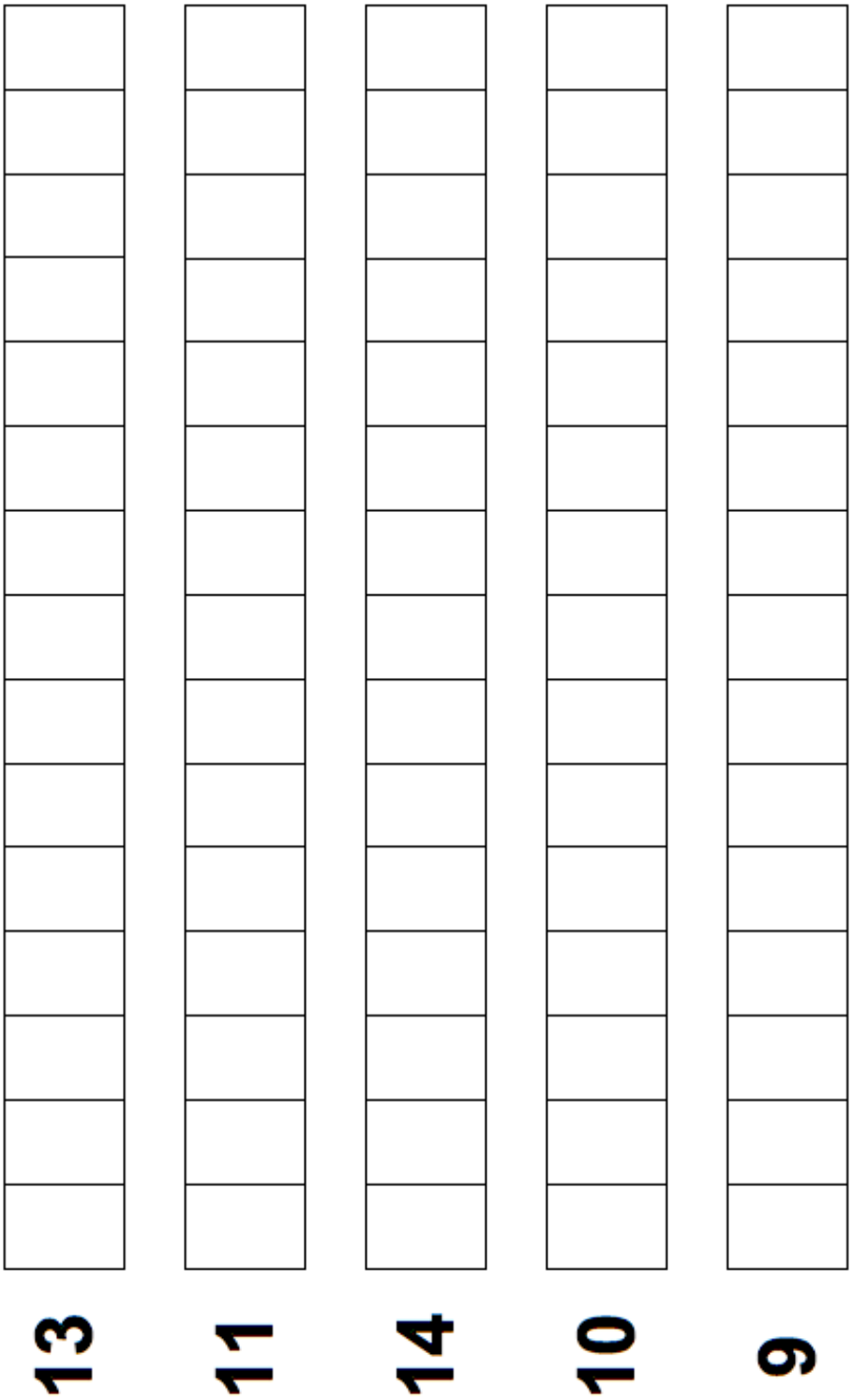

Colorie le bon nombre de cases.

15

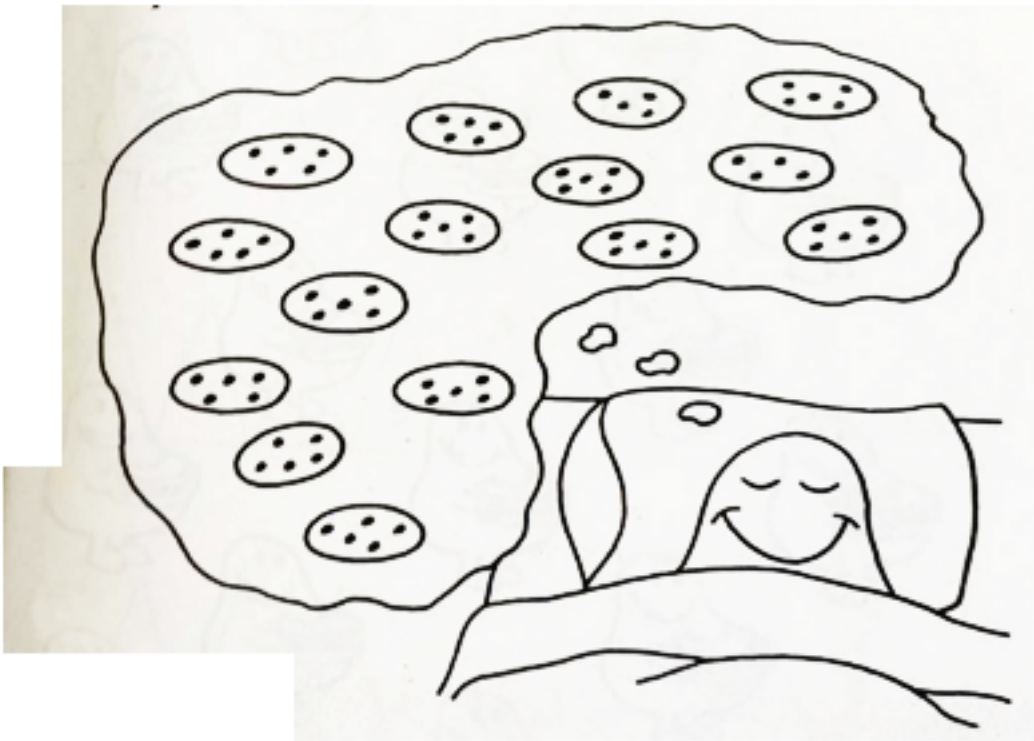

À quoi rêve Monsieur Glouton? À 15 délicieux gâteaux bien entendu!

quinze

15 _____

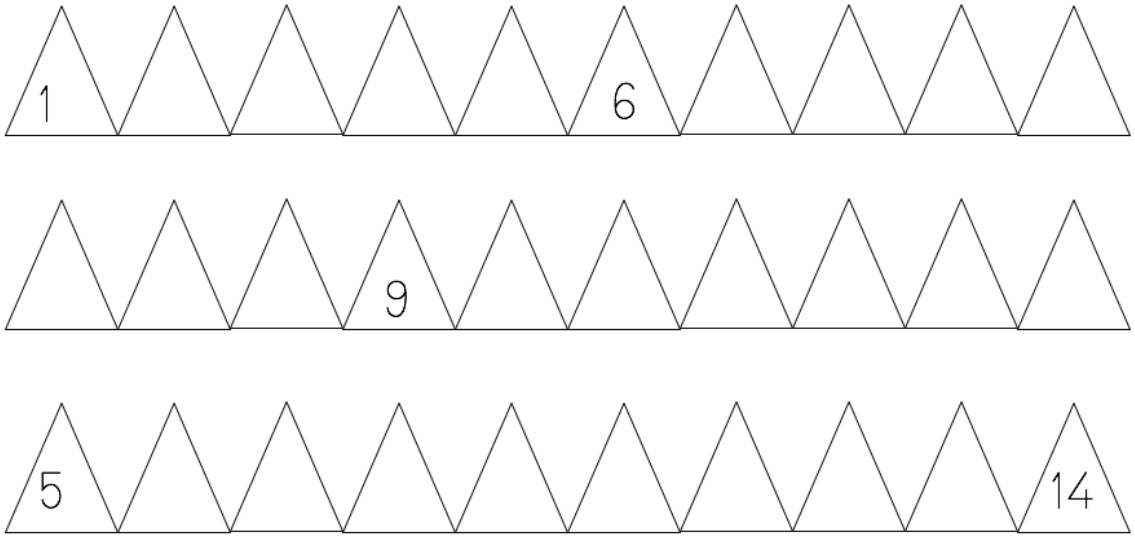

Écris les chiffres qui manquent dans chaque séquence.

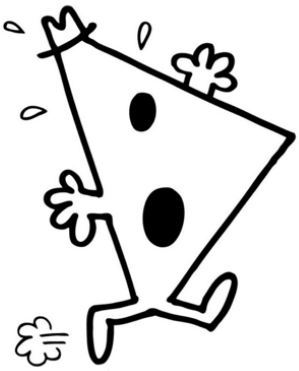

Place les signes < ou > .

15 ___ 9 14 ___ 10 13 ___ 11

8 ___ 12 5 ___ 14 13 ___ 10

Relie tous les points de 0 à 15 dans le bon ordre. Que vois tu ?

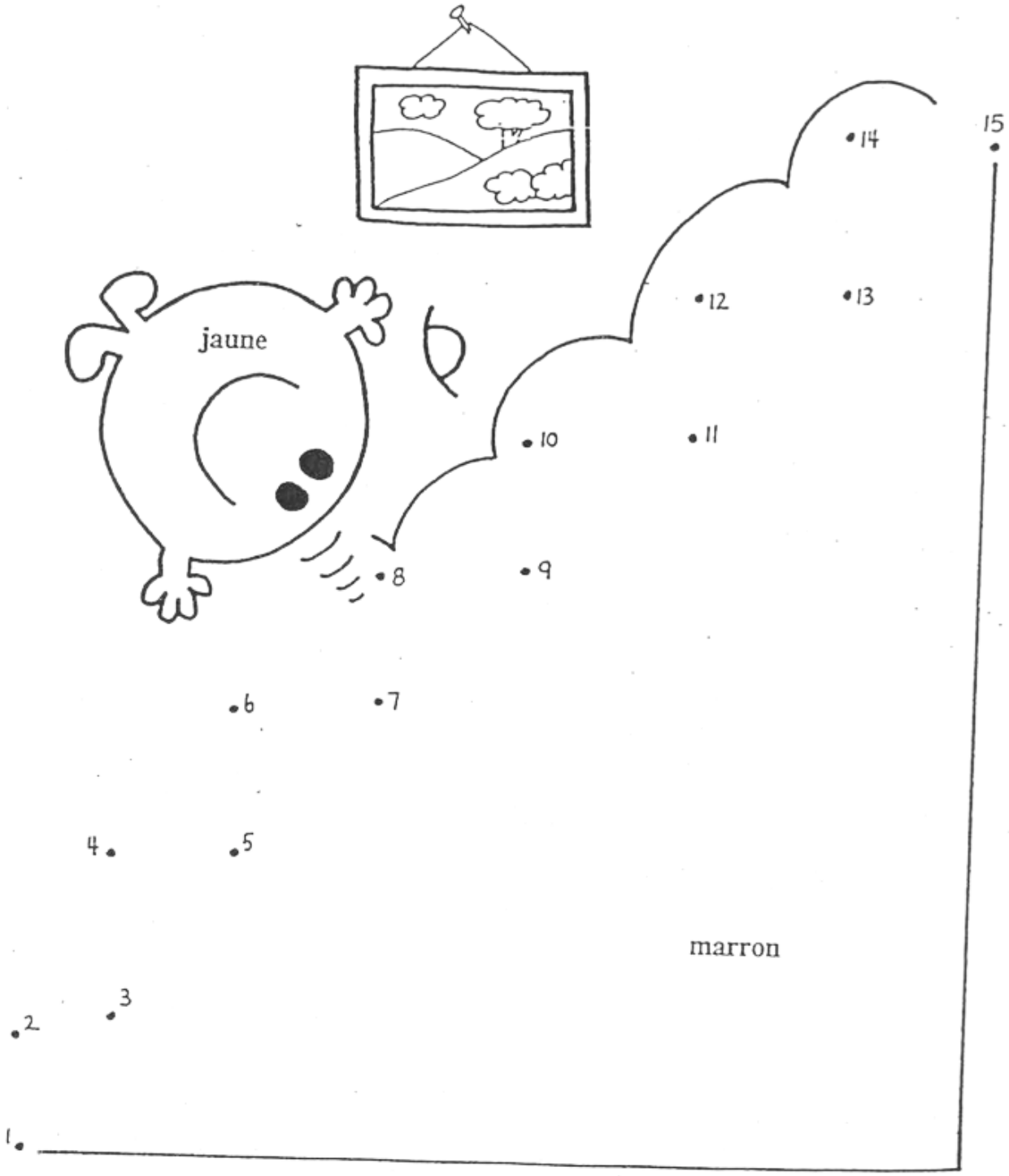

Aide Madame Tête-en-l'air à retrouver le nombre qui vient avant les deux autres.

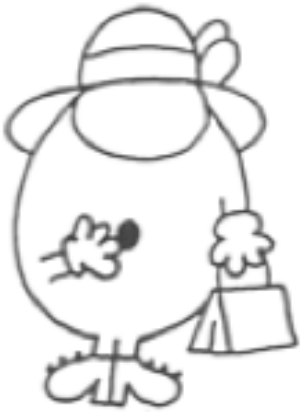

_____	2	3
_____	7	8
_____	13	14
_____	5	6
_____	10	11
_____	4	5

16

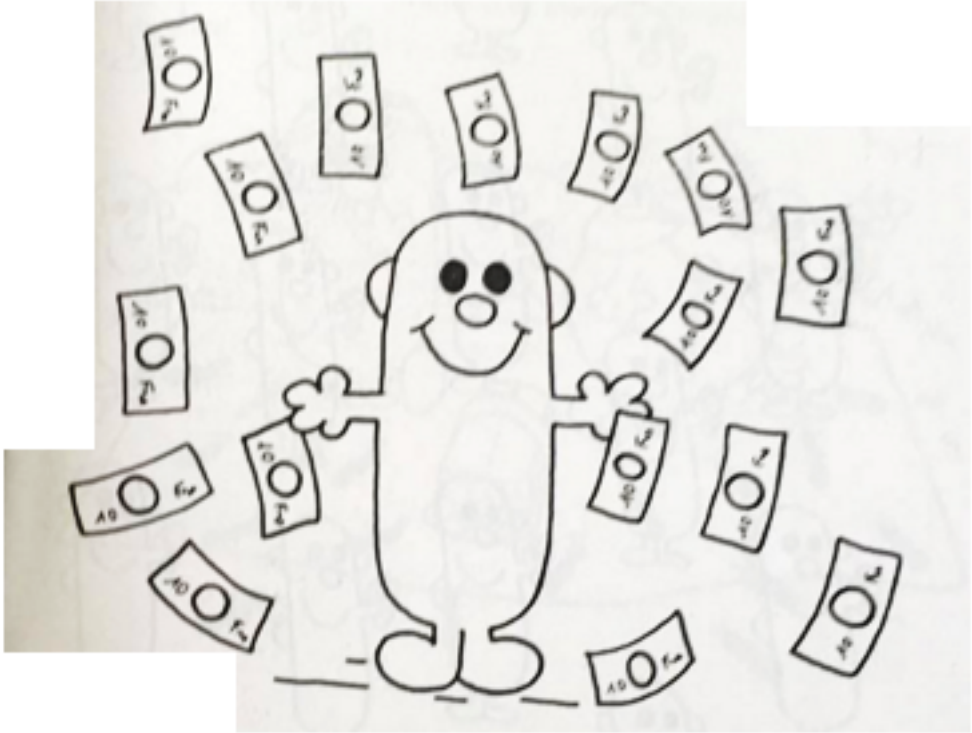

Monsieur Avare a le sourire! Il a economisé 16 billets!

seize

16 _____

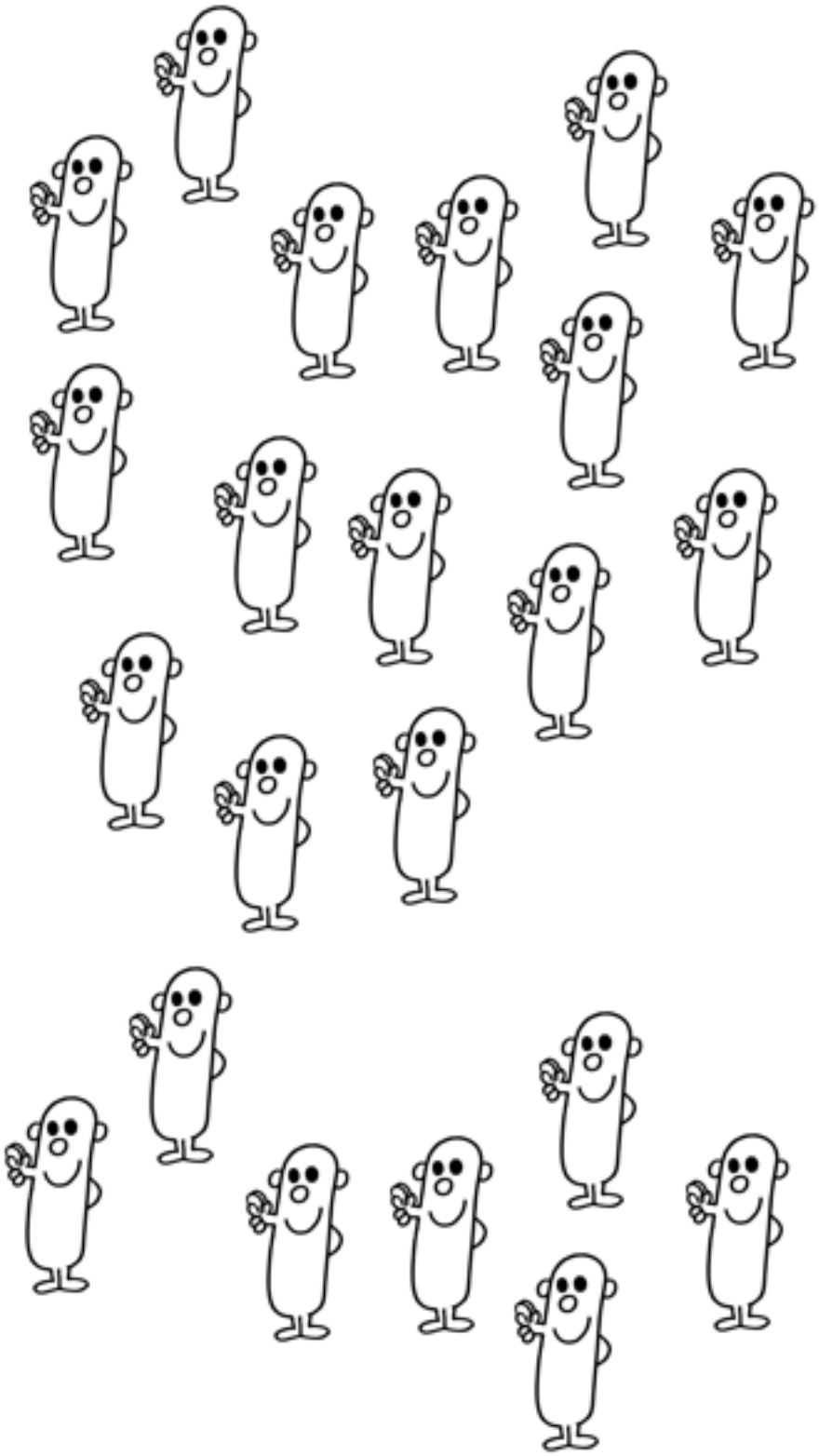

Colorie 16 Monsieur Avare.

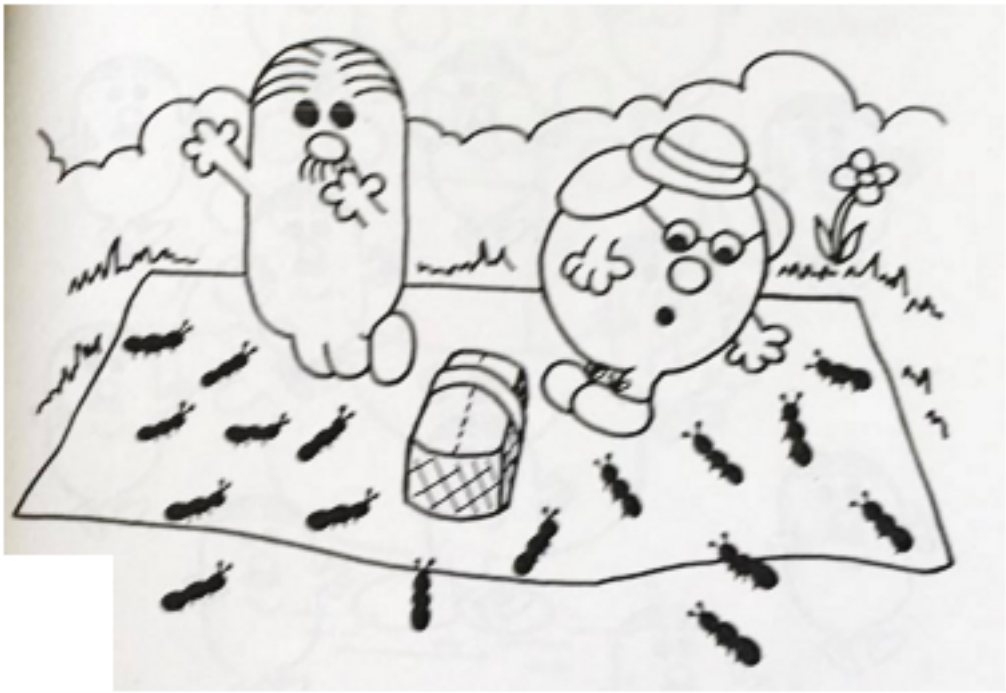

17

dix-sept

Quelle horreur ! Dix-sept fourmis noires vont poser leurs pattes noires sur la nappe blanche de Monsieur Tatillon et Madame Proprette!

17 _____

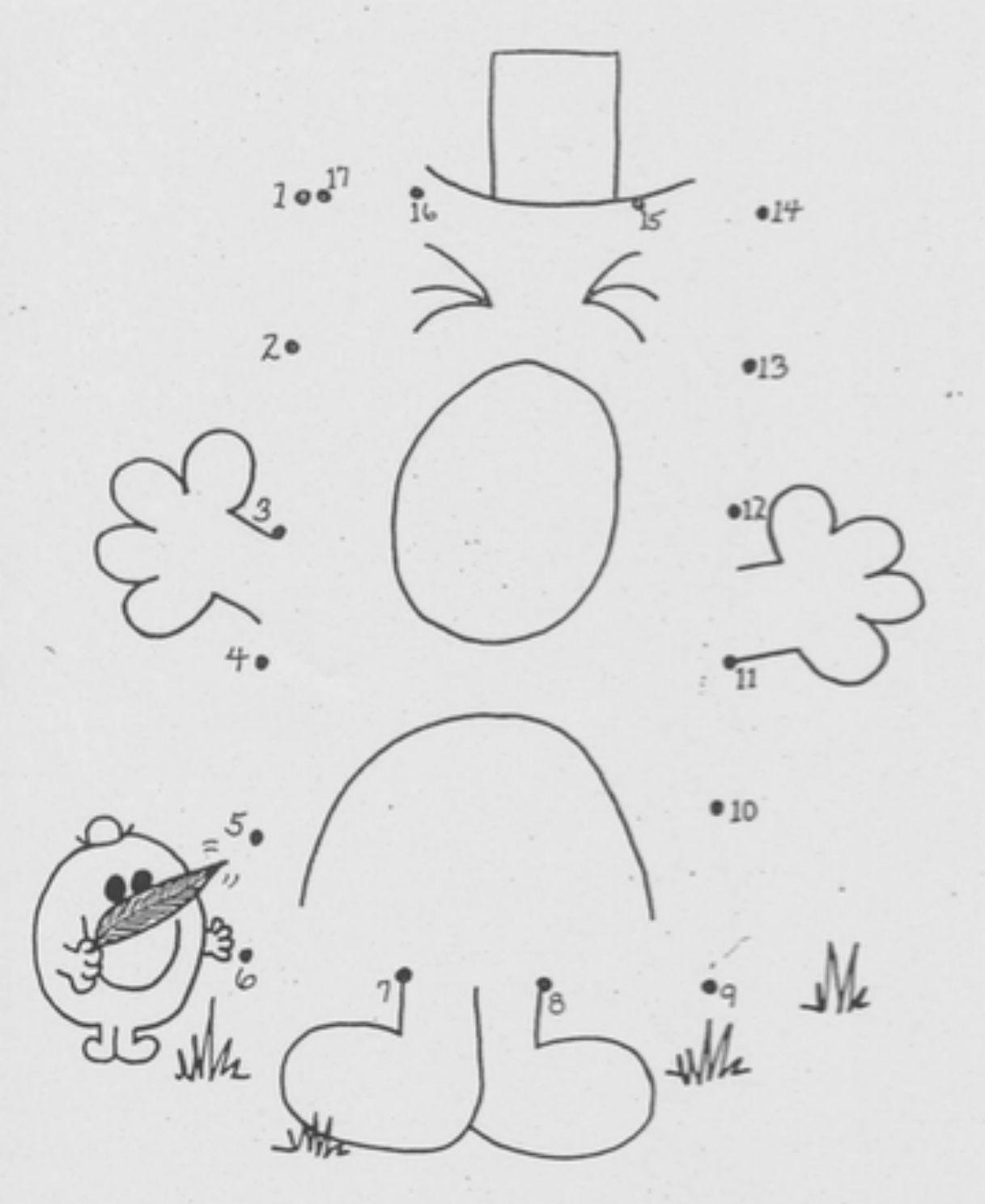

Quelle est la forme du corps de Monsieur Grincheux ? Réunis les points de 1 à 17 pour le découvrir.

18

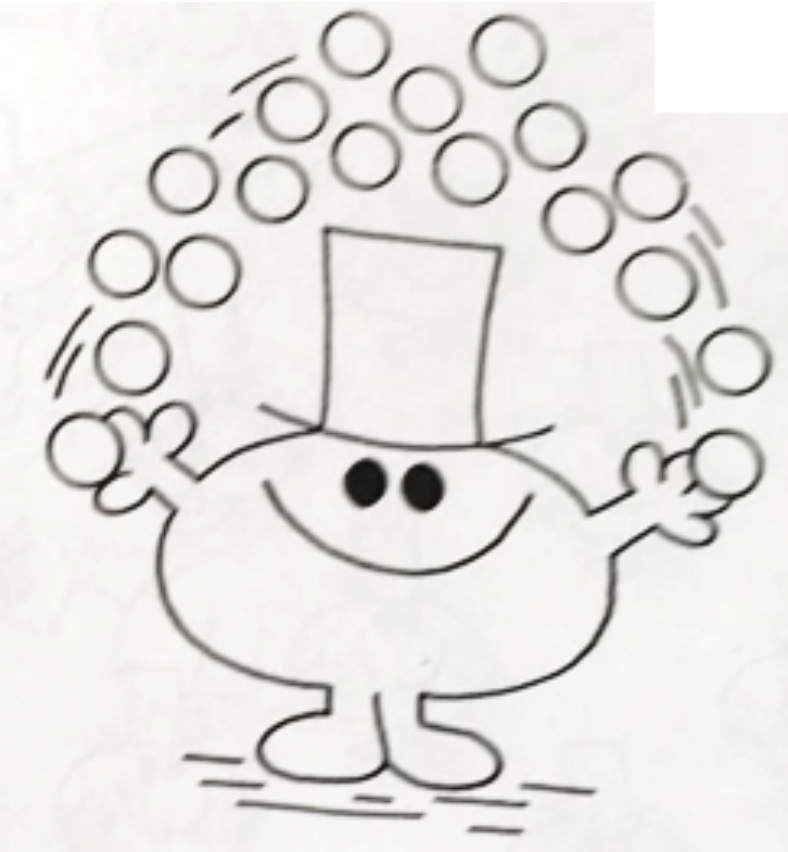

Incroyable! Monsieur Incroyable sait jongler avec dix-huit balles en même temps!

dix-huit

18 _____

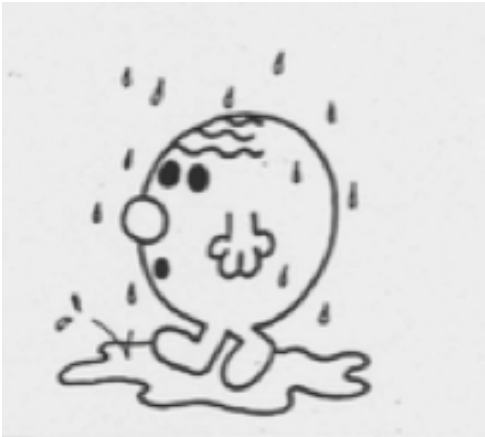

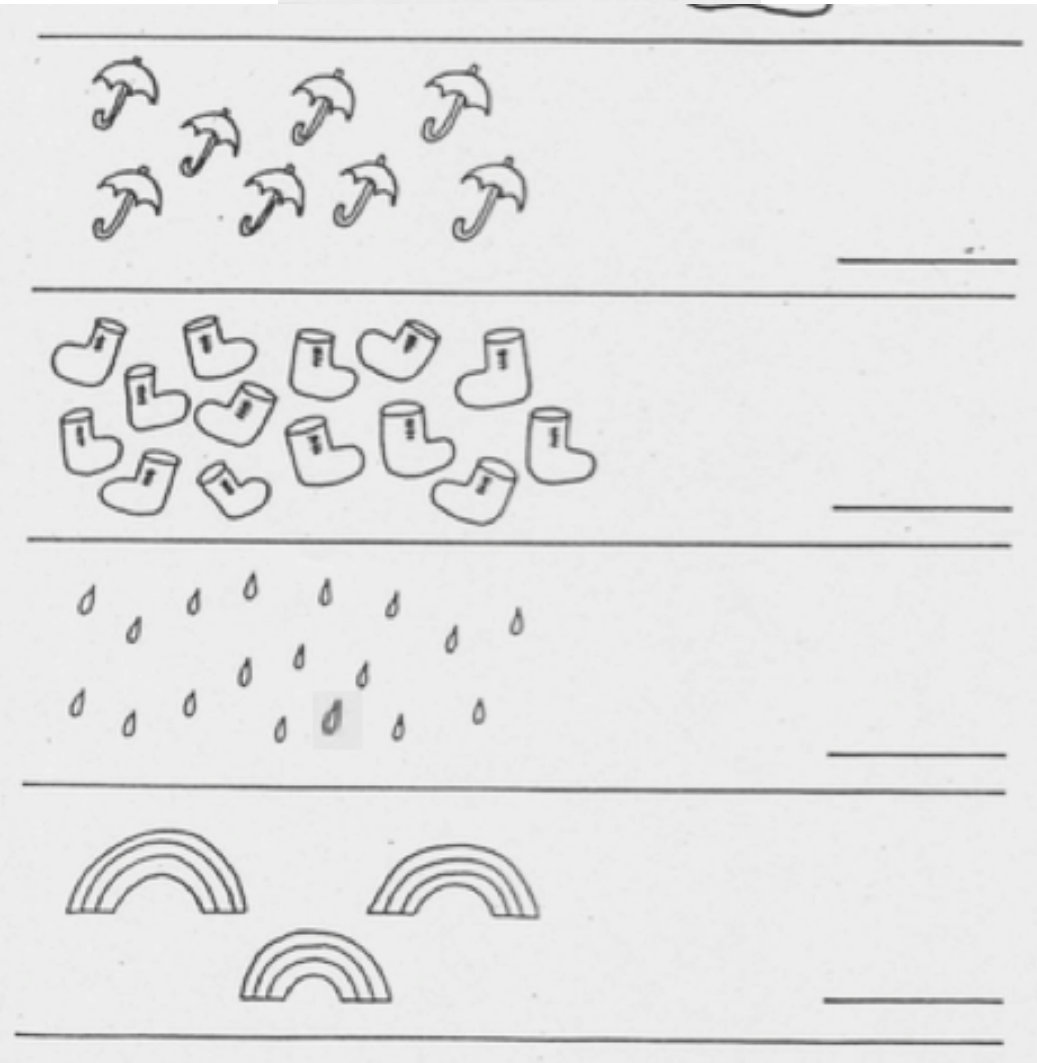

Compte les objets et écris le nombre que tu trouves.

Ecris le nombre suivant.

14 ⇨ _____ 17 ⇨ _____ 9 ⇨ _____ 5 ⇨ _____

13 ⇨ _____ 8 ⇨ _____ 15 ⇨ _____ 10 ⇨ _____

Colorie

La 8ème case

La 15ème case

La 18ème case

19

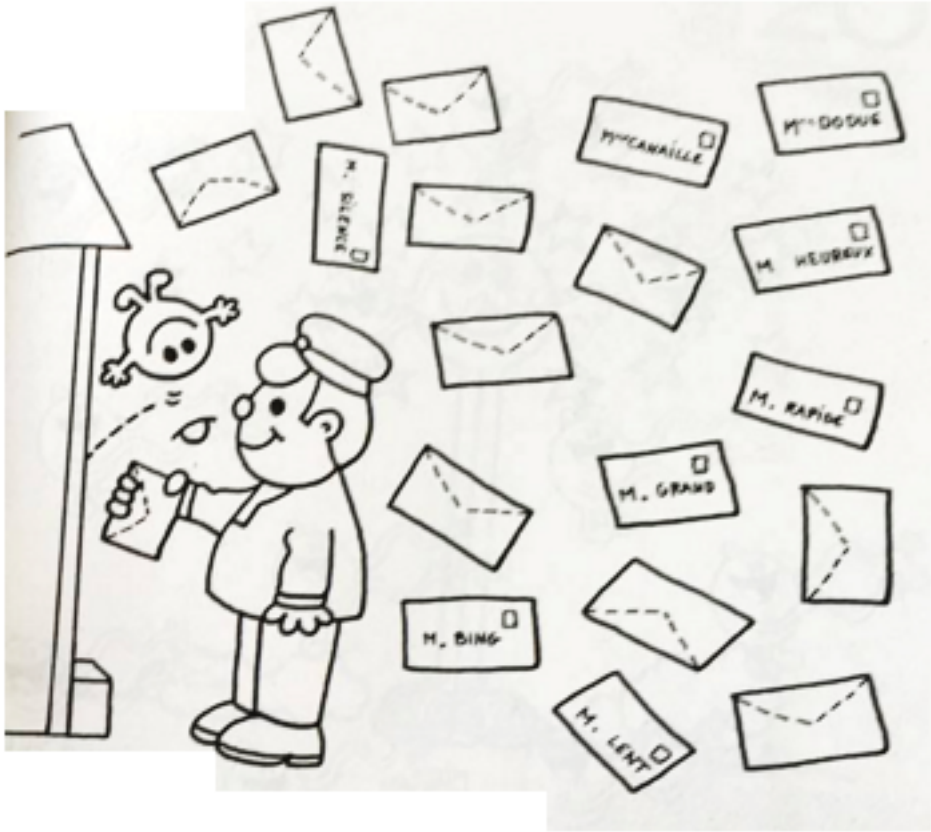

Que de travail a le facteur! Il a dix-neuf lettres à distribuer!

dix-neuf

19 _____

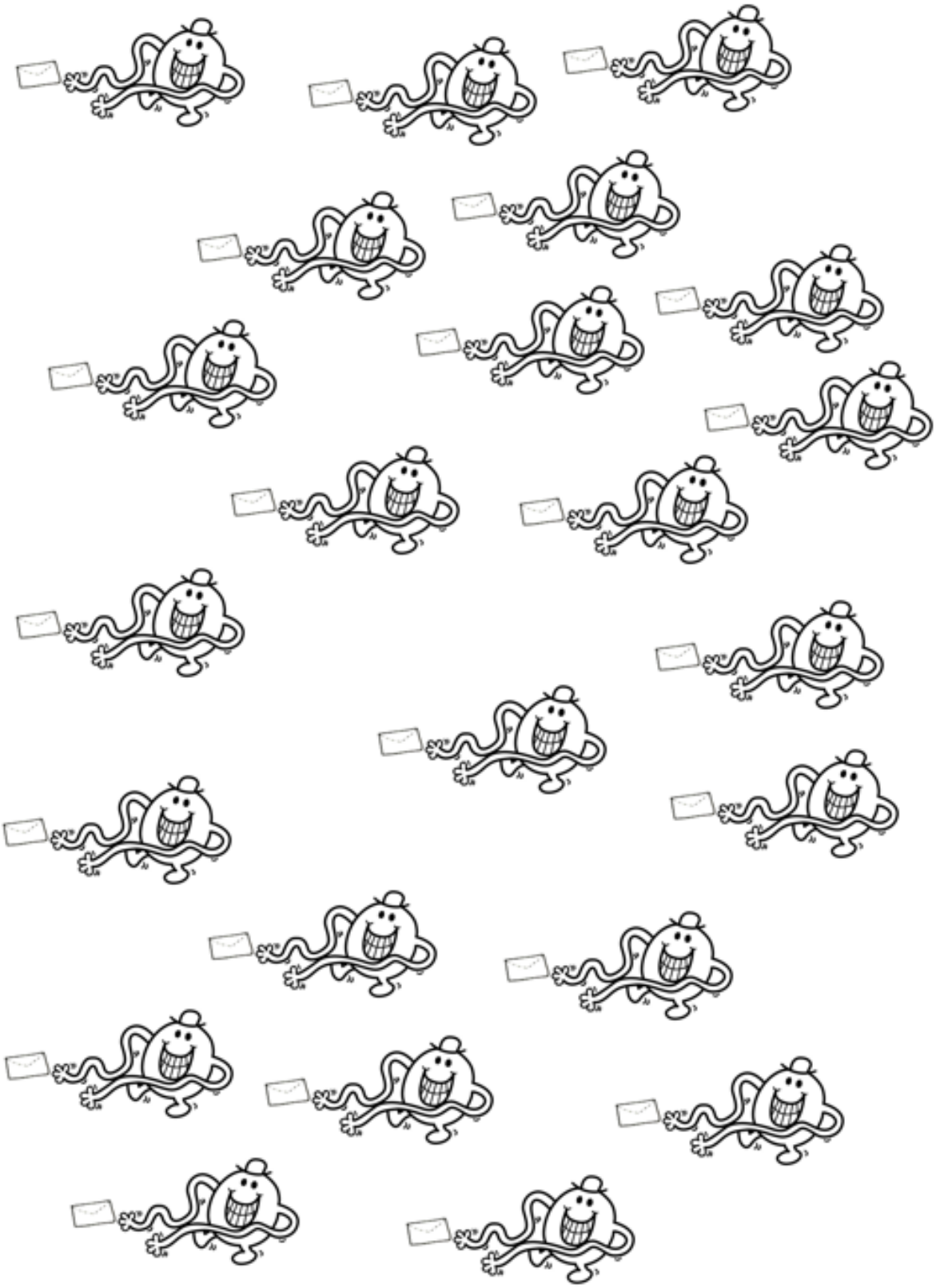

Colorie 19 Monsieur Chatouille.

20

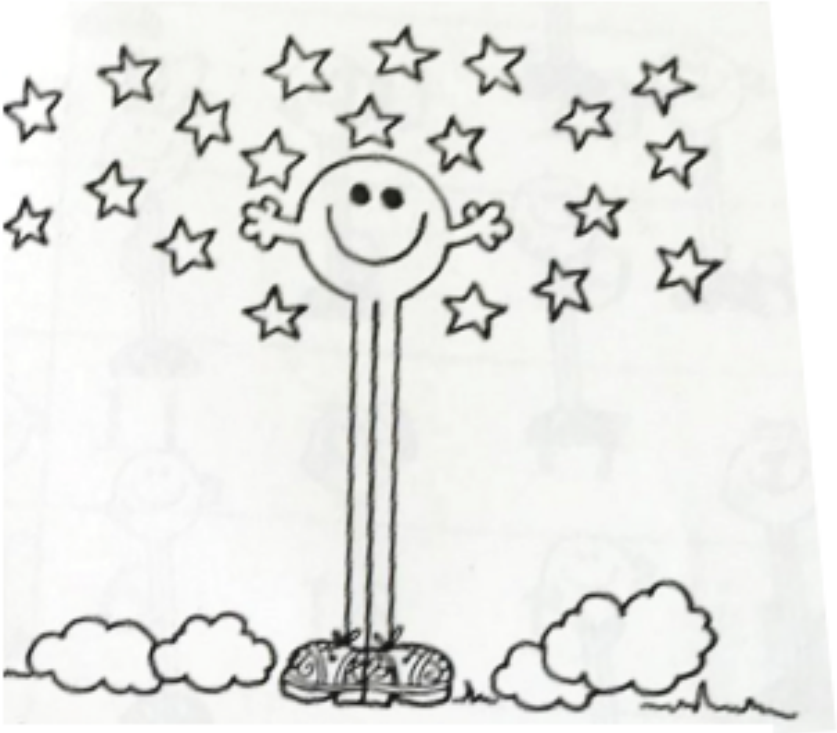

Monsieur Grand est si grand que sa tête touche les étoiles. Il y en a vingt ce soir dans le ciel!

vingt

20 _____

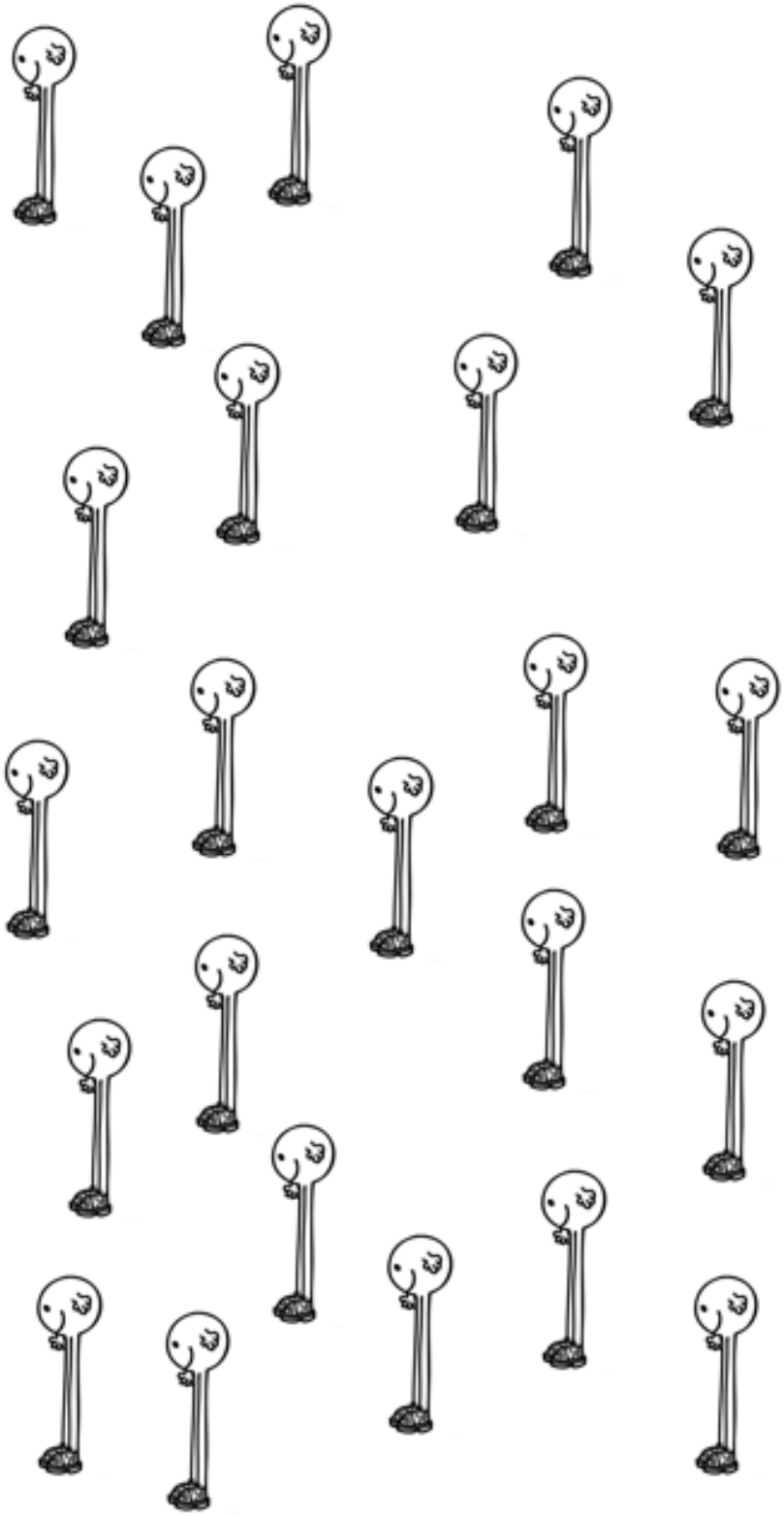

Colorie 20 Monsieur Chatouille.

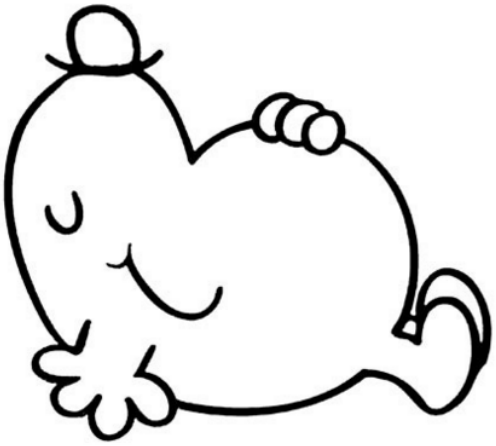

Cherche les chiffres identiques dans chaque série et entoure-les.

14	18 14 4 12
20	12 10 20 2
9	6 9 19 8
11	11 10 17 7
16	6 15 19 16
15	16 5 15 18

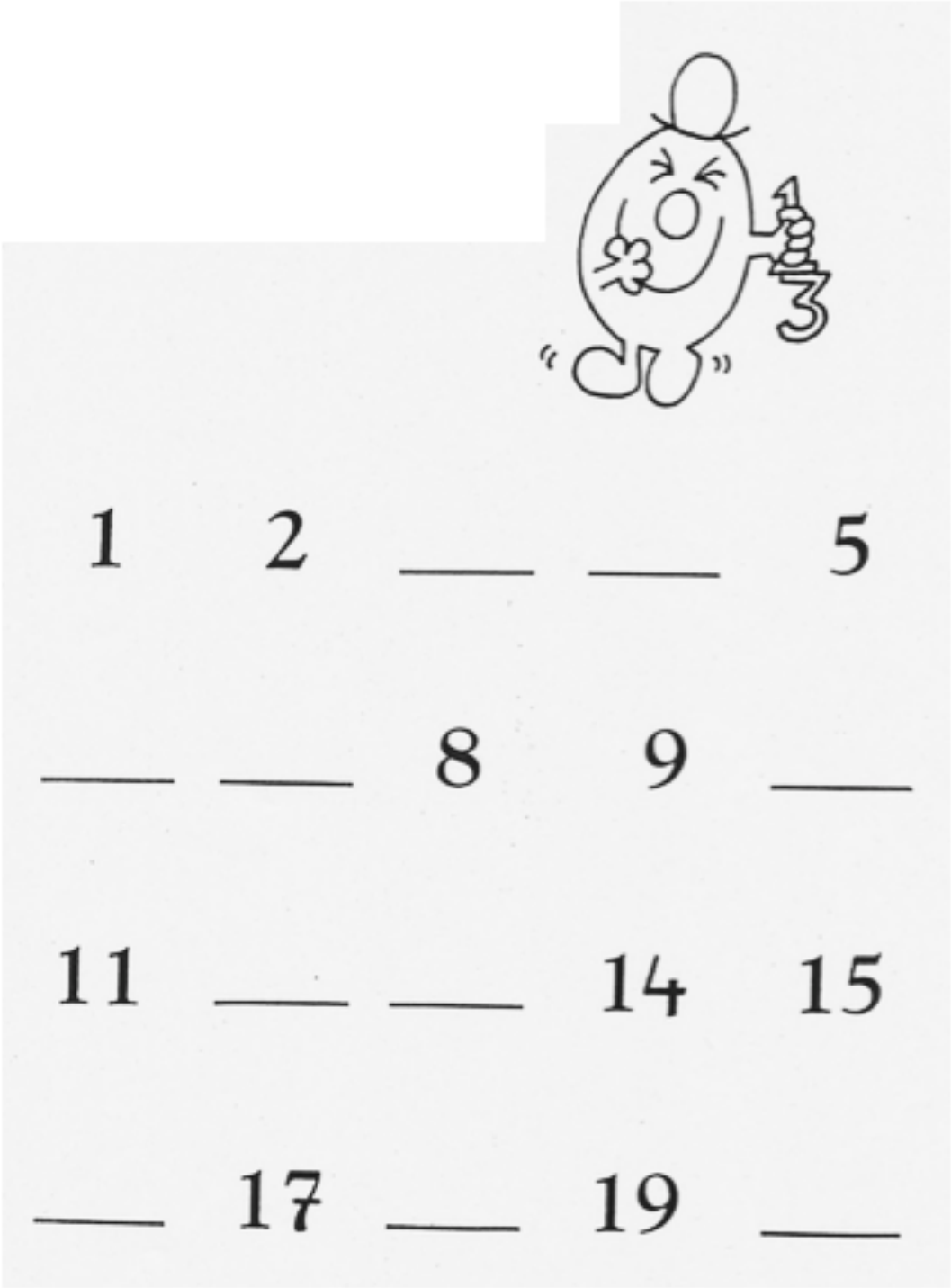

Quel farceur, ce Monsieur Farceur ! Il a effacé des nombres. Peux-tu écrire ceux qui manquent ?

1	2	___	___	5
___	___	8	9	___
11	___	___	14	15
___	17	___	19	___

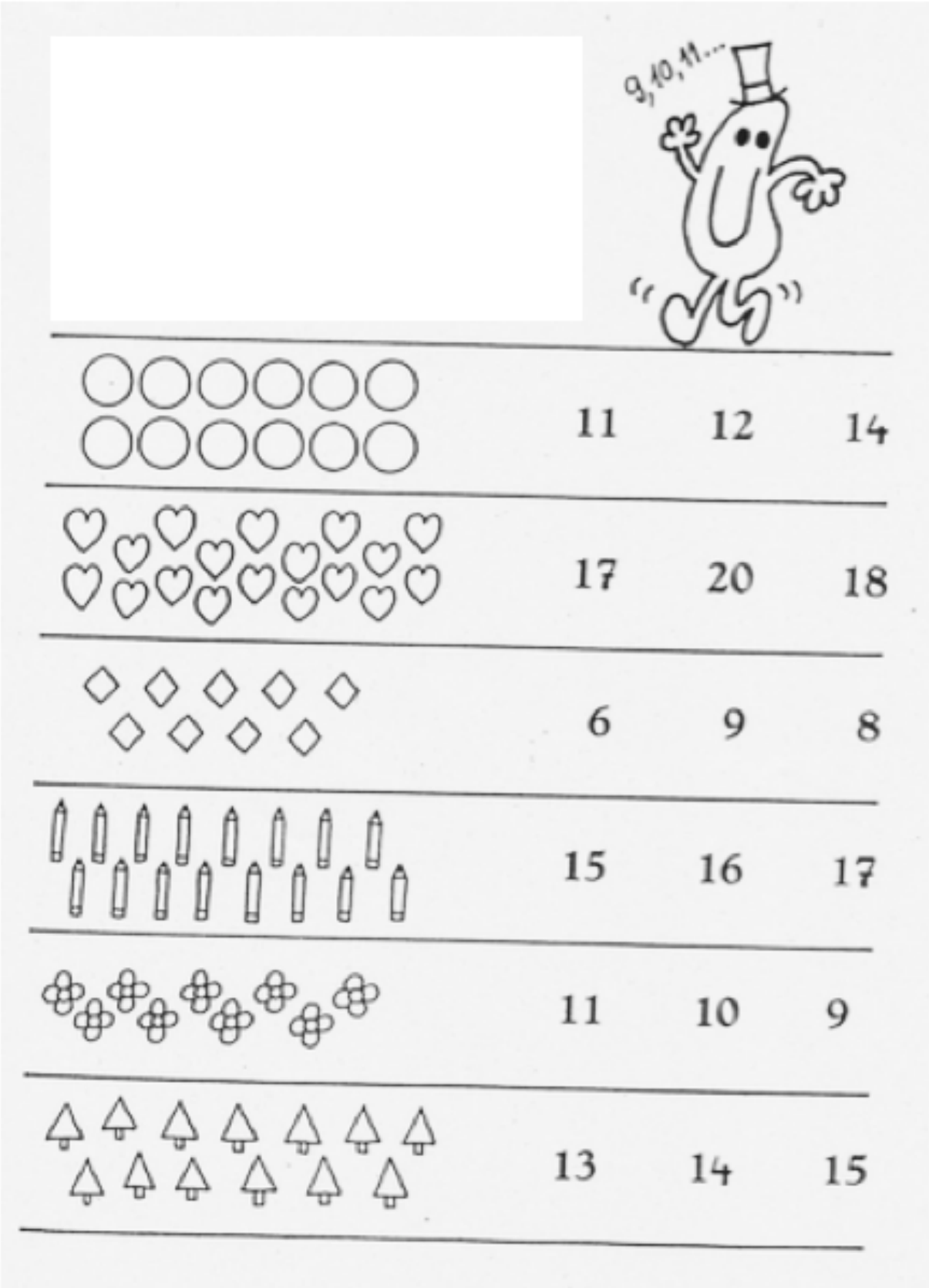

Monsieur Rapide sait compter très très vite. Veux tu l'imiter ? Compte les objets que tu vois et entoure le bon nombre.

Complète les séries.

1					6							
19												
				12			1				19	
			10									1
			7					12				
	8							15				

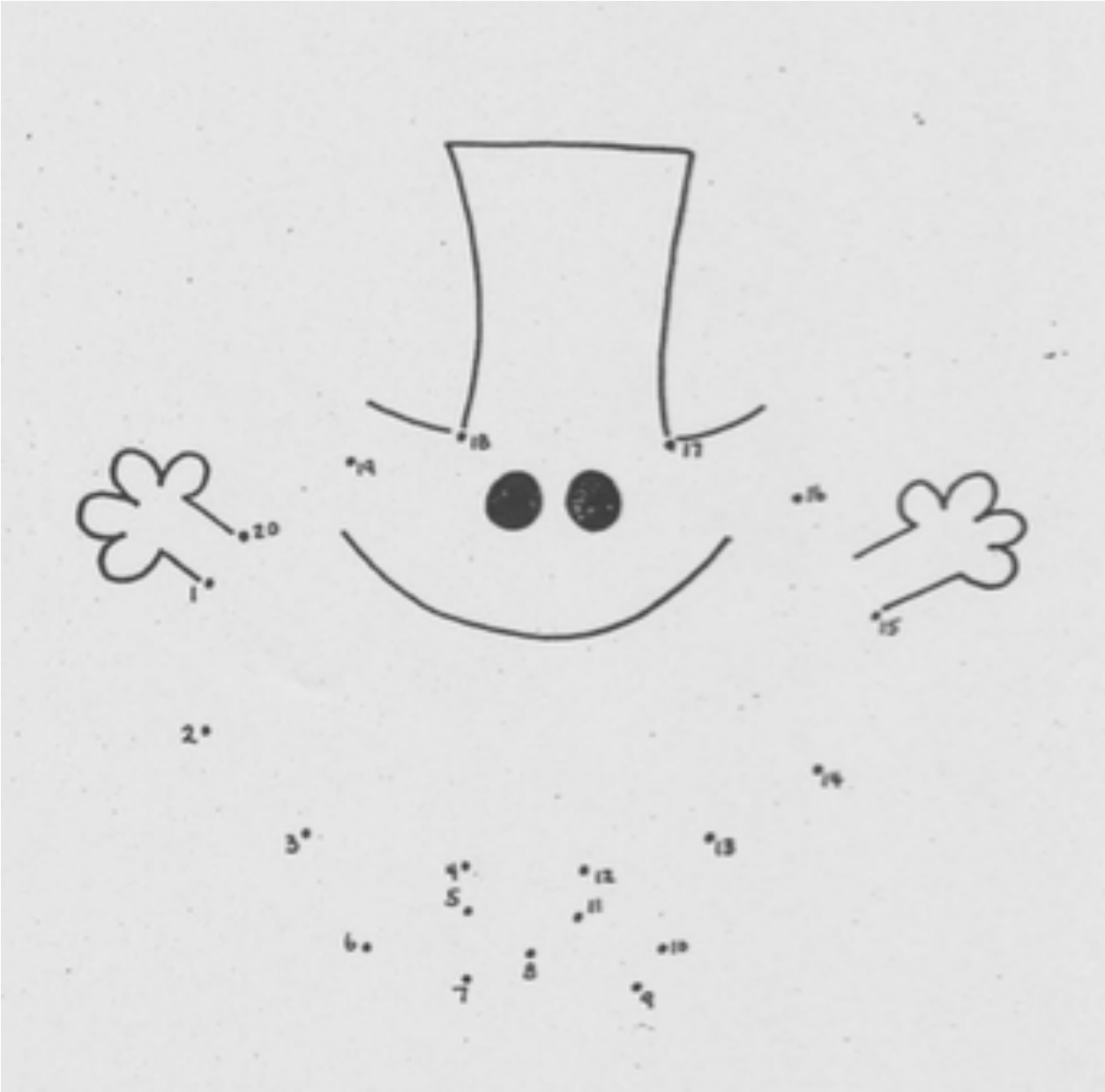

Monsieur Incroyable sait se rendre invisible ! Fais-le réapparaitre en reliant les point entre eux. Puis colorie-le en violet et son chapeau en bleu.