Je mesure et trace des angles : exercices

1)

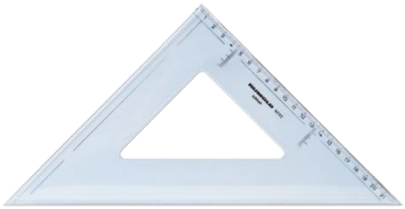

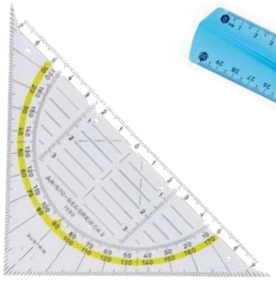

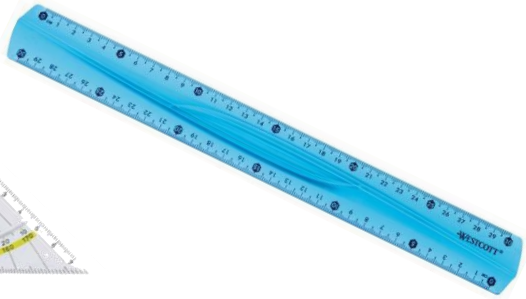

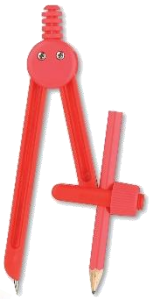

Entoure l'instrument si il peut te servir à mesurer un angle. Comment s'appelle cet instrument ?

2)

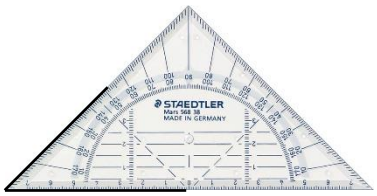

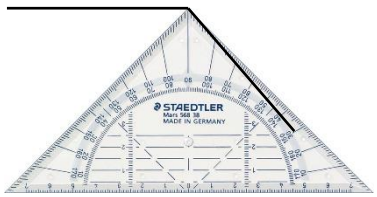

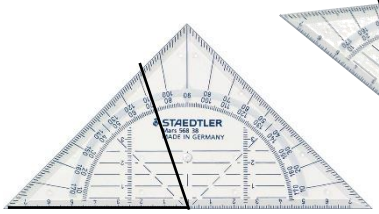

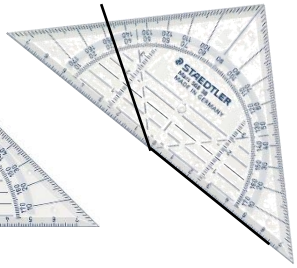

Entoure les dessins où l'équerre est correctement placée pour mesurer l'angle.

3)

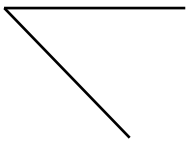

Sans mesurer, barre la mauvaise phrase et complète-la si nécessaire.

Cet angle mesure 95°.

Cela peut être vrai.

C'est forcément faux car .....

.....

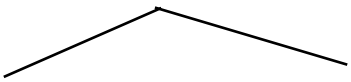

Cet angle mesure 120°.

Cela peut être vrai.

C'est forcément faux car

.....

.....

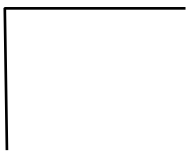

Cet angle mesure 100°.

Cela peut être vrai.

C'est forcément faux car .....

.....

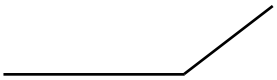

Cet angle mesure 25°.

Cela peut être vrai.

C'est forcément faux car .....

.....

4)

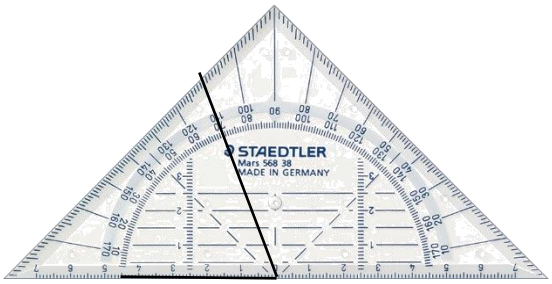

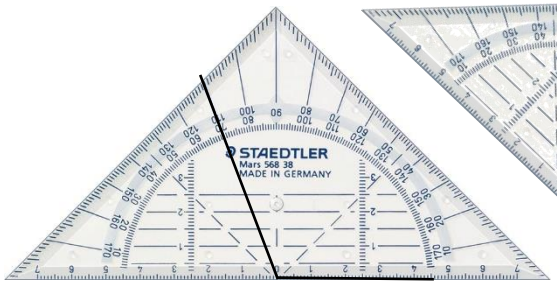

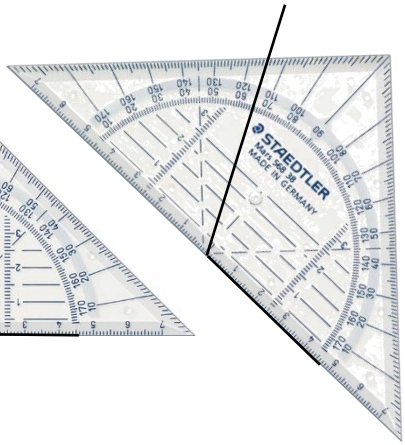

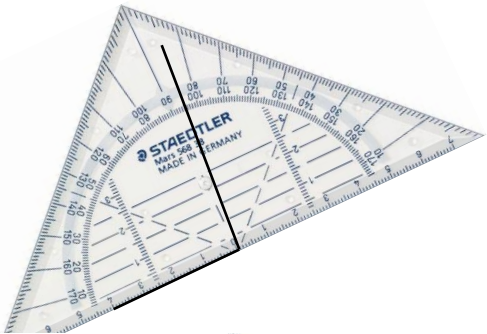

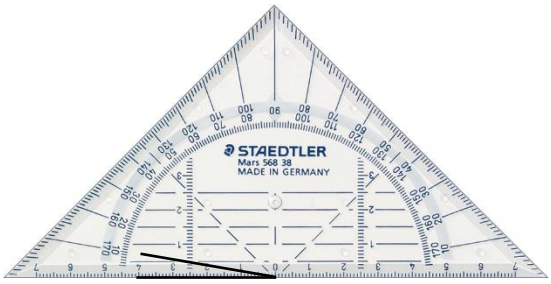

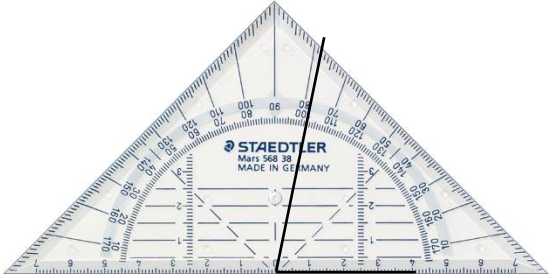

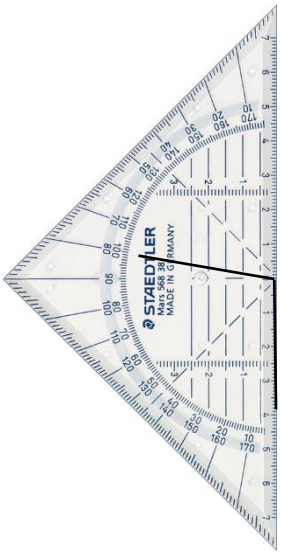

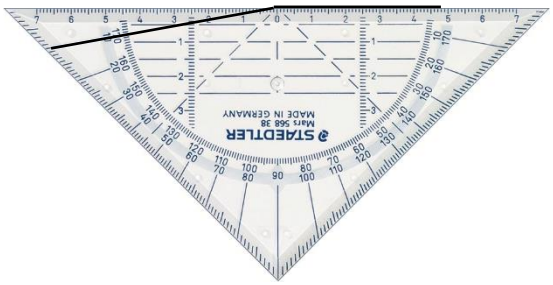

<u>Indique la mesure de l'angle en te servant de l'équerre. Attention, tu devras parfois prolonger les côtés.</u>

5)

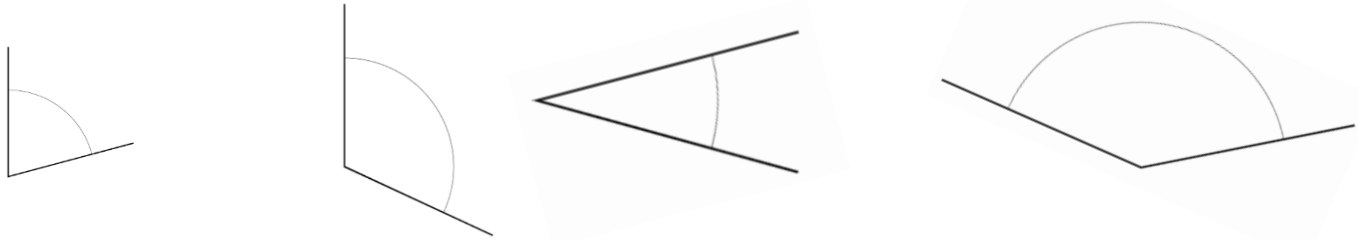

<u>Relie chaque angle à la bonne amplitude.</u>

115° 145° 30° 75°

Je mesure et trace des angles : exercices

1)

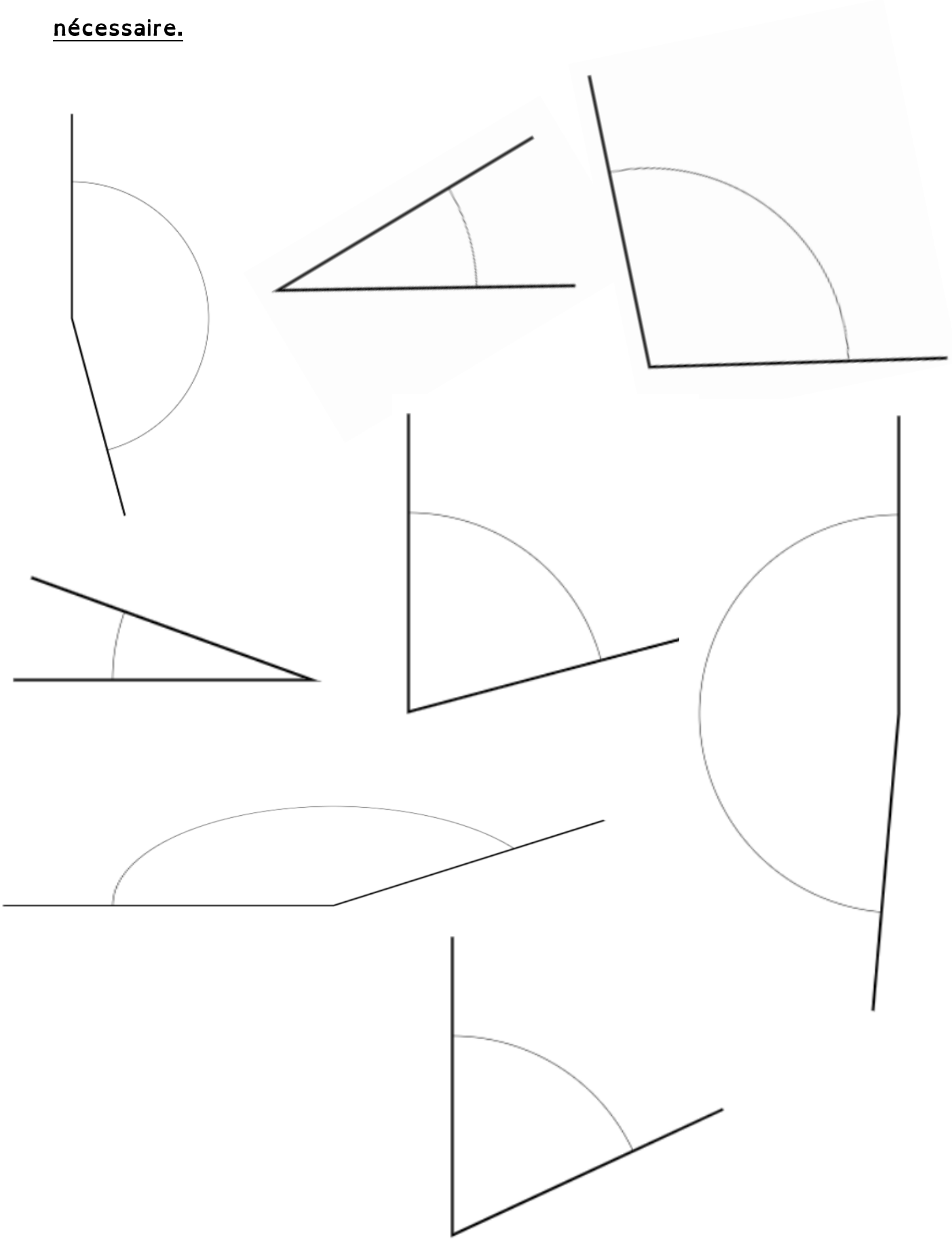

Mesure ces angles. N'hésite pas à prolonger les côtés quand c'est nécessaire.

2)

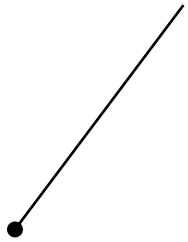

<u>Trace des angles selon la mesure donnée. Attention, un côté t'est donné, ainsi que le sommet de l'angle.</u>

45°

150°

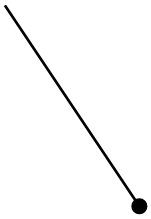

25°

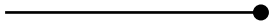

80°

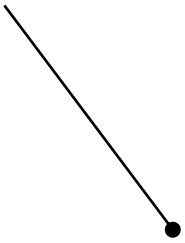

110°

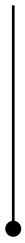

10°

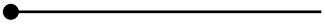

100°

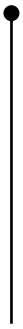

60°

Je mesure et trace des angles : contrôle /20

1)

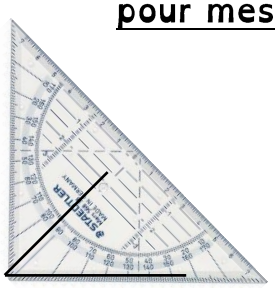

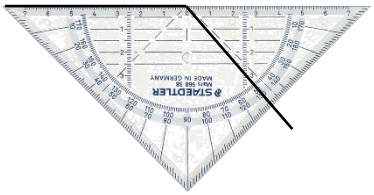

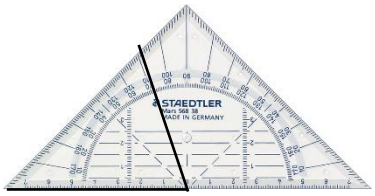

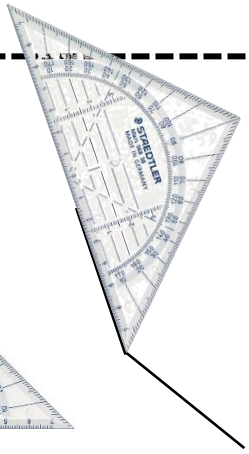

Entoure les dessins où l'équerre est correctement placée pour mesurer l'angle. /4

2)

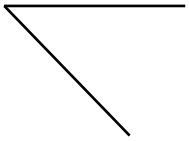

Sans mesurer, barre la mauvaise phrase et complète-la si nécessaire. /3

Cet angle mesure 40°.

Cela peut être vrai.

C'est forcément faux car .....

.....

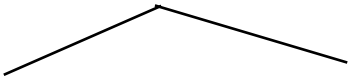

Cet angle mesure 89°.

Cela peut être vrai.

C'est forcément faux car

.....

.....

3)

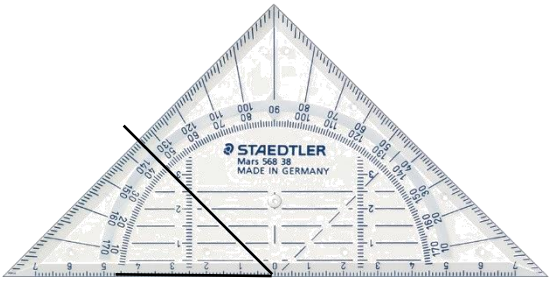

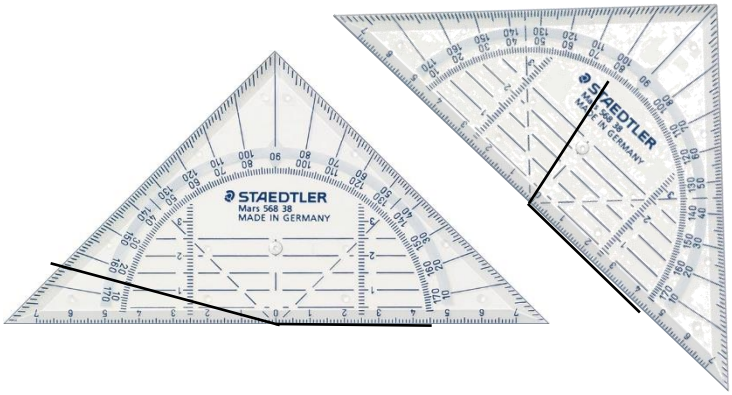

Indique la mesure de l'angle en te servant de l'équerre. Attention, tu devras parfois prolonger les côtés. /3

4)

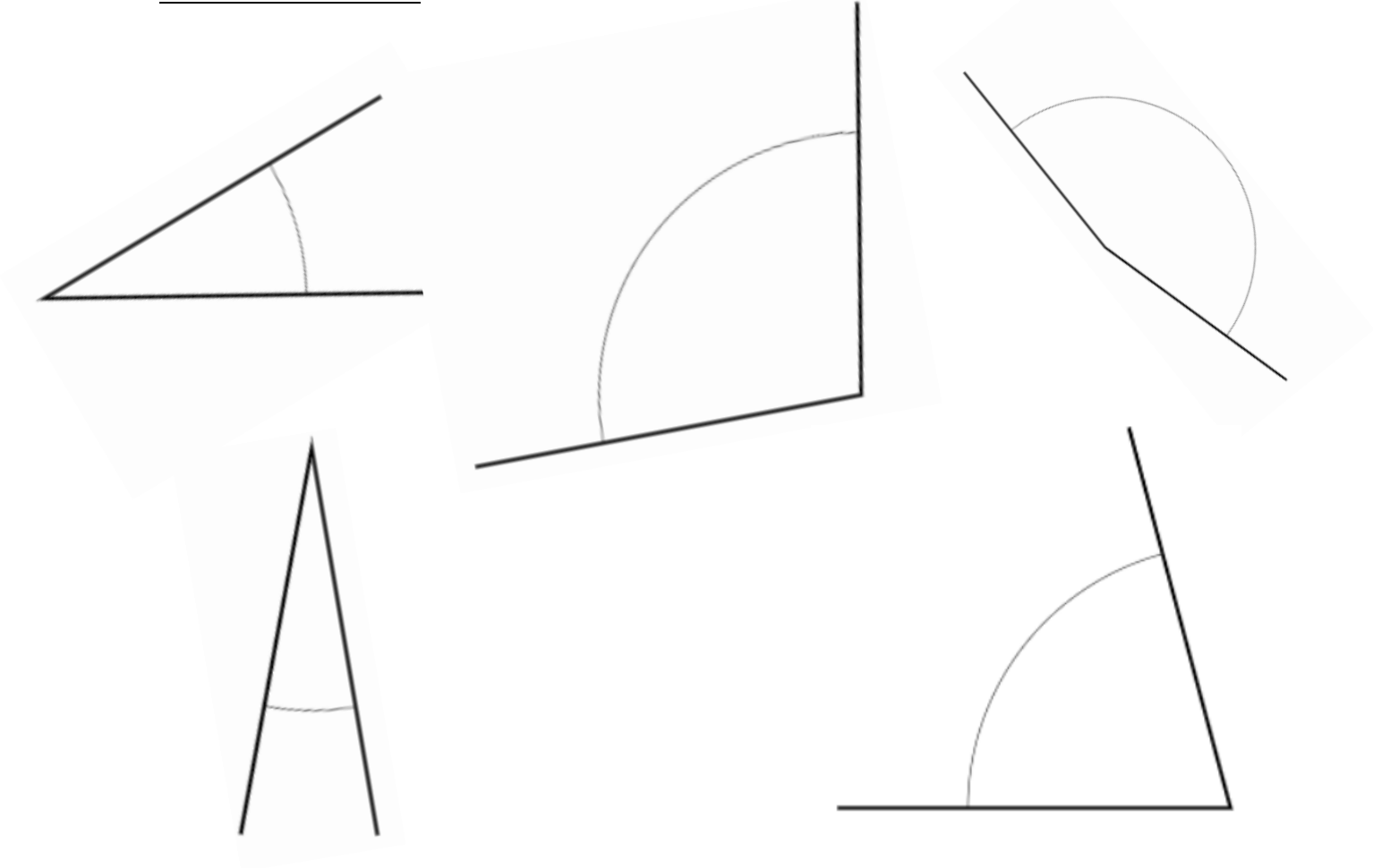

Mesure ces angles. N'hésite pas à prolonger les côtés quand c'est nécessaire. /5

5)

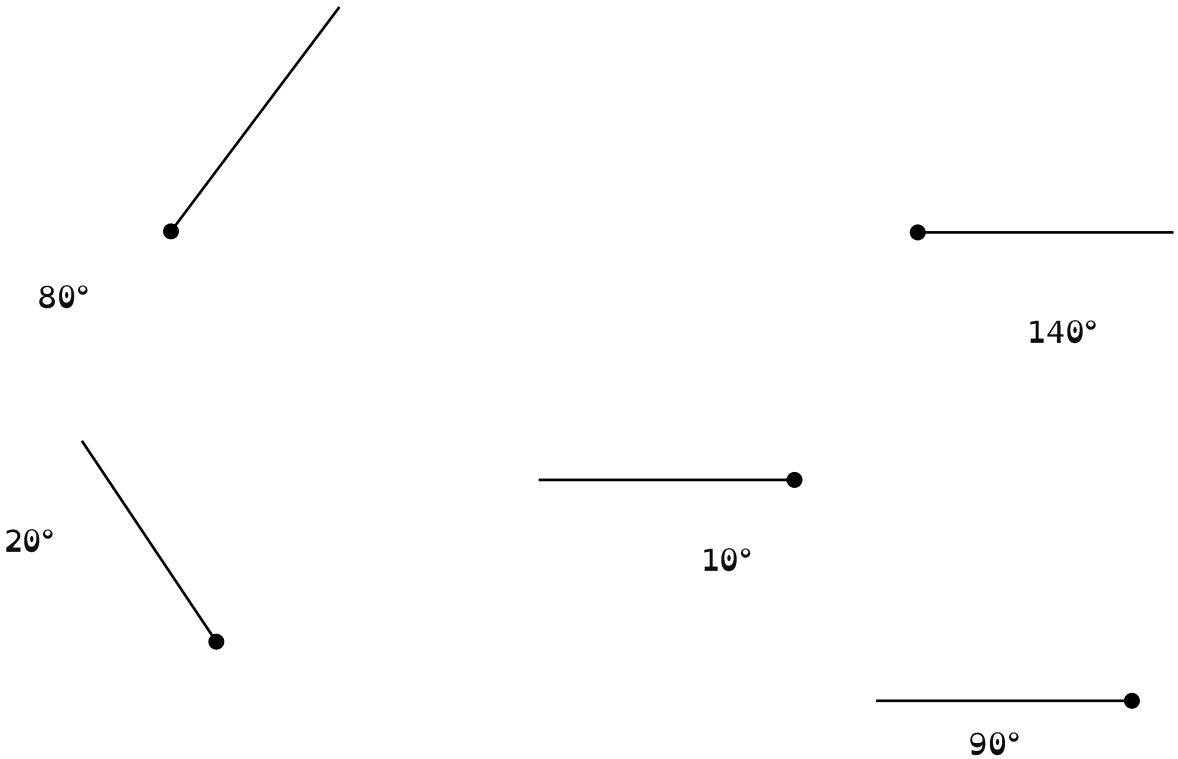

Trace des angles selon la mesure donnée. Attention, un côté t'est donné, ainsi que le sommet de l'angle.