Exercice 2 : Dessine le moins de pièces et de billets possible pour payer ces objets.

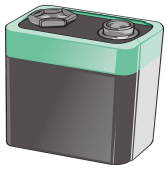	Une pile 4 € 50 c
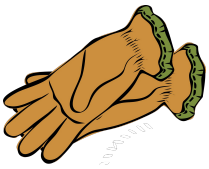	Une paire de gants 8 €
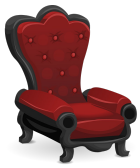	Un fauteuil 77 €
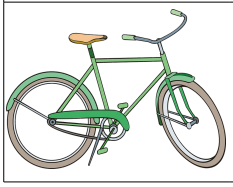	Un vélo 279 € 55 c

http://maitre-lolo.eklablog.com/

Exercice 2 : Dessine le moins de pièces et de billets possible pour payer ces objets.

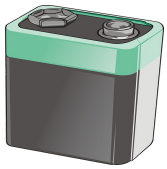	Une pile 4 € 50 c
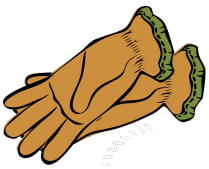	Une paire de gants 8 €
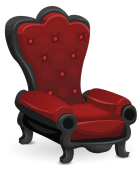	Un fauteuil 77 €
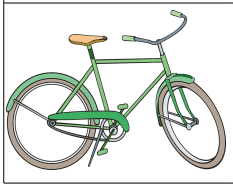	Un vélo 279 € 55 c

http://maitre-lolo.eklablog.com/