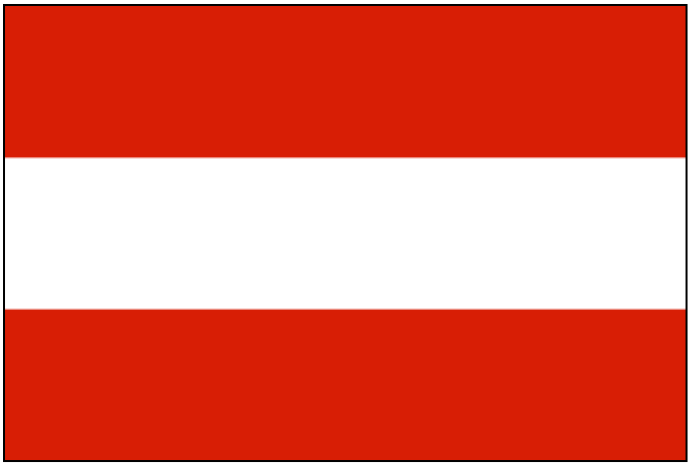

Autriche

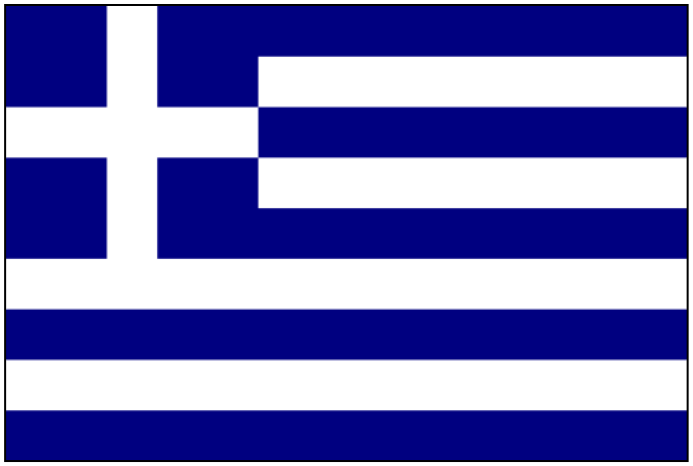

Grèce

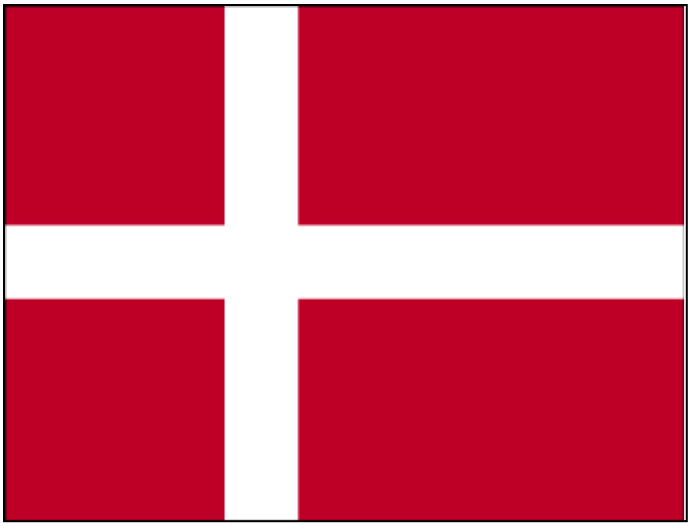

Danemark

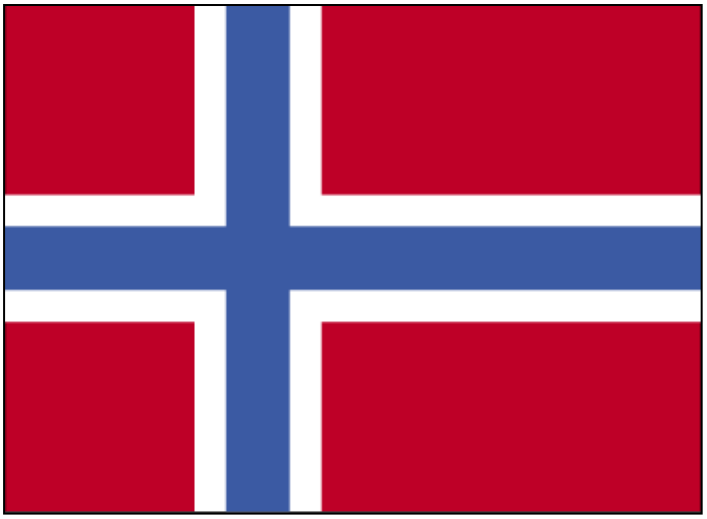

Norvège

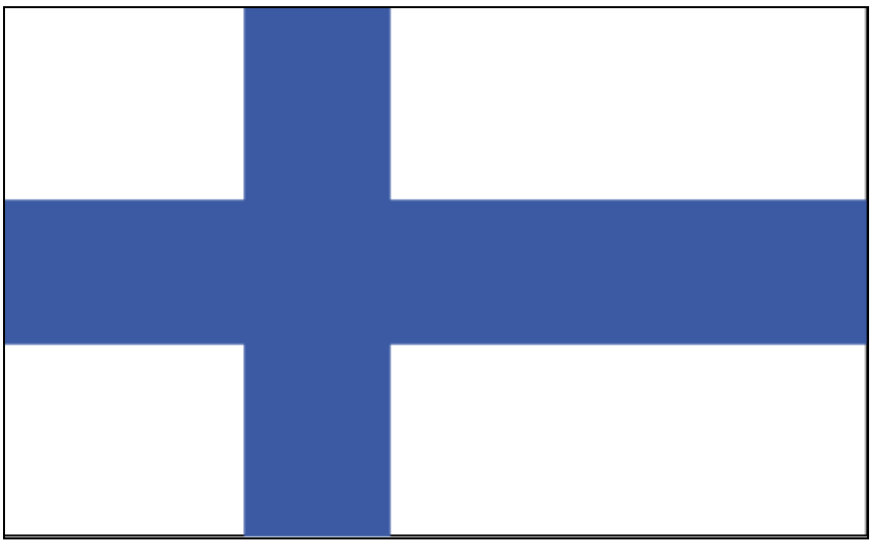

Finlande

Pour chacun des drapeaux, définis l'aire occupée par chacune des couleurs, puis donnes-en la proportion par rapport à l'aire du drapeau.

Etablis la proportion moyenne de chacune des couleurs, puis sur la base de ces valeurs, construis un drapeau.

Variante :

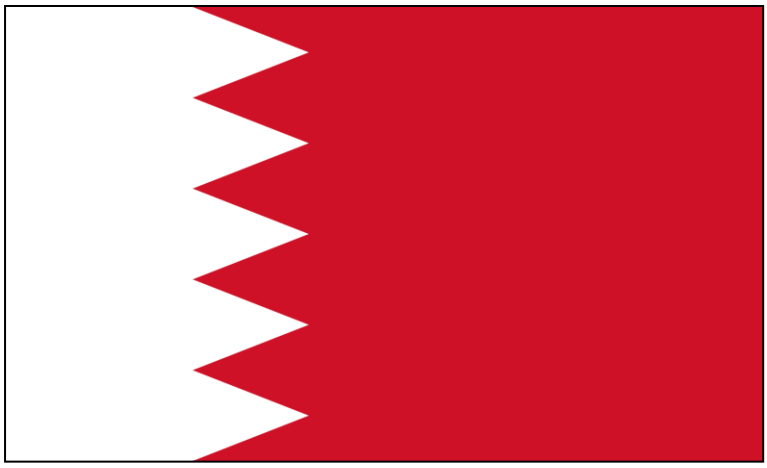

Bahrein

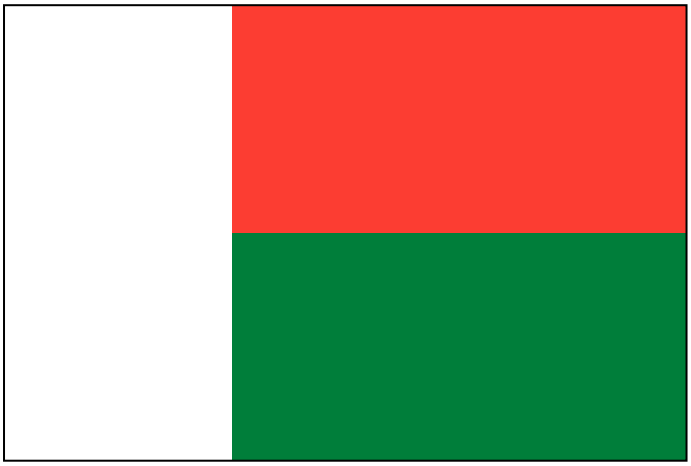

Madagascar

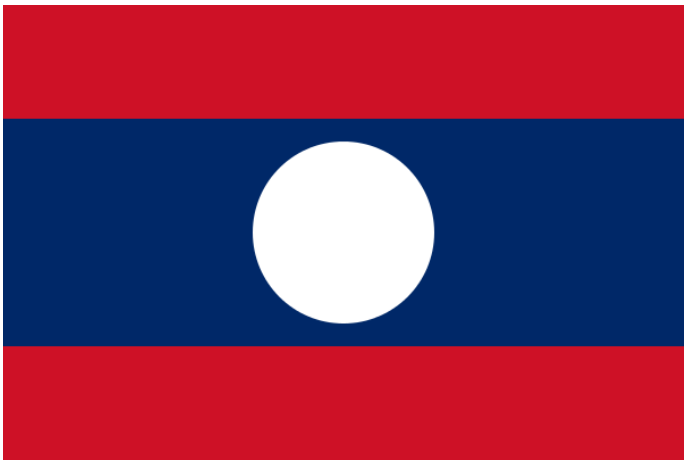

Laos

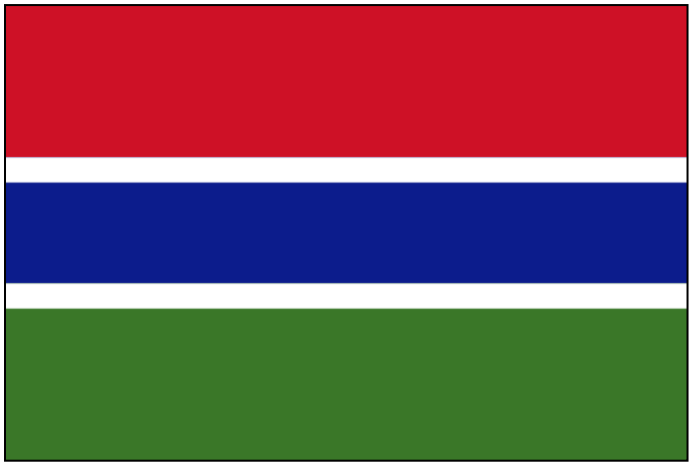

Gambie

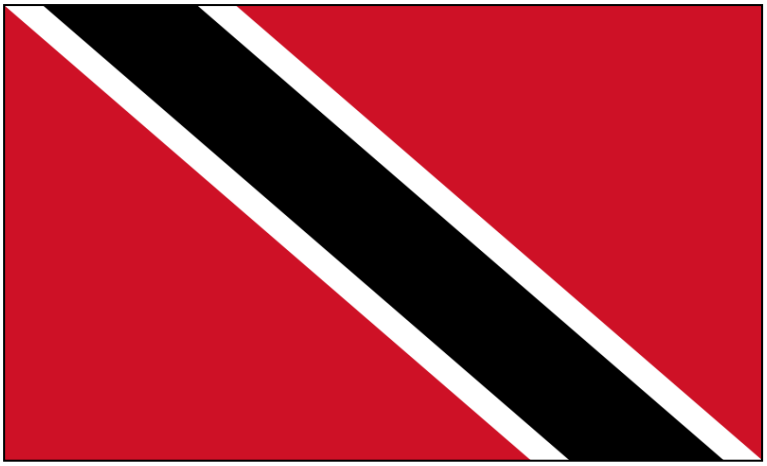

Trinité-et-Tobago

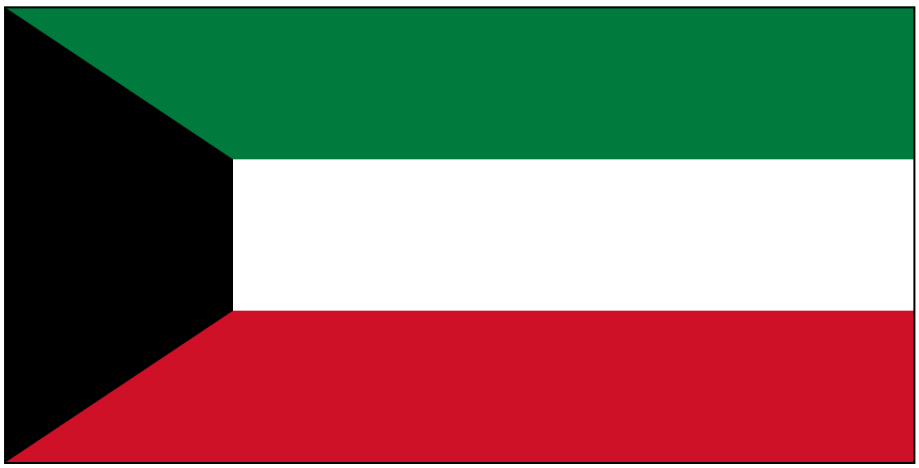

Koweit