CE2

GRANDEUR ET MESURE

HEURE ET MINUTES

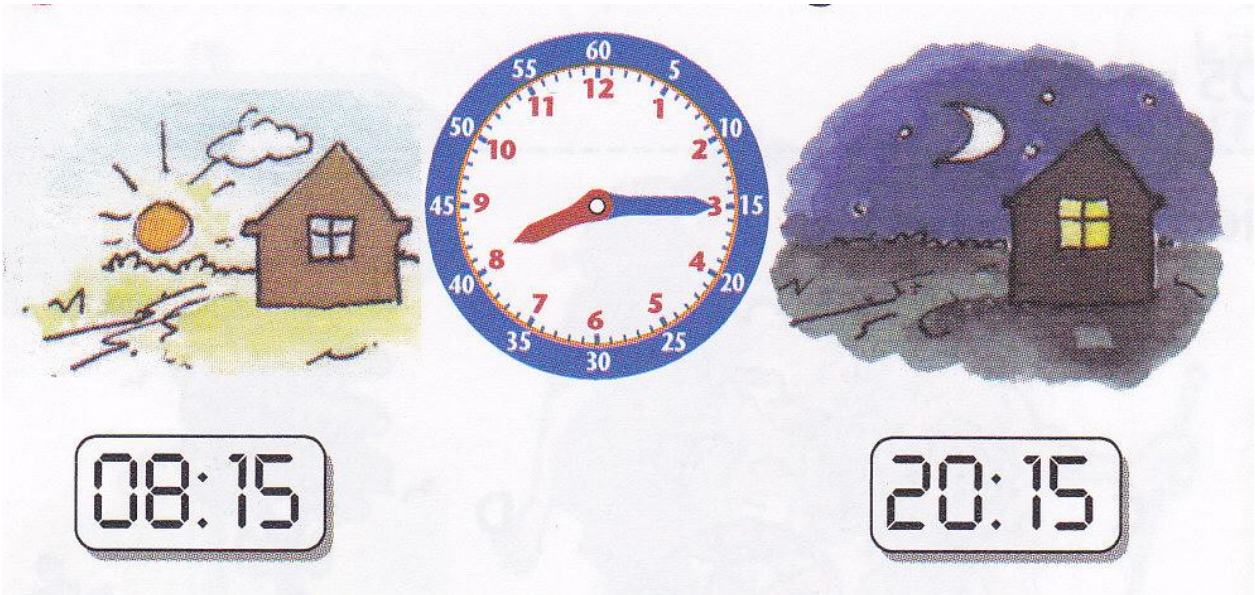

A RETENIR

Une journée fait **24 heures**. C'est **la petite aiguille** qui marque les heures. Elle tourne dans la journée **24 fois.**

©chezdavid.eklablog.com

CE2

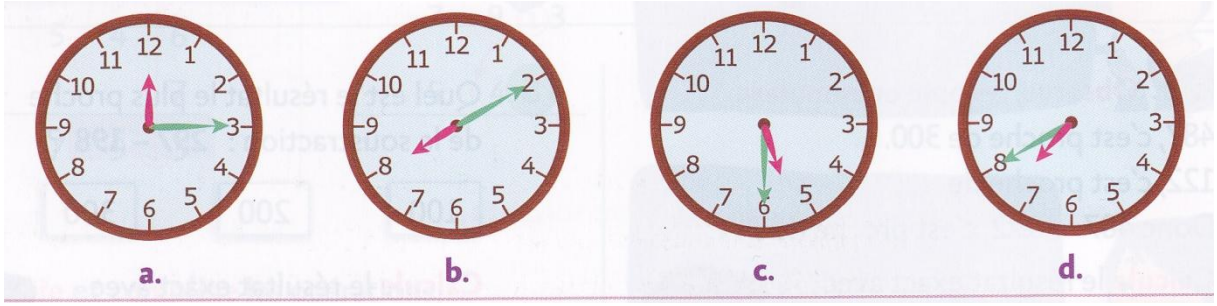

M15a

Ecris l'heure représentée par chaque horloge, le matin et l'après-midi.

MATIN

.... H	.... H	.... H	.... H ....

APRES-MIDI

.... H	.... H	.... H	.... H ....

©chezdavid.eklablog.com

CE2

GRANDEUR ET MESURE

HEURE ET MINUTES

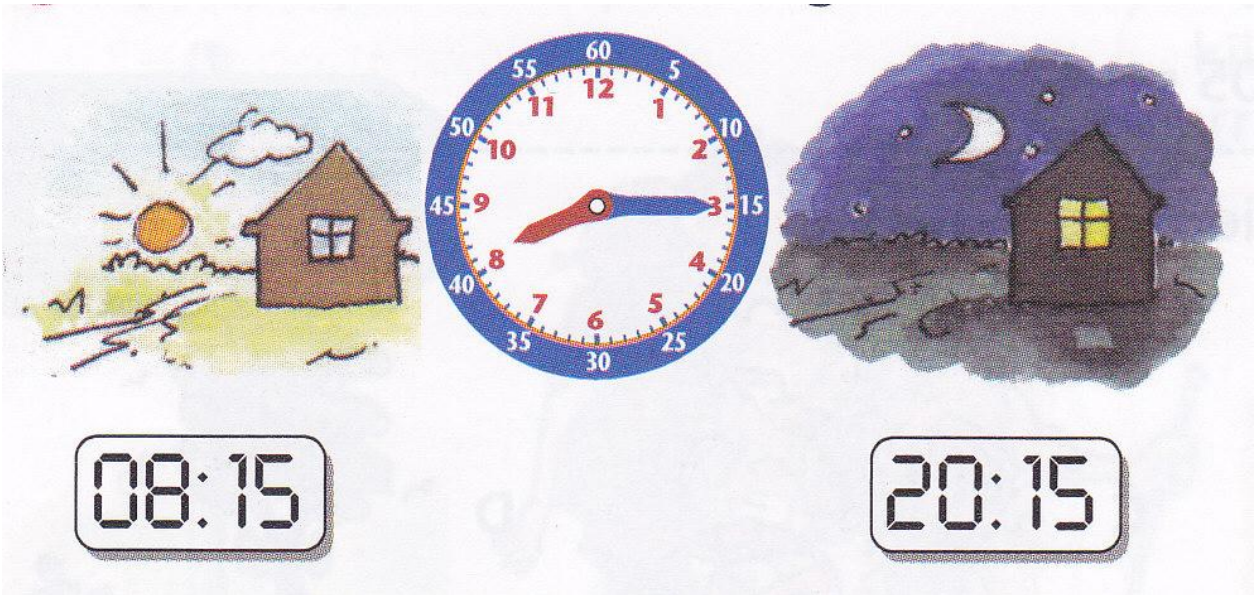

A RETENIR

Une journée fait **24 heures**. C'est **la petite aiguille** qui marque les heures. Elle tourne dans la journée **24 fois.**

©chezdavid.eklablog.com

CE2

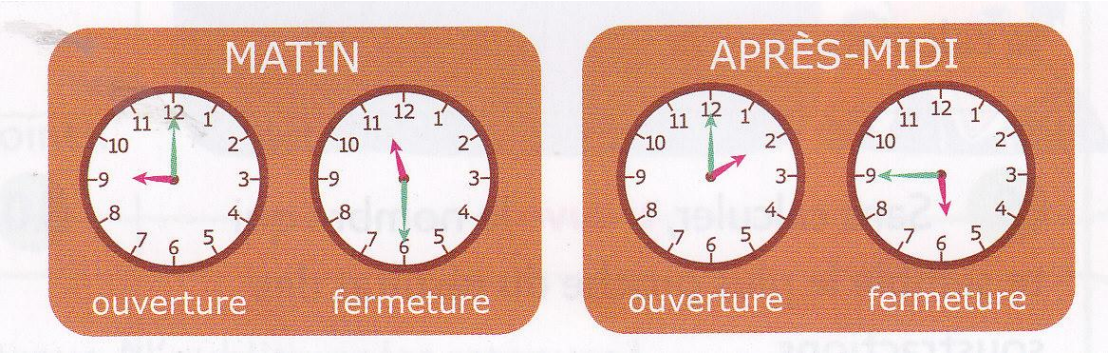

M15b

Indique les heures d'ouverture et de fermeture de la bibliothèque le matin et l'après-midi

Heures d'ouverture

MATIN

.... H ....

APRES-MIDI

.... H ....

Heures de fermeture

MATIN

.... H ....

APRES-MIDI

.... H ....

©chezdavid.eklablog.com