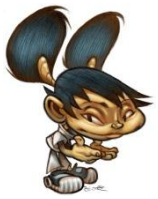

Dénombrer une collection (2)

N

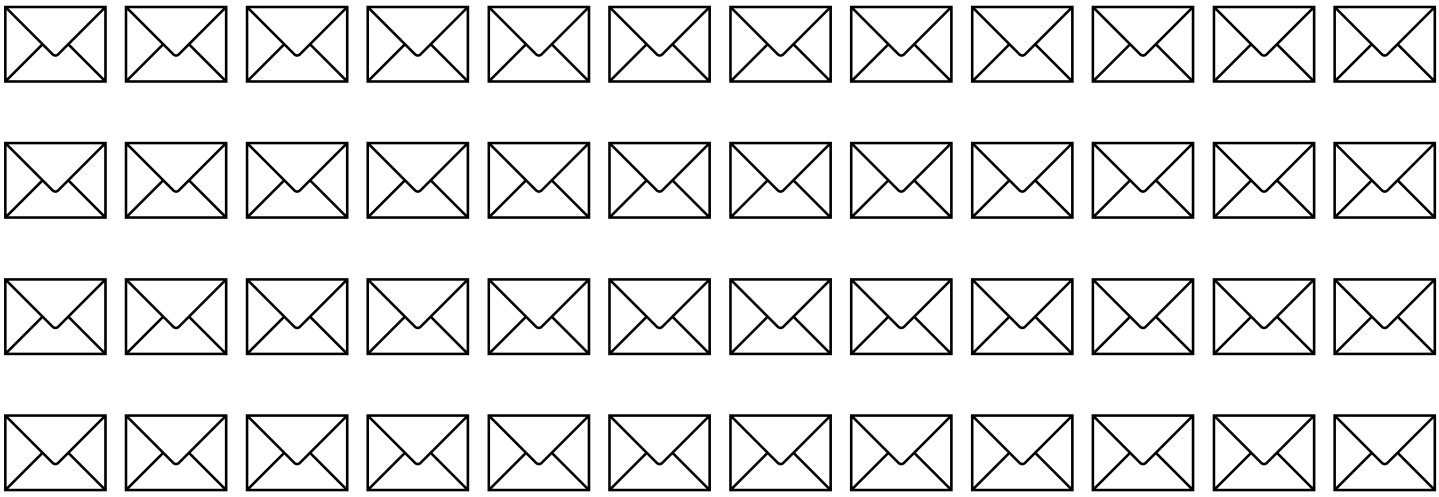

Je peux écrire : 4 dizaines et 8 unités

4 d et 8 u

10 + 10 + 10 + 10 + 8 = 48

40 + 8 = 48

À ton tour !

Complète :

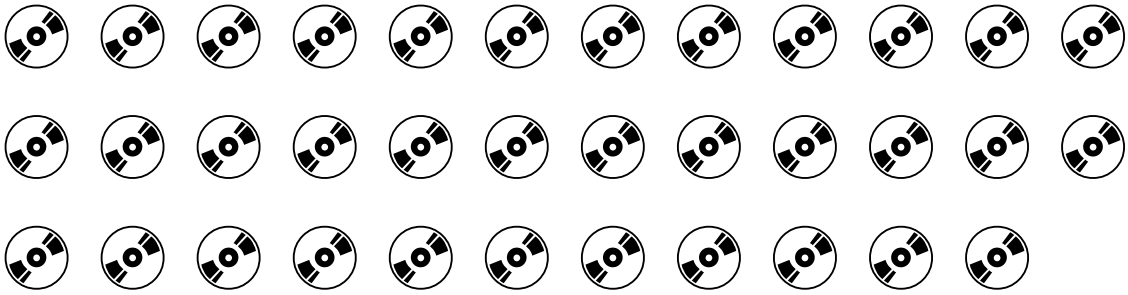

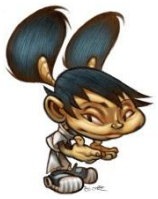

..... dizaines et ..... unités

..... d et ..... u

..... = ...

..... + ... = ...

Dénombrer une collection (2)

N

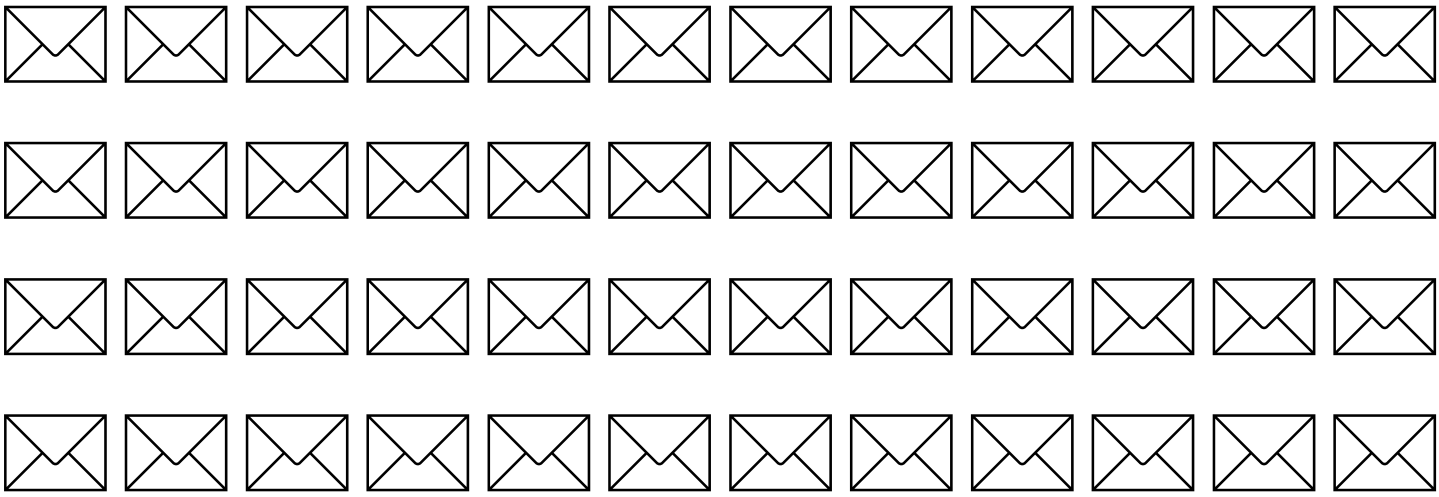

Je peux écrire : 4 dizaines et 8 unités

4 d et 8 u

10 + 10 + 10 + 10 + 8 = 48

40 + 8 = 48

À ton tour !

Complète :

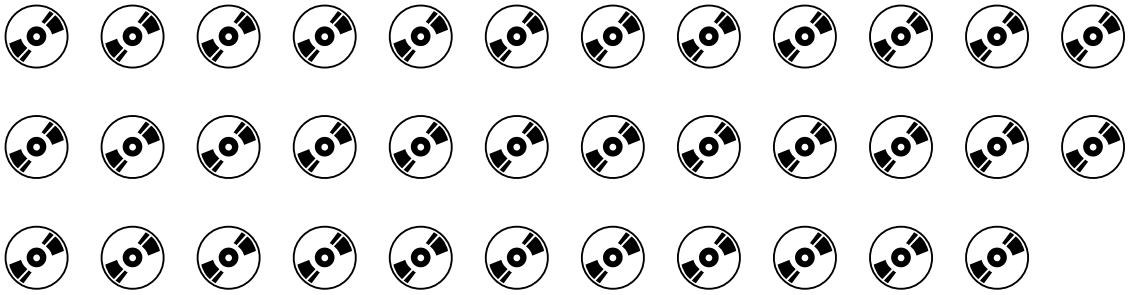

..... dizaines et ..... unités

..... d et ..... u

..... = ...

..... + ... = ...