Prénom : _____

Combien y a-t-il de tigres sur chaque ligne ?

1. 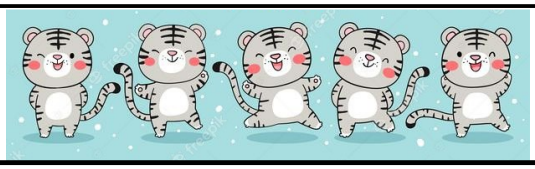

2. 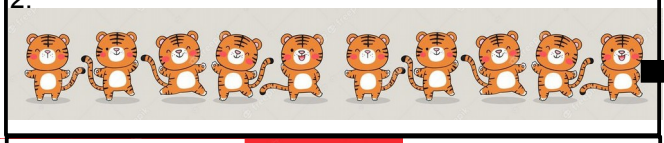

3. 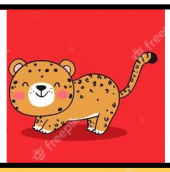

4. 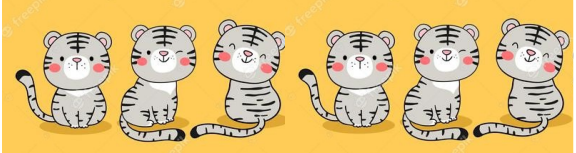

5. 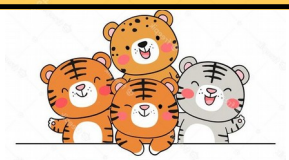

6. 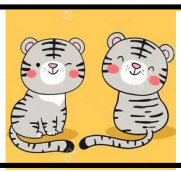

7. 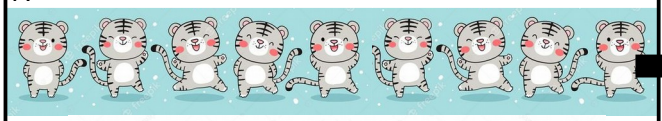

8. 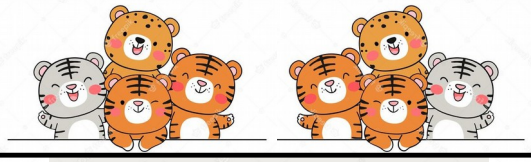

9. 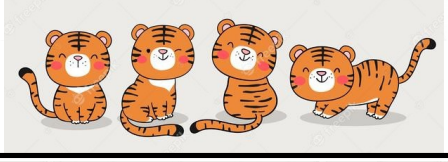

10. 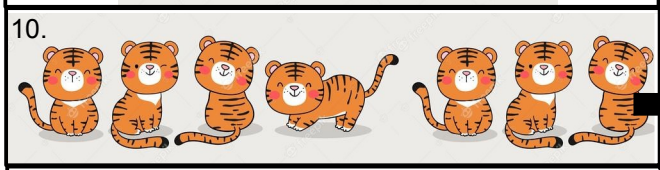

11. 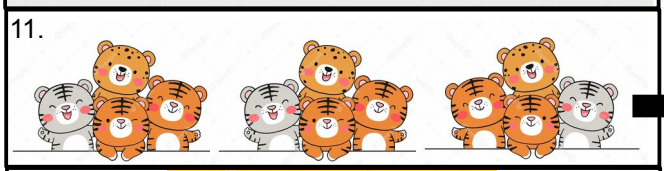

12. 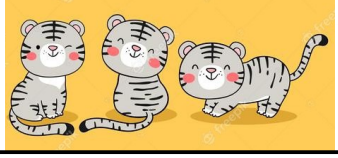

© Helgé 2021 sur helgeblog.eklablog.com