Mes défis mathématiques

décembre 2019

lundi	mardi	mercredi	jeudi	vendredi	samedi	dimanche
						1
2	3	4	5	6	7	8
9	10	11	12	13	14	15
16	17	18	19	20	21	22
23	24	25	26	27	28	29
30	31					

@Lollie

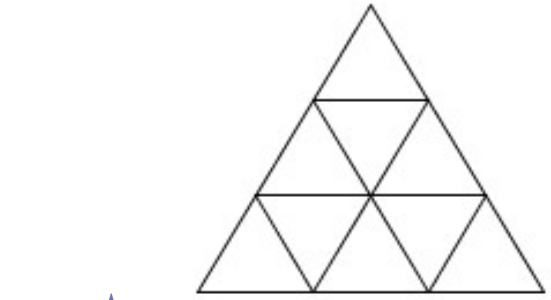

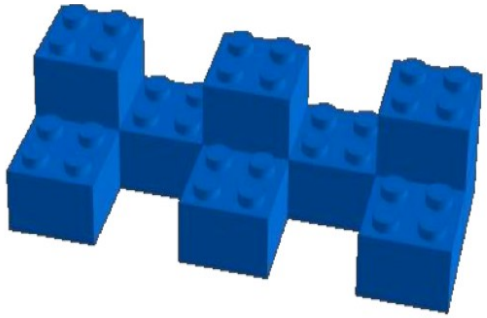

Dans le cartable de Joan,
il y a 3 cahiers et 5 livres.
Combien d'objets sont dans le cartable de Joan ?

Calcule :

10 + 2 =
10 + 5 – 2 =
5 + 4 – 1 =

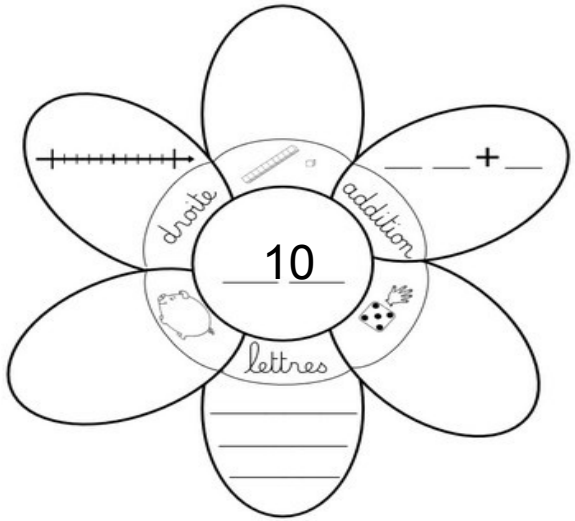

Quel est le nombre qui a 2 dizaines et 5 unités ?

d	u

@Lollie

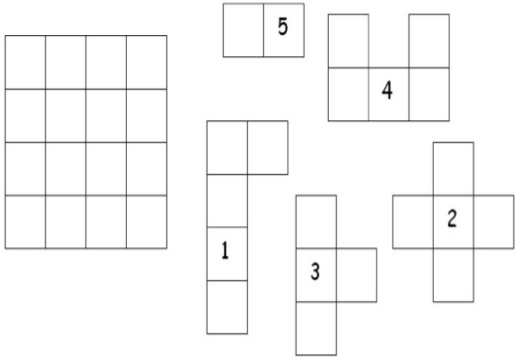

Voici un carré et des pièces de puzzle :

On peut remplir le carré avec 4 pièces seulement. Il y a une pièce en trop...

Quelle forme est l'intruse ?

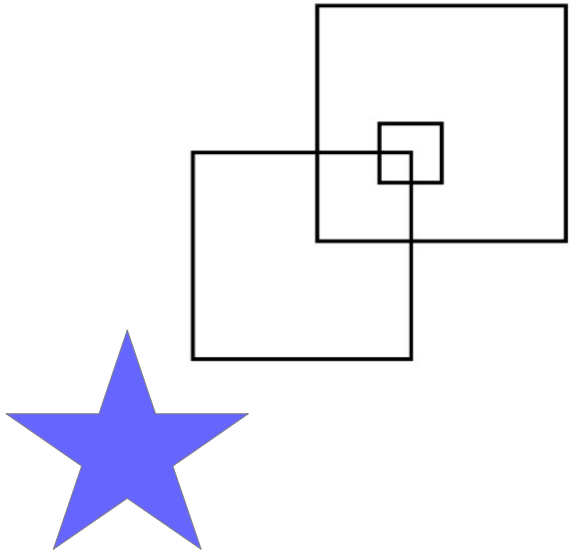

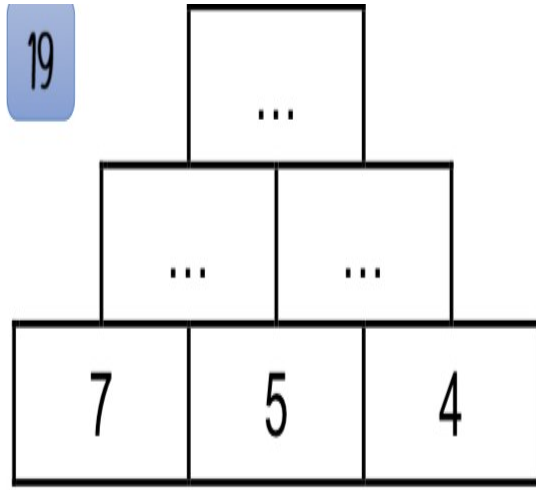

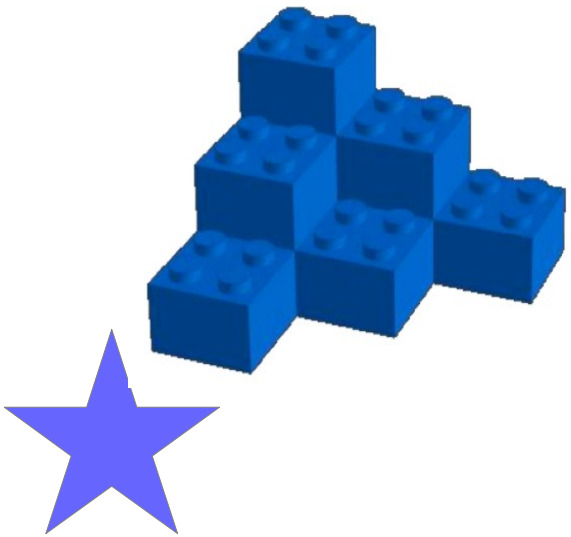

4			3
1	3		
		2	
2		3	4

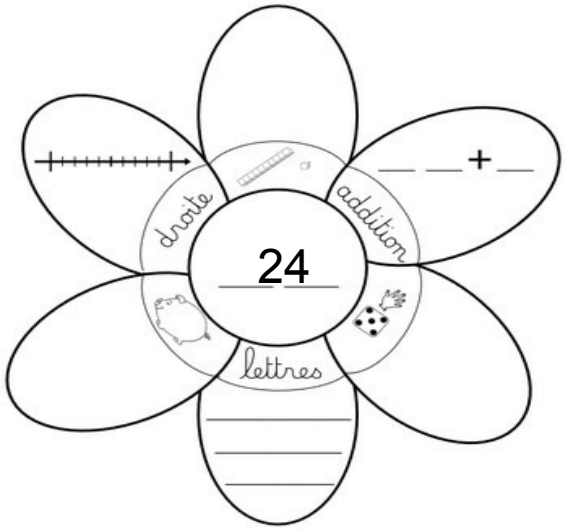

@Lollie