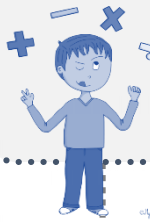

Evaluation de rentrée

CP

Mathématiques

Date :

Prénom :

1

Compte les étoiles et inscris le nombre dans la case.

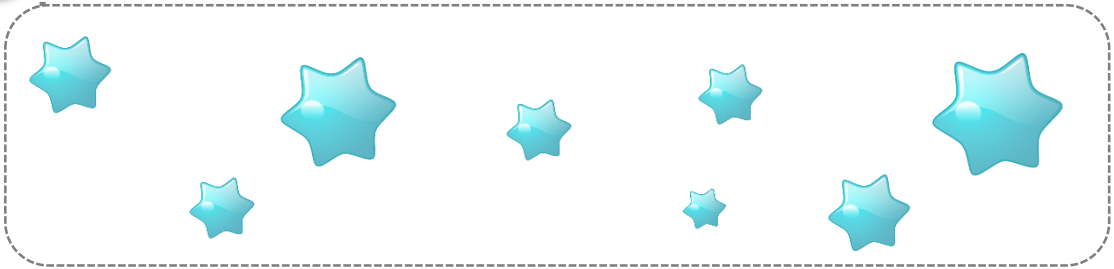

Compte les glaces et inscris le nombre dans la case.

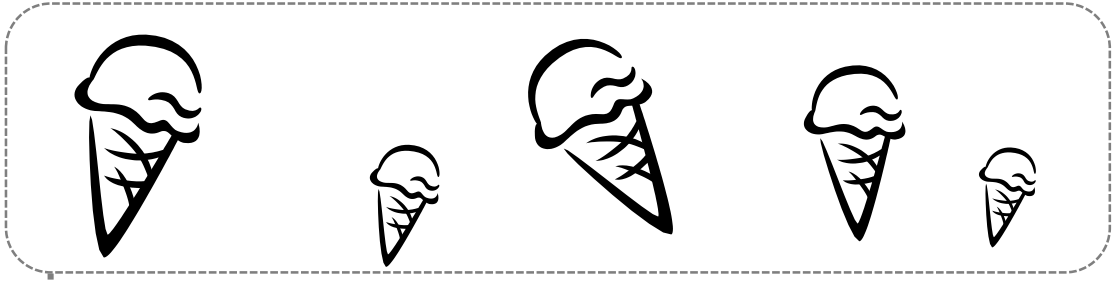

Compte les ronds et inscris le nombre dans la case.

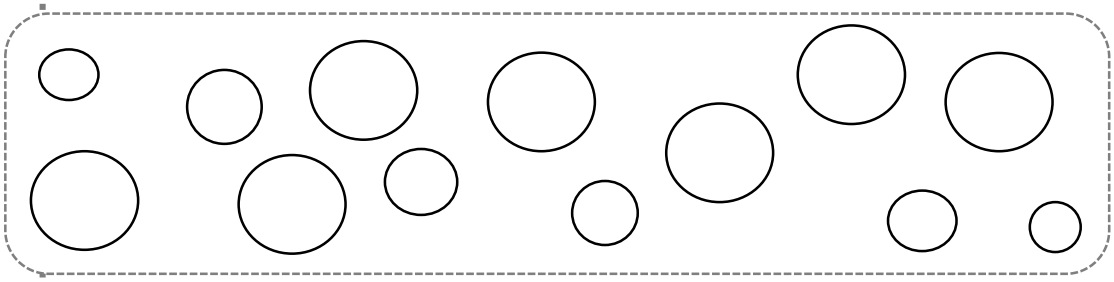

Compte les lunes et inscris le nombre dans la case.

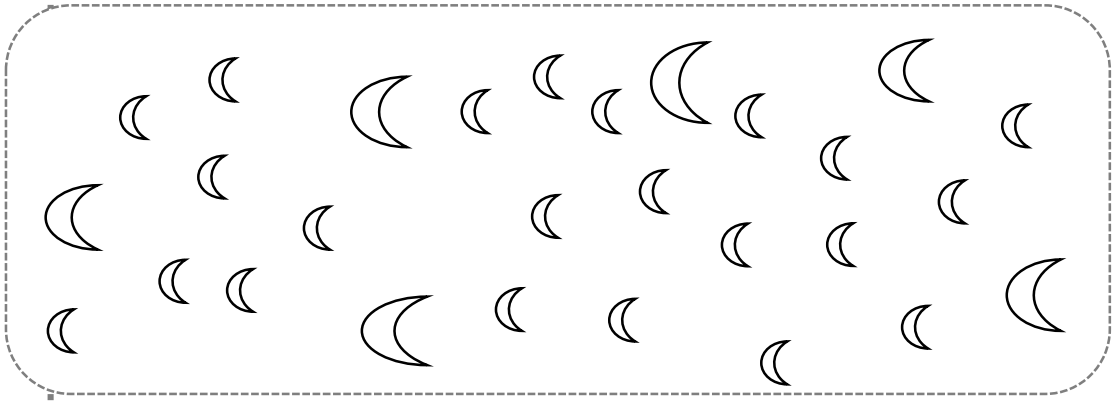

Sanleane.fr

2 **Entoure** les nombres de la couleur demandée.

	6	15	9	2	12
	11	20	3	7	1
	4	14	17	4	3
	28	25	20	29	22
	27	29	25	30	21

3 Tous les élèves auront-ils une balle ? **Entoure** la bonne réponse.

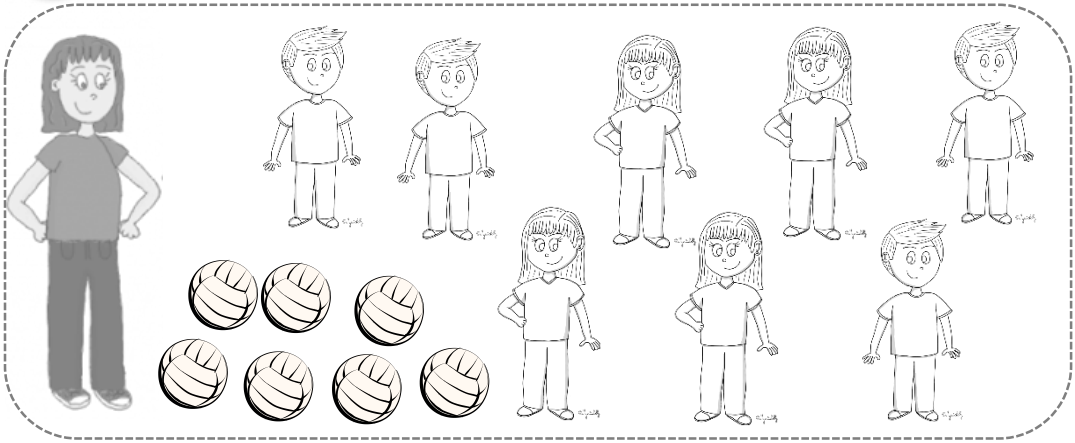

oui non

4 **Regarde** le modèle. **Colorie** en rouge la boite qui a autant d'étoiles que le modèle, en jaune, une qui a moins d'étoiles que le modèle, en bleu une qui a plus d'étoiles que le modèle.

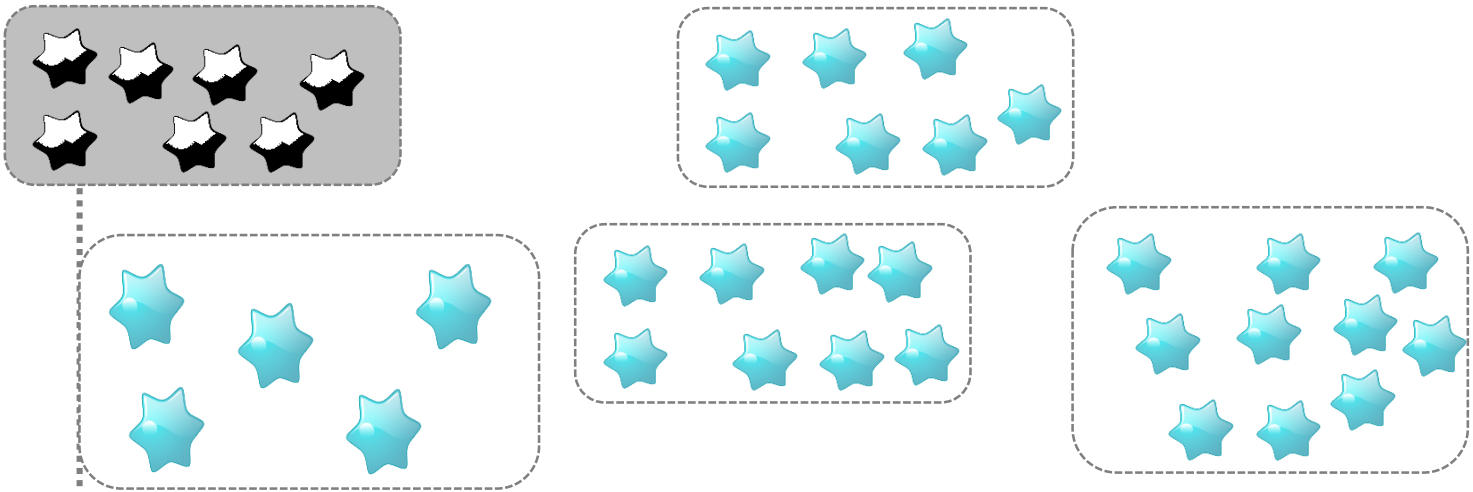

Sanleane.fr

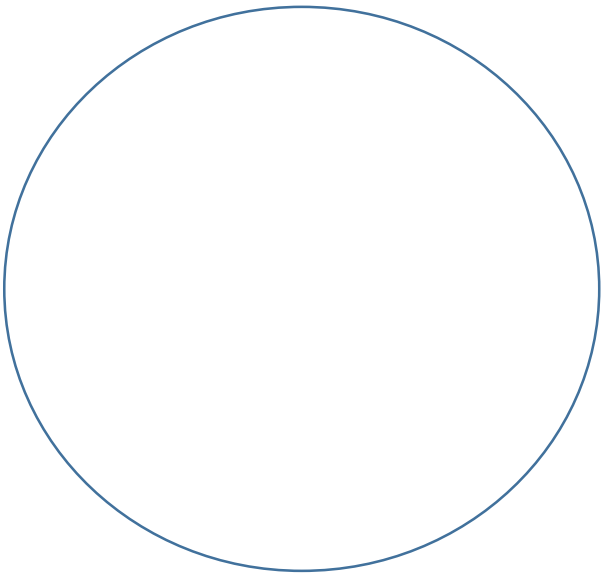

5 **Dessine** une croix à l'extérieur du cercle et un carré à l'intérieur.

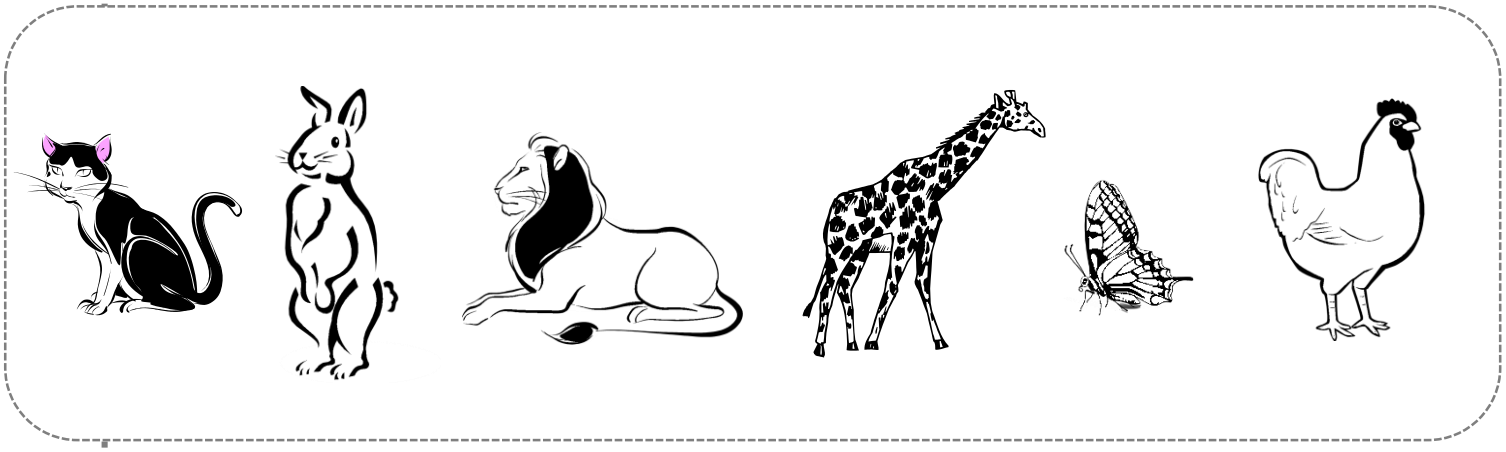

6 Ecoute et suis les consignes.
Colorie le premier animal.
Entoure l'animal qui est entre la girafe et le lapin.
Barre le dernier animal.
Fais un rond au-dessus du chat.
Fais un soleil sous le papillon. ».

Sanleane.fr

6 Reconnais ces formes géométriques :

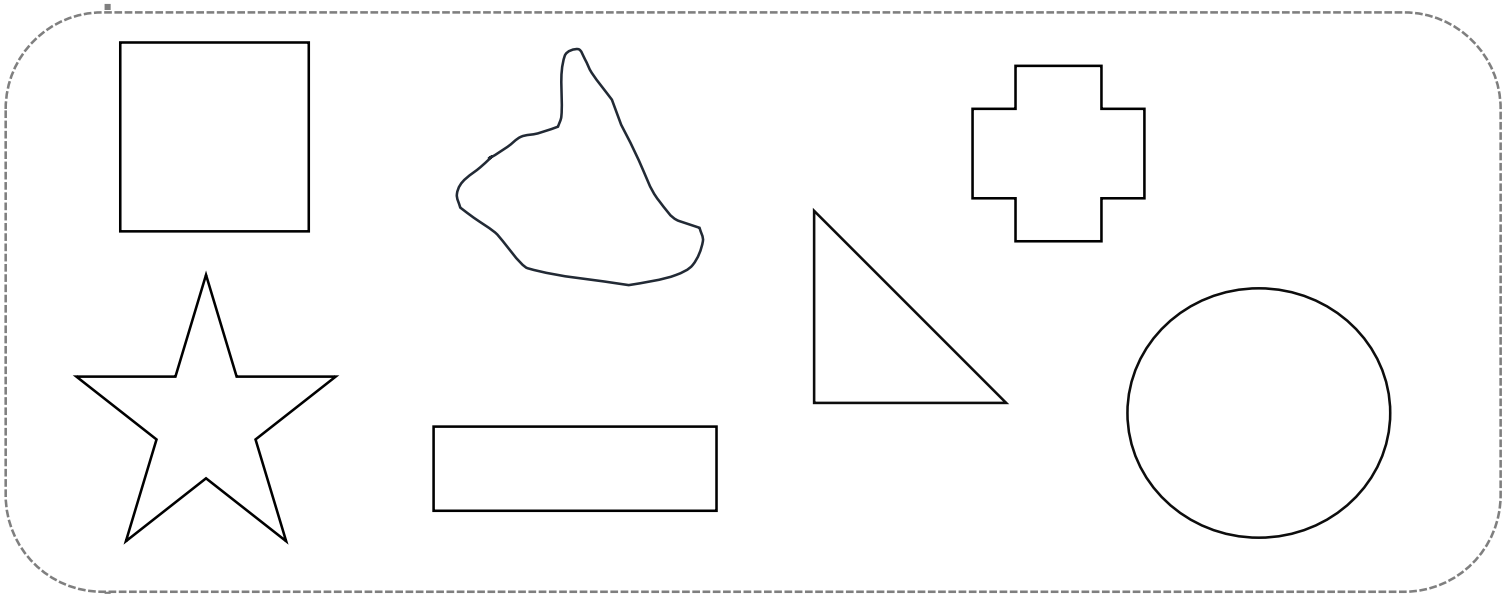

entoure le carré en rouge, le rectangle en bleu, le triangle en jaune et le cercle en vert.

Barre les formes intruses.

7 Relie la souris à son fromage :

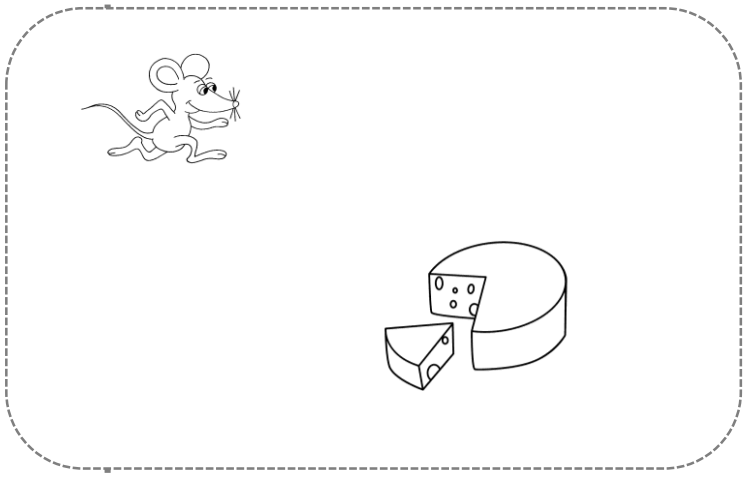

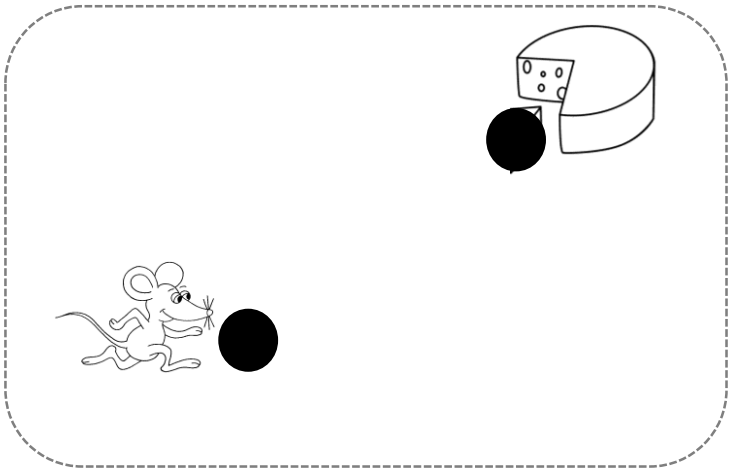

8 Poursuis les frises comme sur les modèles :

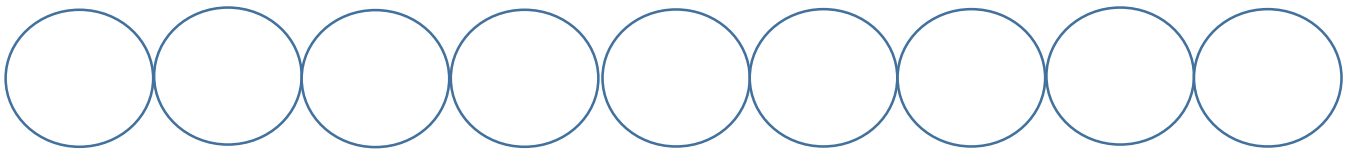

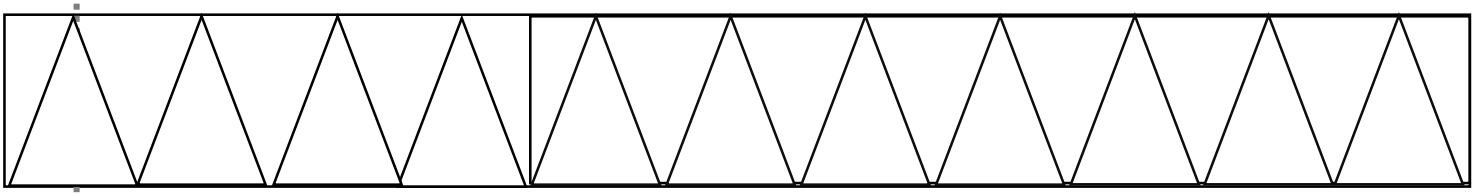