Prénom : …… Date :……..

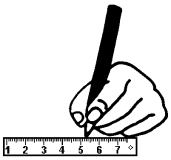

1.

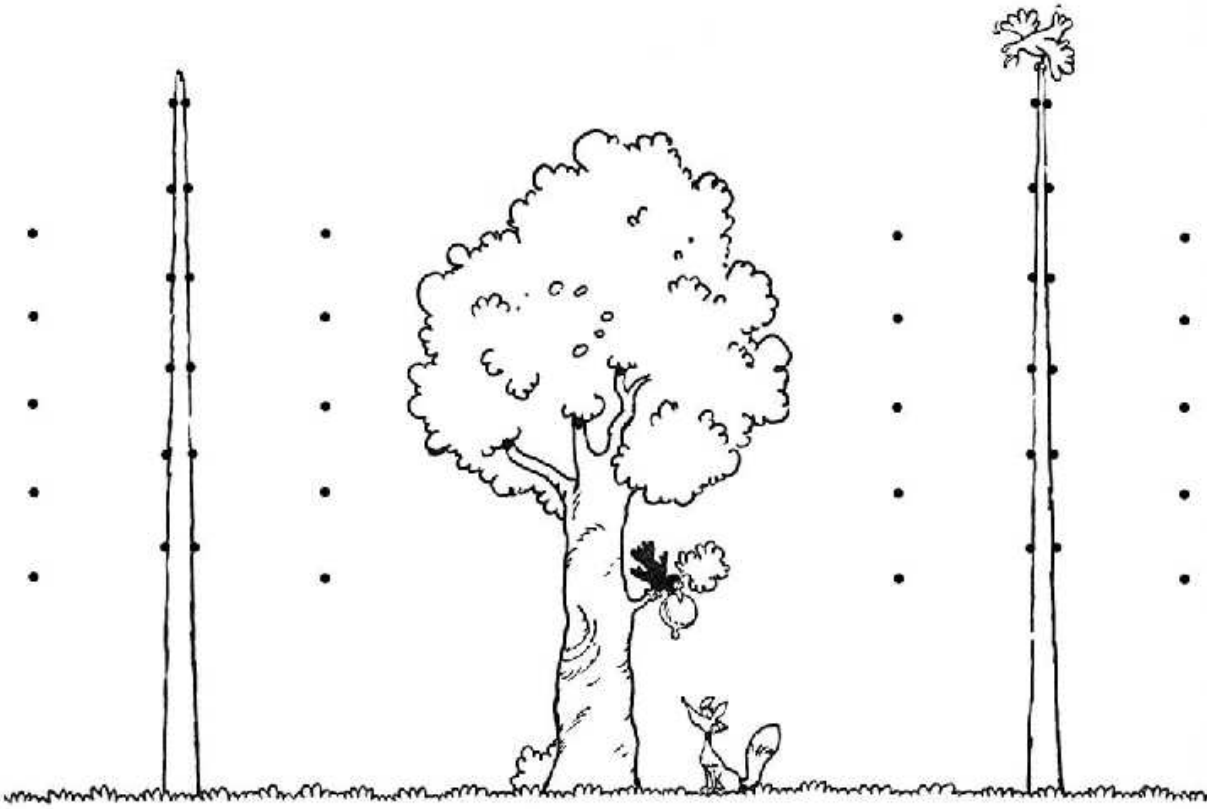

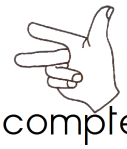

Trace les arbres, en suivant le modèle au tableau.

2. Compte et Complète les calculs comme Picbille

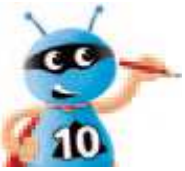 3 – 1 = …	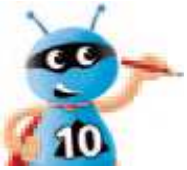 5 – 4 = …
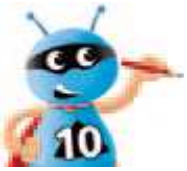 5 – 2 = …	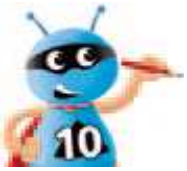 4 – 3 = …
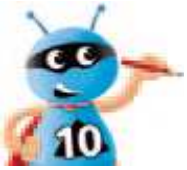 4 – 4 = …	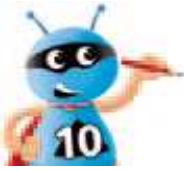 2 – 1 = …

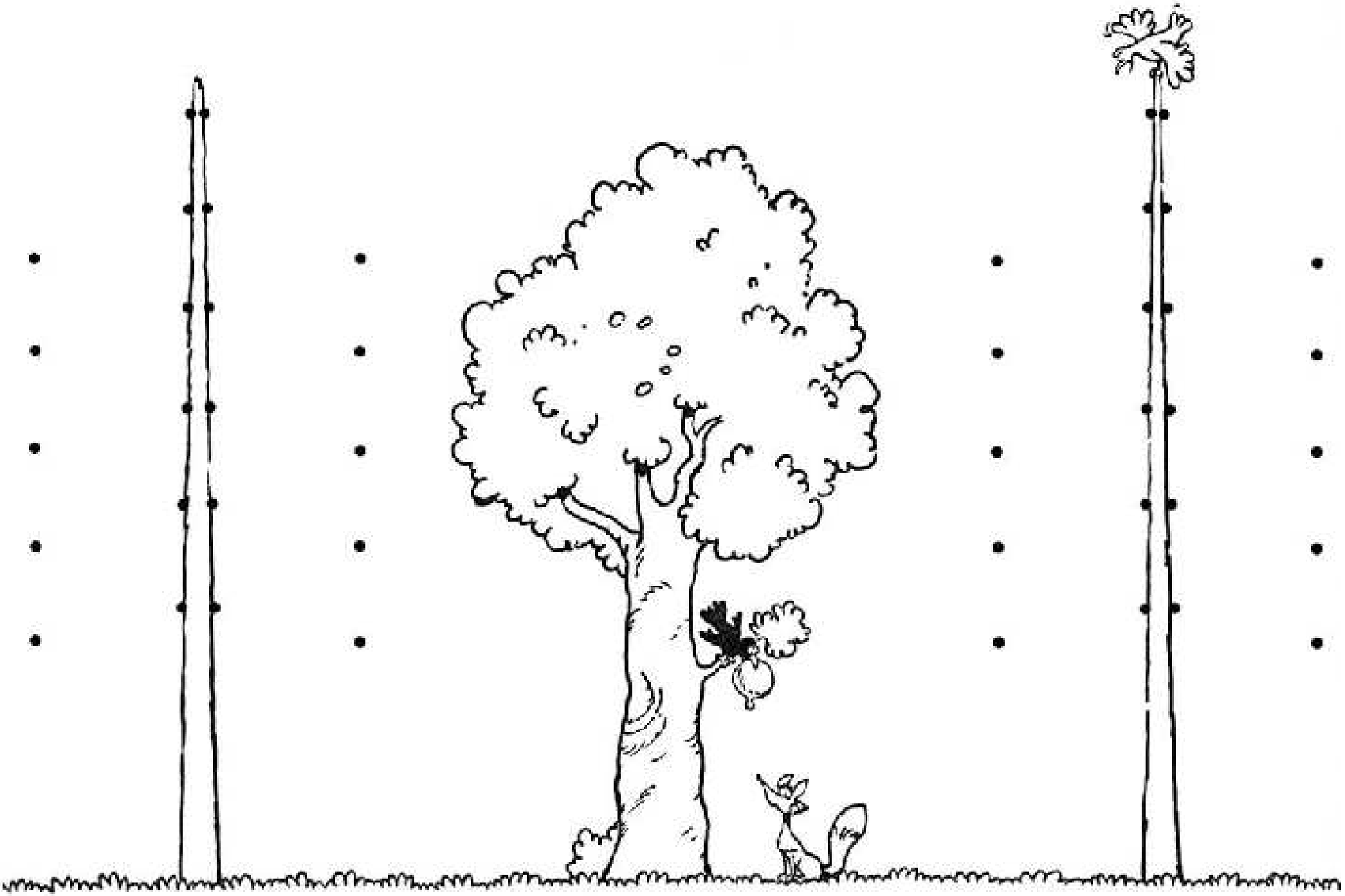