Math : constriction du nombre

Prénom : .....

le nombre vedette est...

15

écris

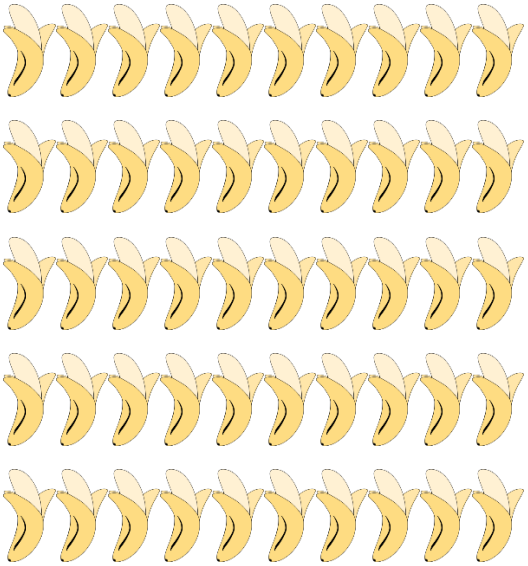

Entoure un paquet d'autant de bananes que le nombre de la semaine

Dessine le nombre de la semaine en utilisant des barres pour les dizaines et des carrés pour les unités

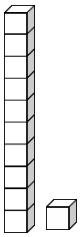

Complète les zones du tableau des cents colorées

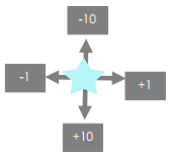

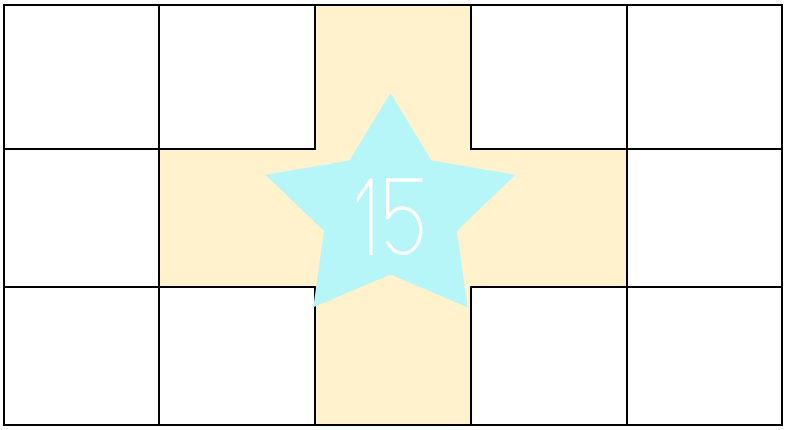

nicolenipapier.eklablog.com