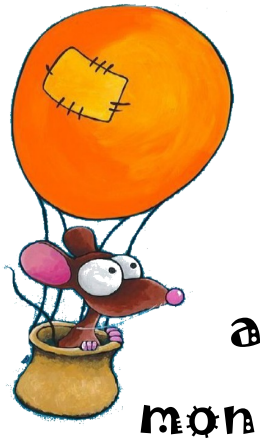

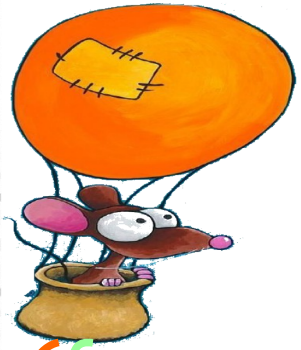

Où arrive mon ballon ?

Nurvero

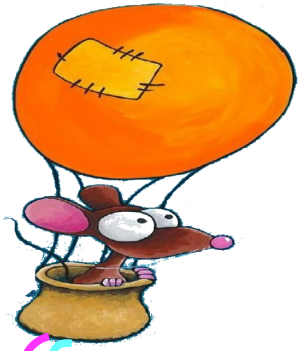

0

1 de moins que 1

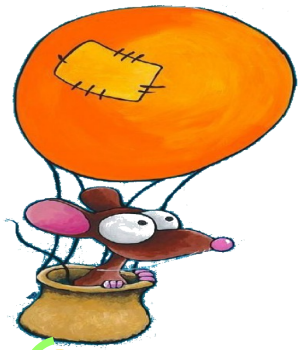

1

2 de moins que 3

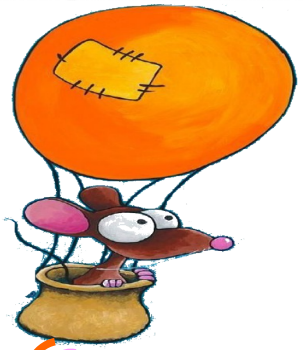

2

2 de plus que 0

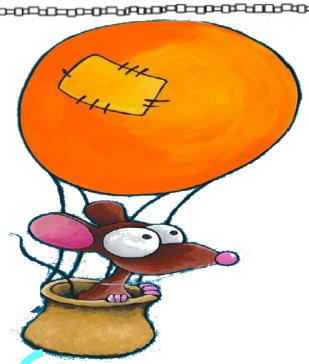

3

1 de plus que 2

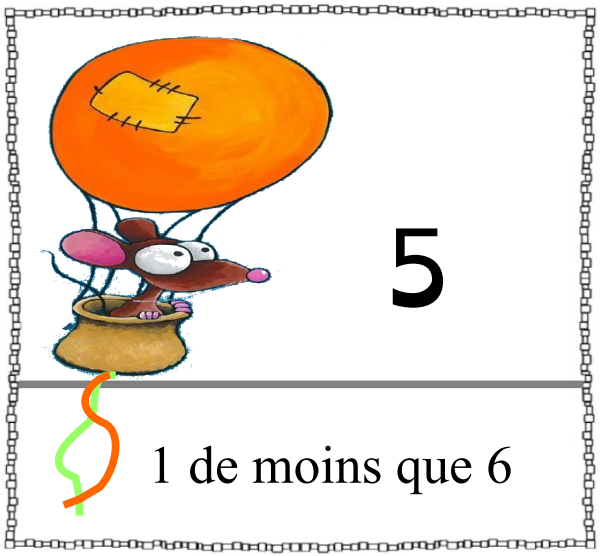

4

1 de moins que 5

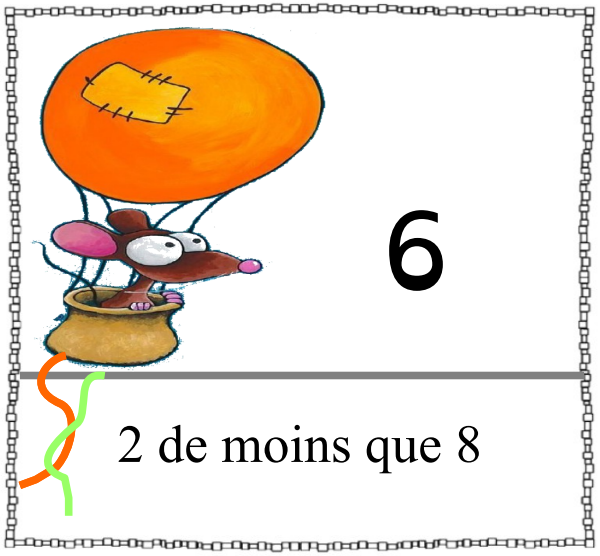

5
1 de moins que 6

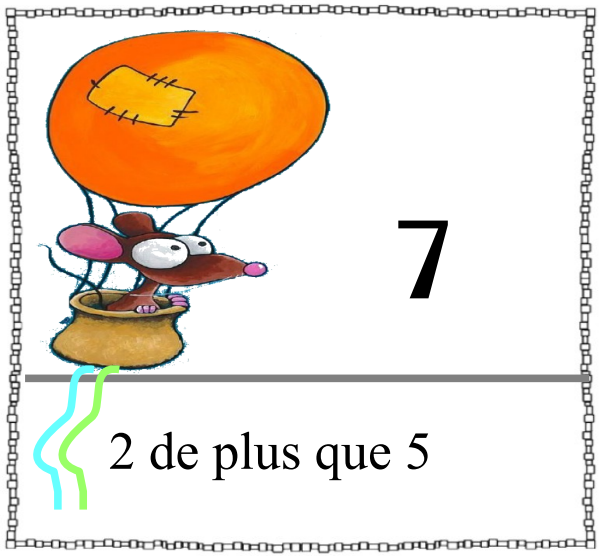

6
2 de moins que 8

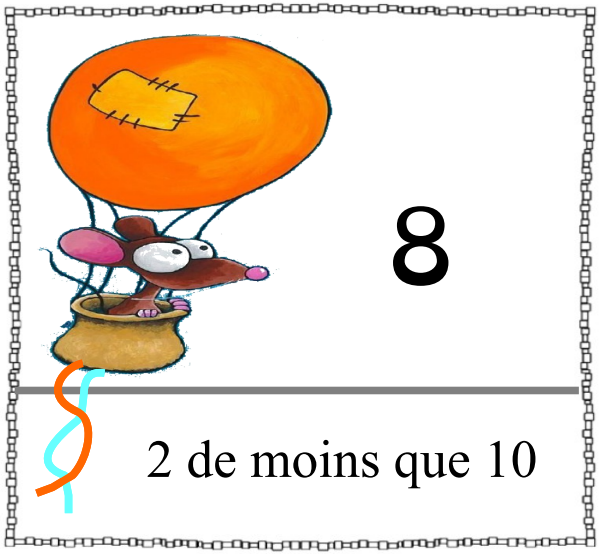

7
2 de plus que 5

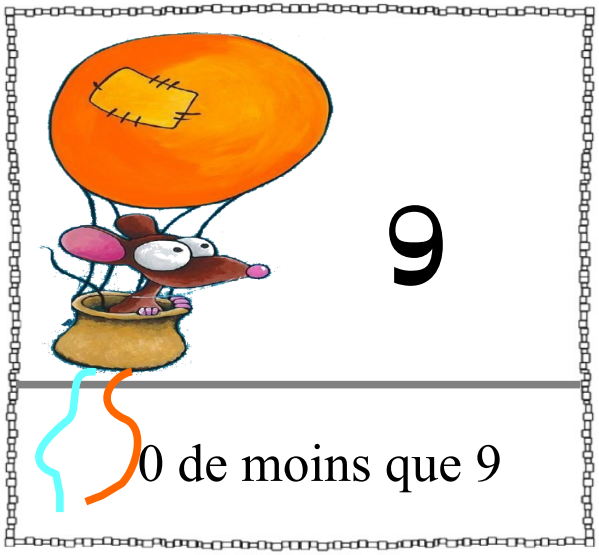

8
2 de moins que 10

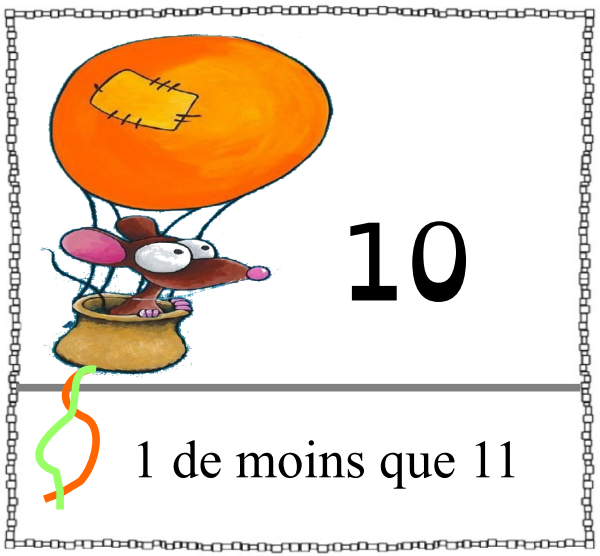

9
0 de moins que 9

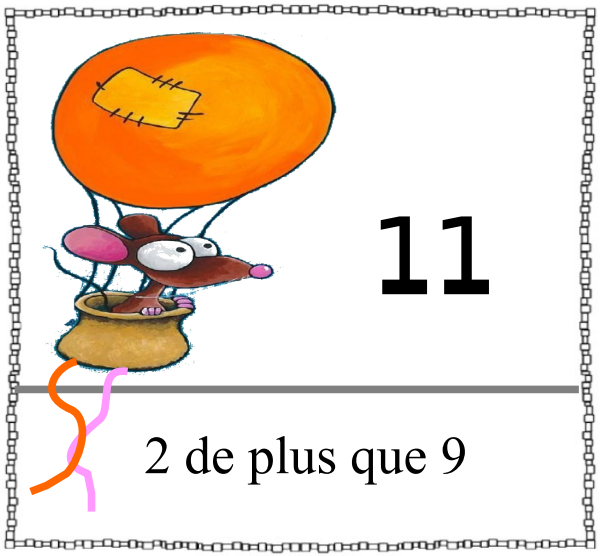

10
1 de moins que 11

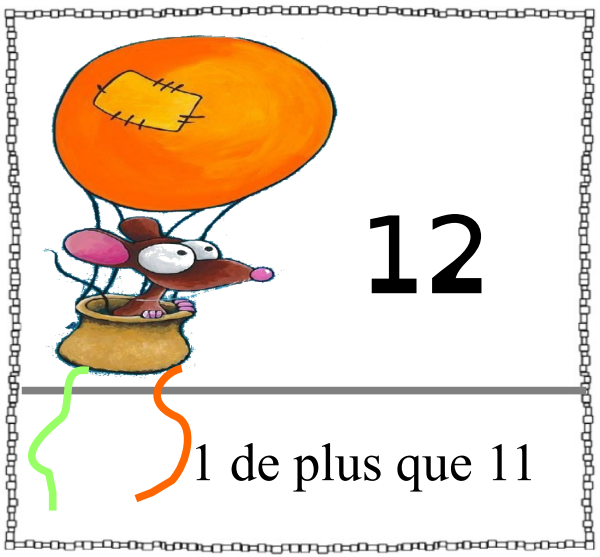

11
2 de plus que 9

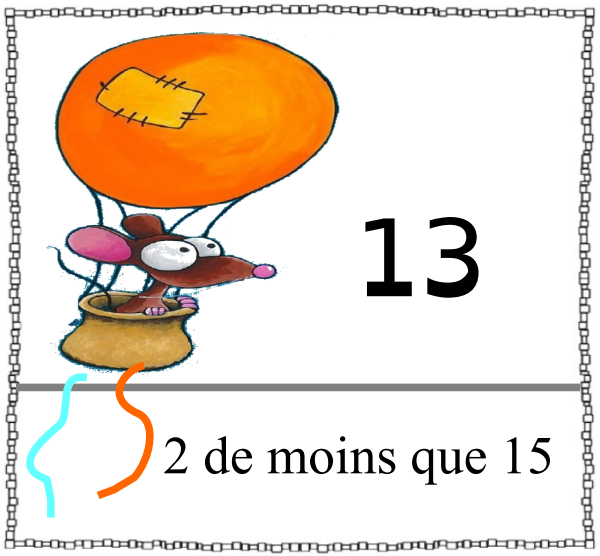

12
1 de plus que 11

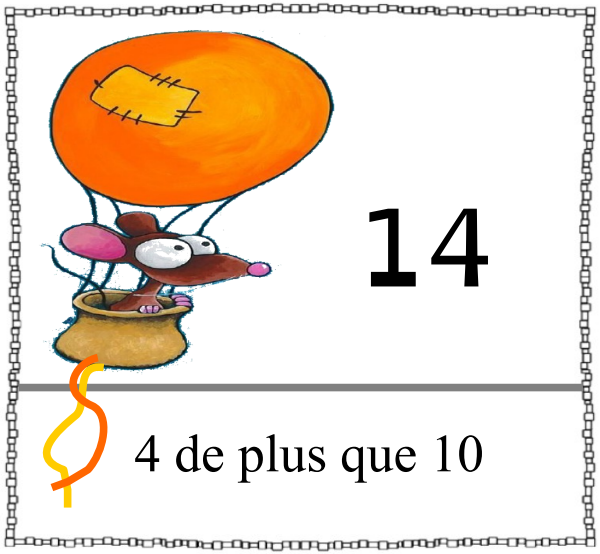

13
2 de moins que 15

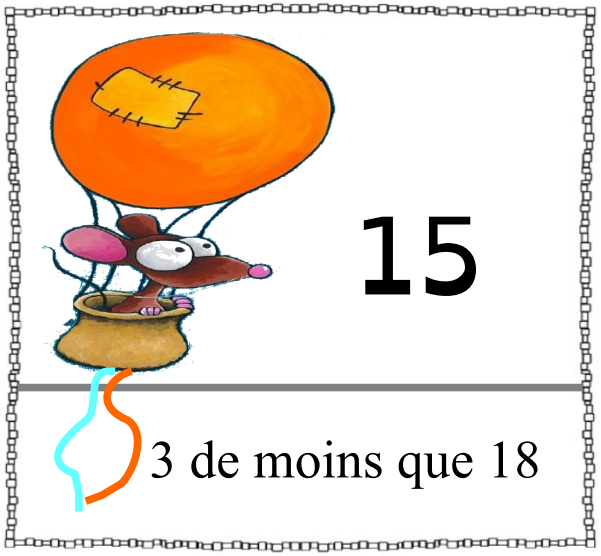

14
4 de plus que 10

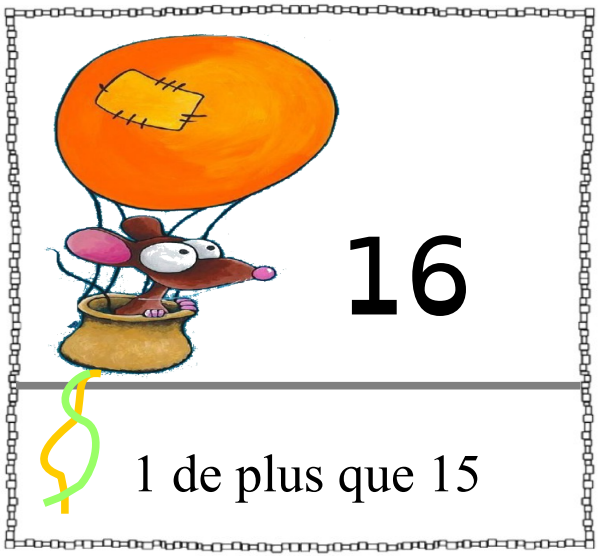

15
3 de moins que 18

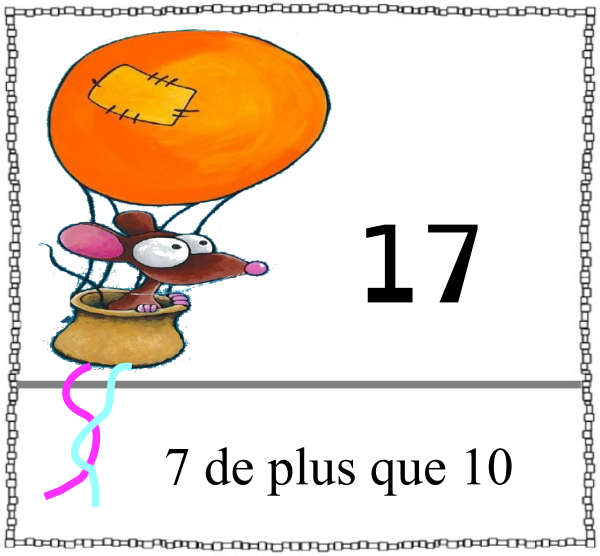

16
1 de plus que 15

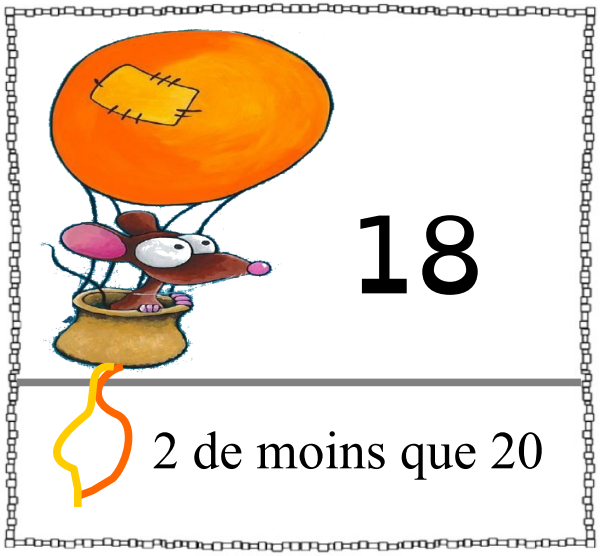

17
7 de plus que 10

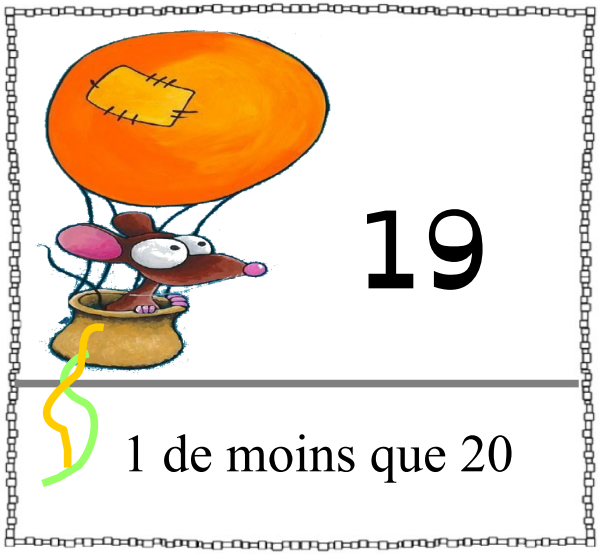

18
2 de moins que 20

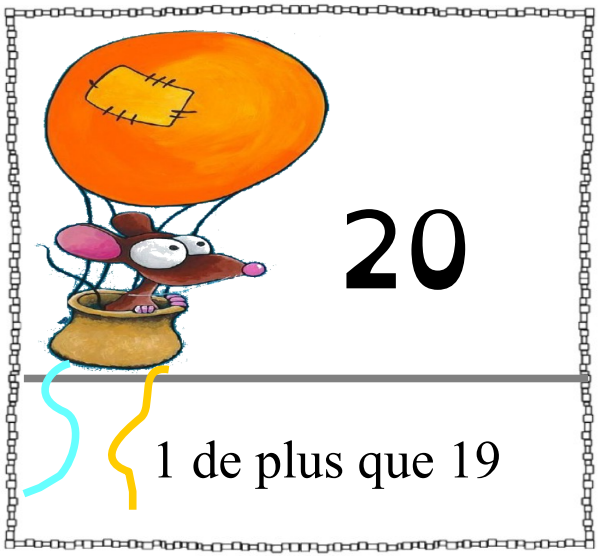

19
1 de moins que 20

20
1 de plus que 19