2^{6}

MATHEMATIQUES

Résolution de problèmes

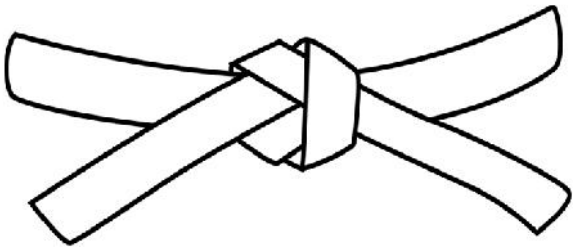

Niveau 2

1

Léo a 16 billes en tout avec lui. Il en a 11 dans sa poche gauche.

Combien de billes sont dans la poche droite ?

?

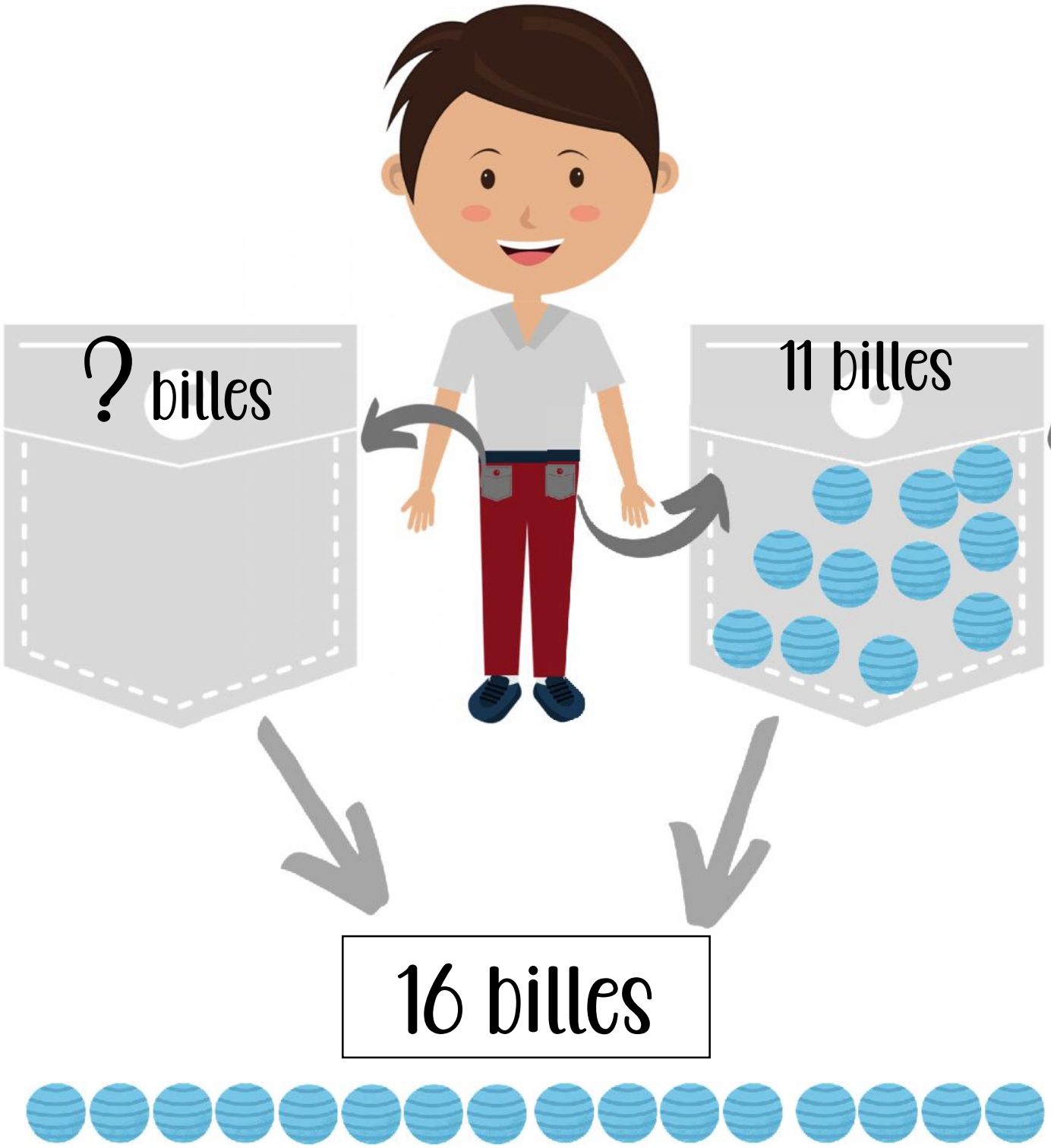

Niveau 2

2

Une bande de papier rouge mesure 16 cm. Je lui rajoute un morceau de 13 cm.

Quelle est la longueur de la bande maintenant?

?

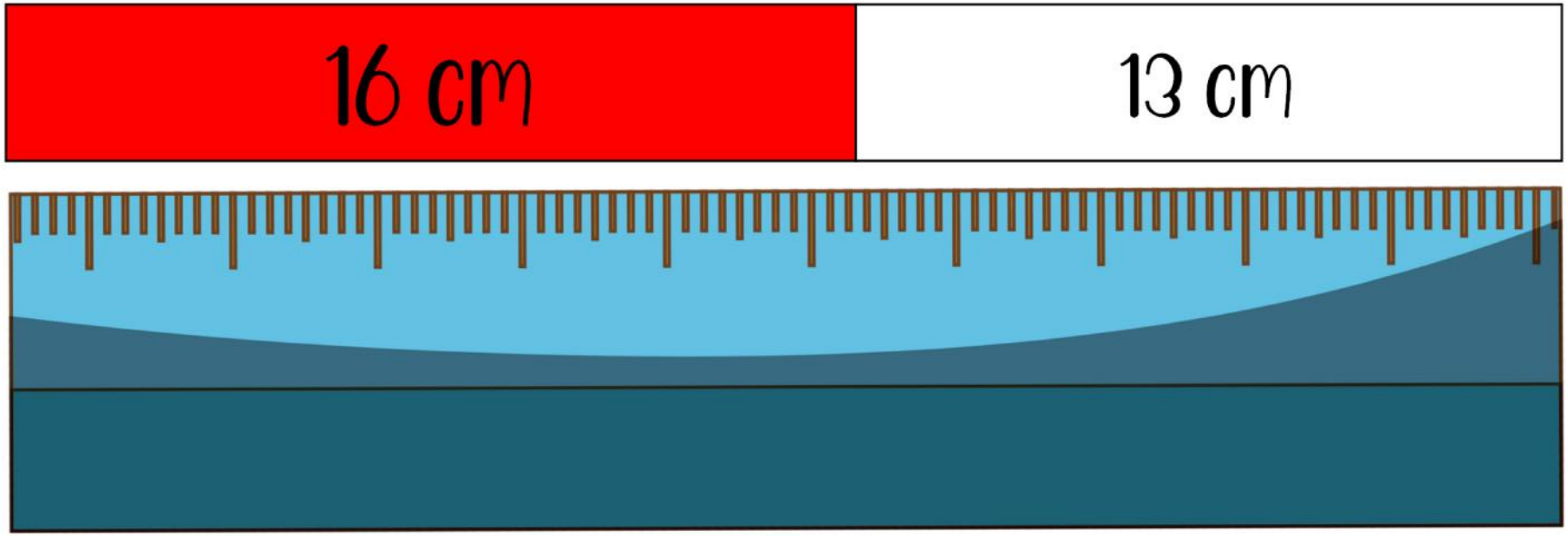

Niveau 2

3

Dans la cour de l'école il y a 13 garçons qui jouent. Je vois qu'il y a aussi 12 filles.

Combien y a-t-il d'élèves en tout ?

?

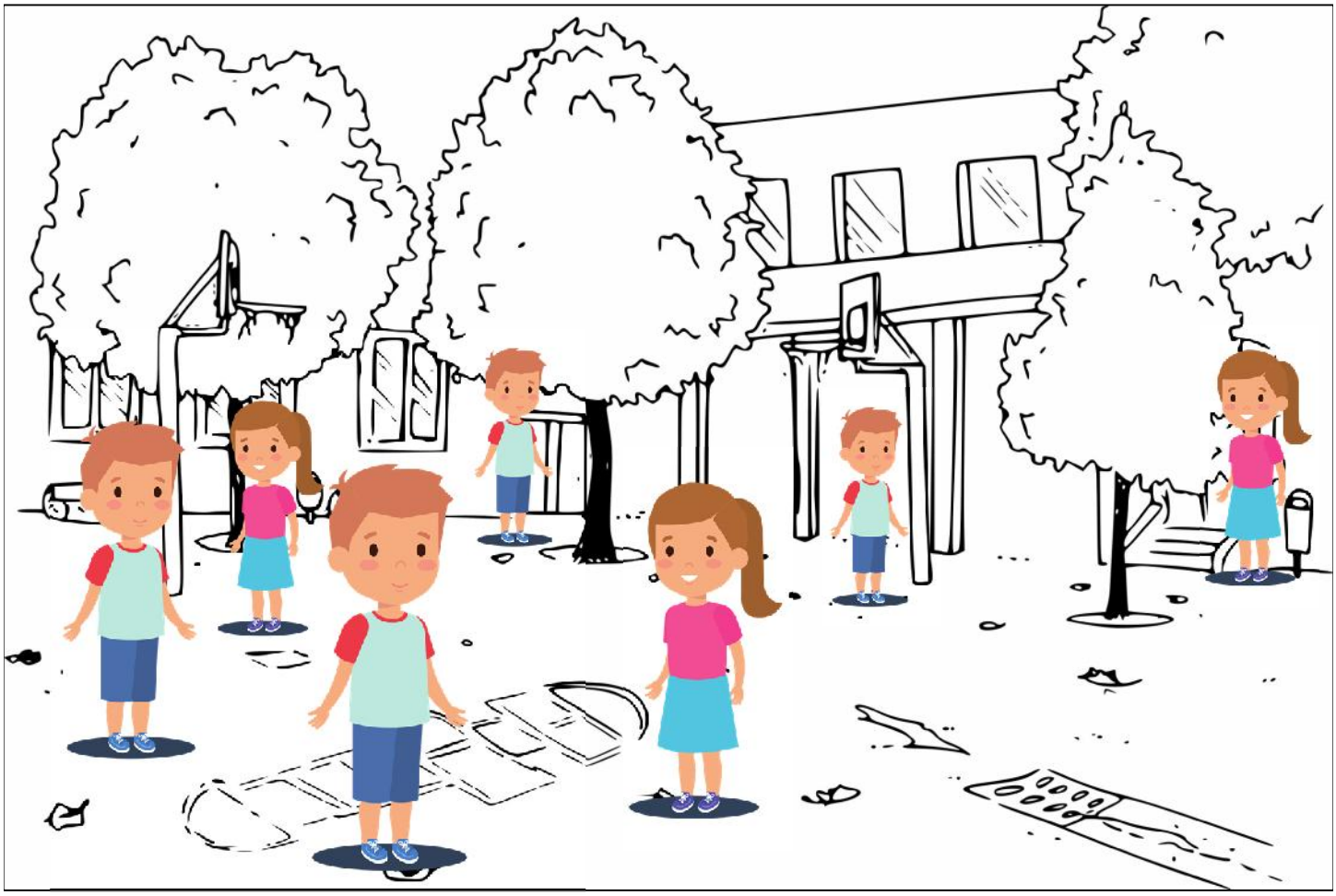

Niveau 2

4	Pierre a maintenant 11 € en rentrant de l'école. Il avait dépensé 6 € à la boulangerie pour son gouter. **Combien en avait-il d'argent ce matin ?**	?

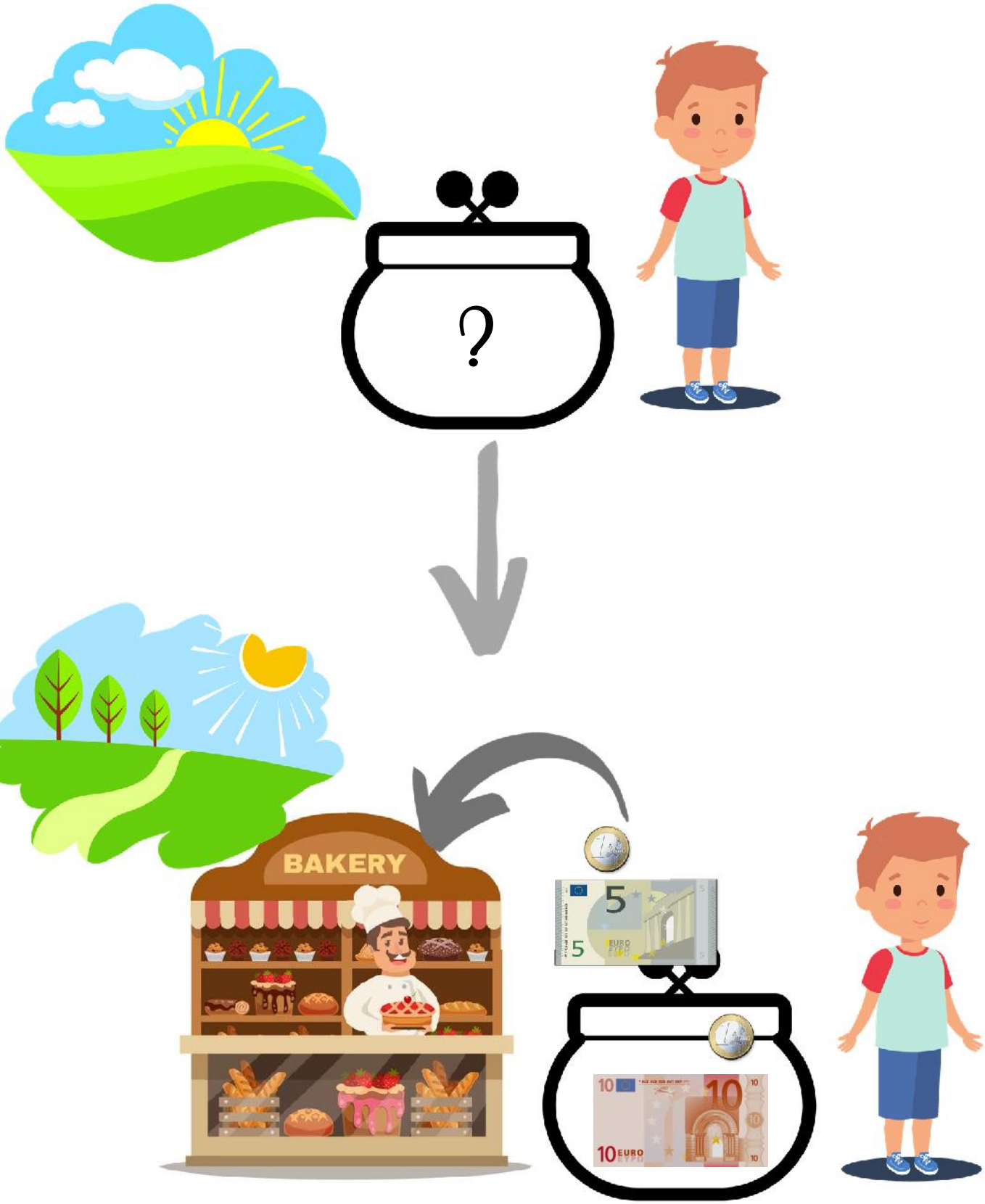

Niveau 2

5	Au marché Juliette a acheté un livre à 12 € et une trousse. Juliette a dépensé en tout 26 €. Combien coûte la trousse ?	?

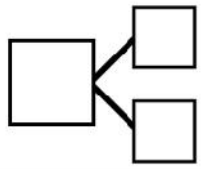

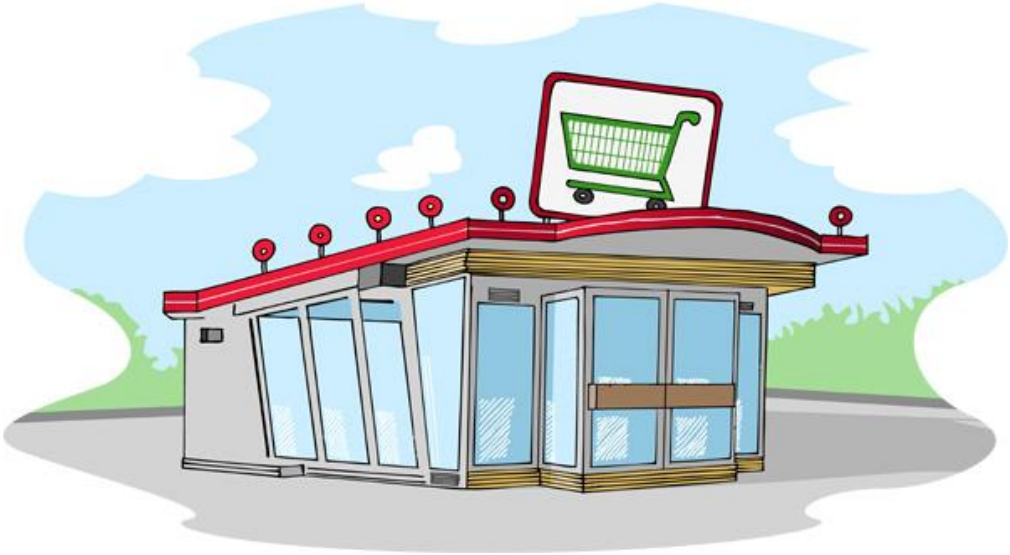

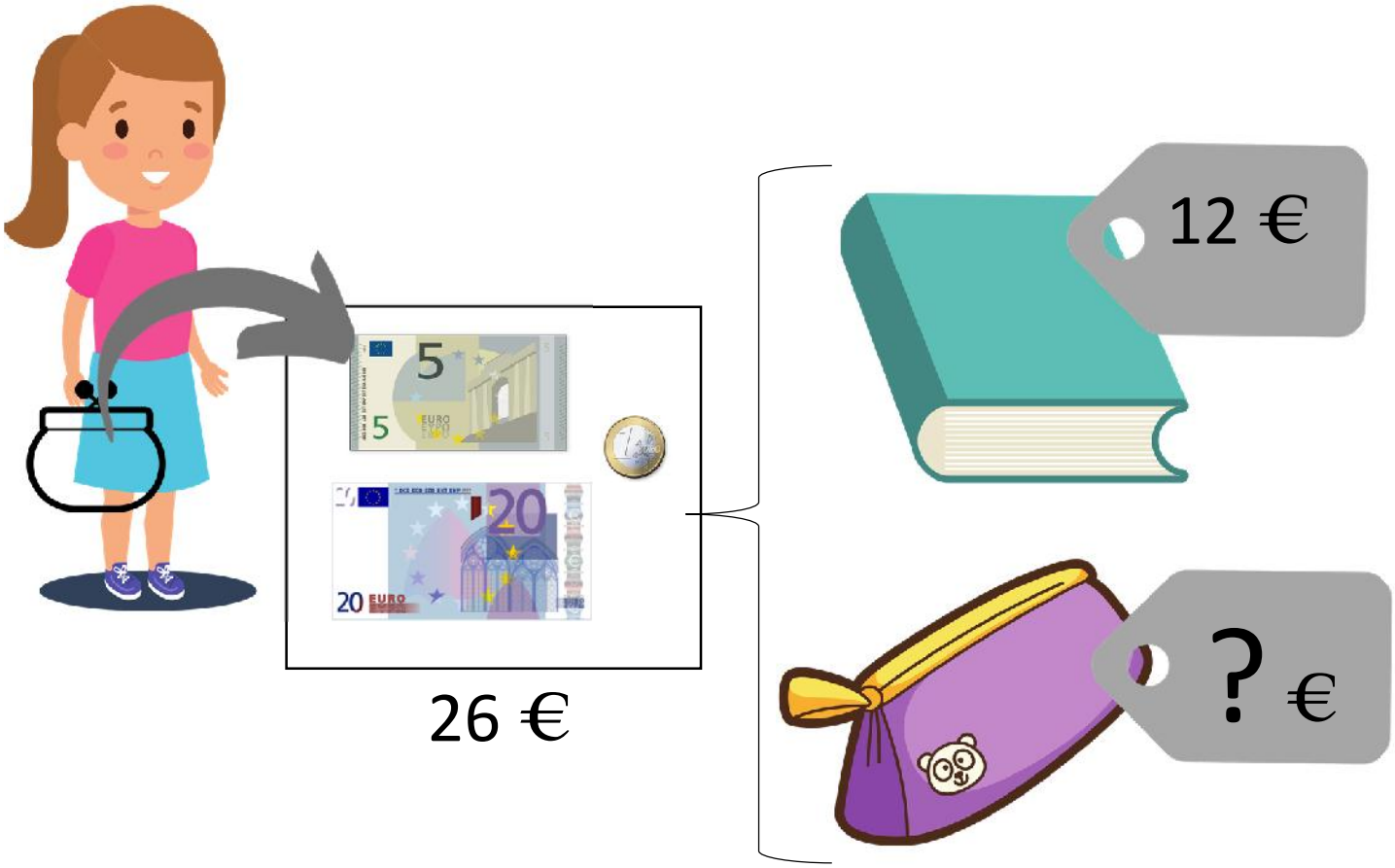

Niveau 2

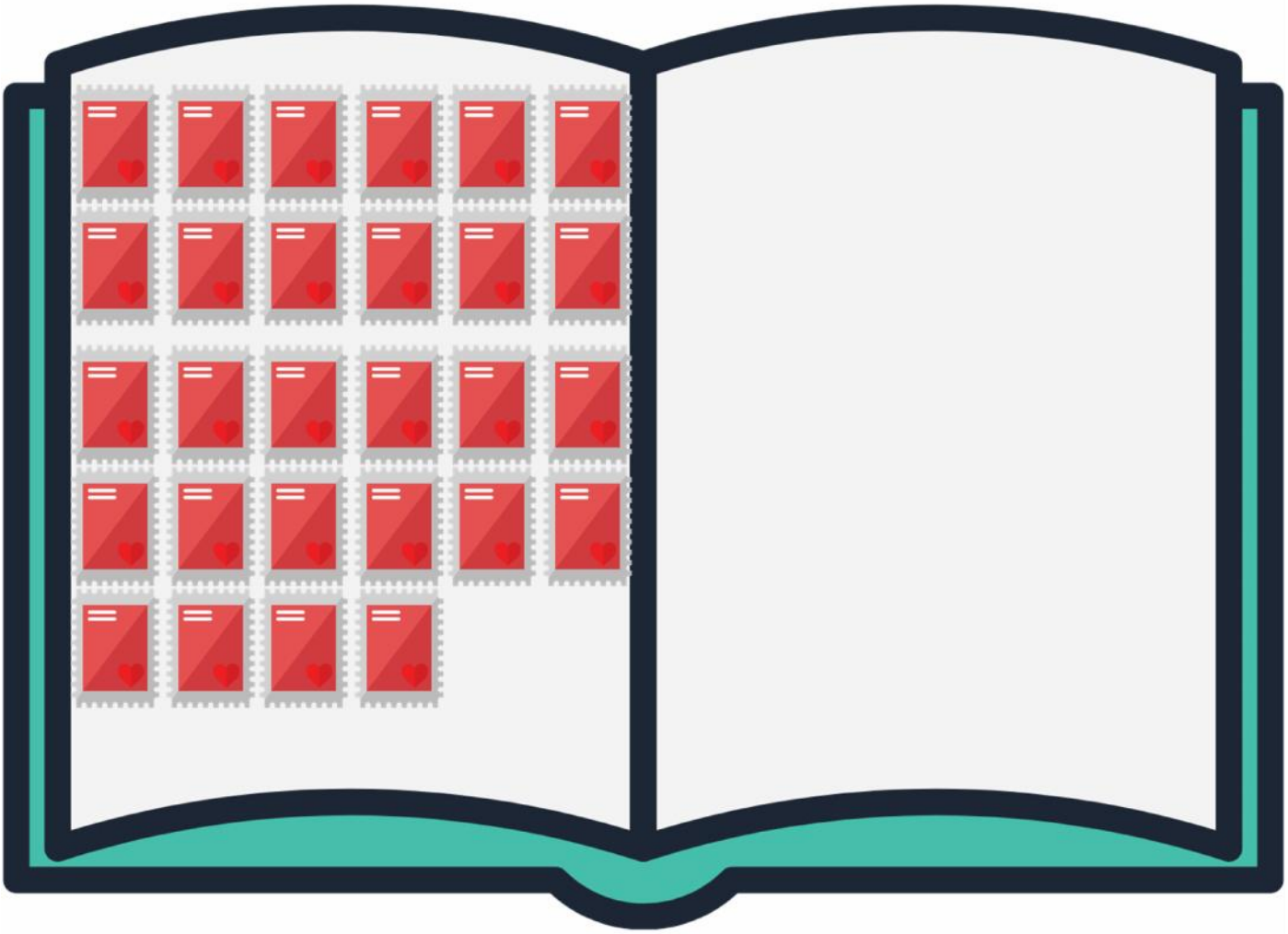

6

Autrefois j'avais 28 timbres dans mon album. J'ai enlevé 15 timbres pour faire de la place.

Combien ai-je de timbres aujourd'hui ?

?

Niveau 2

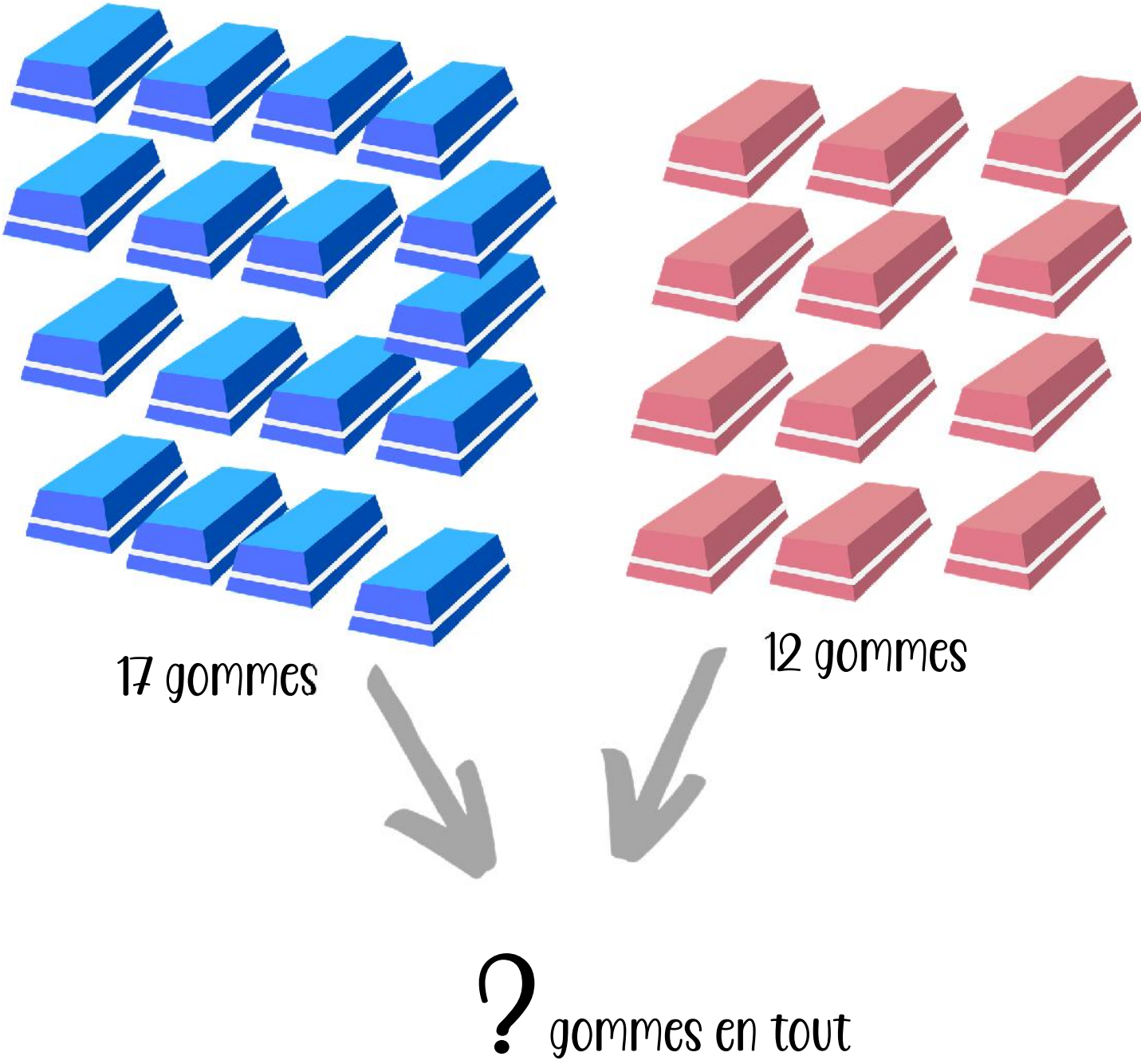

7	Dans la réserve de la classe il y a 17 gommes bleues et 12 gommes rouges. Combien y a-t-il de gommes en tout?	?

Niveau 2

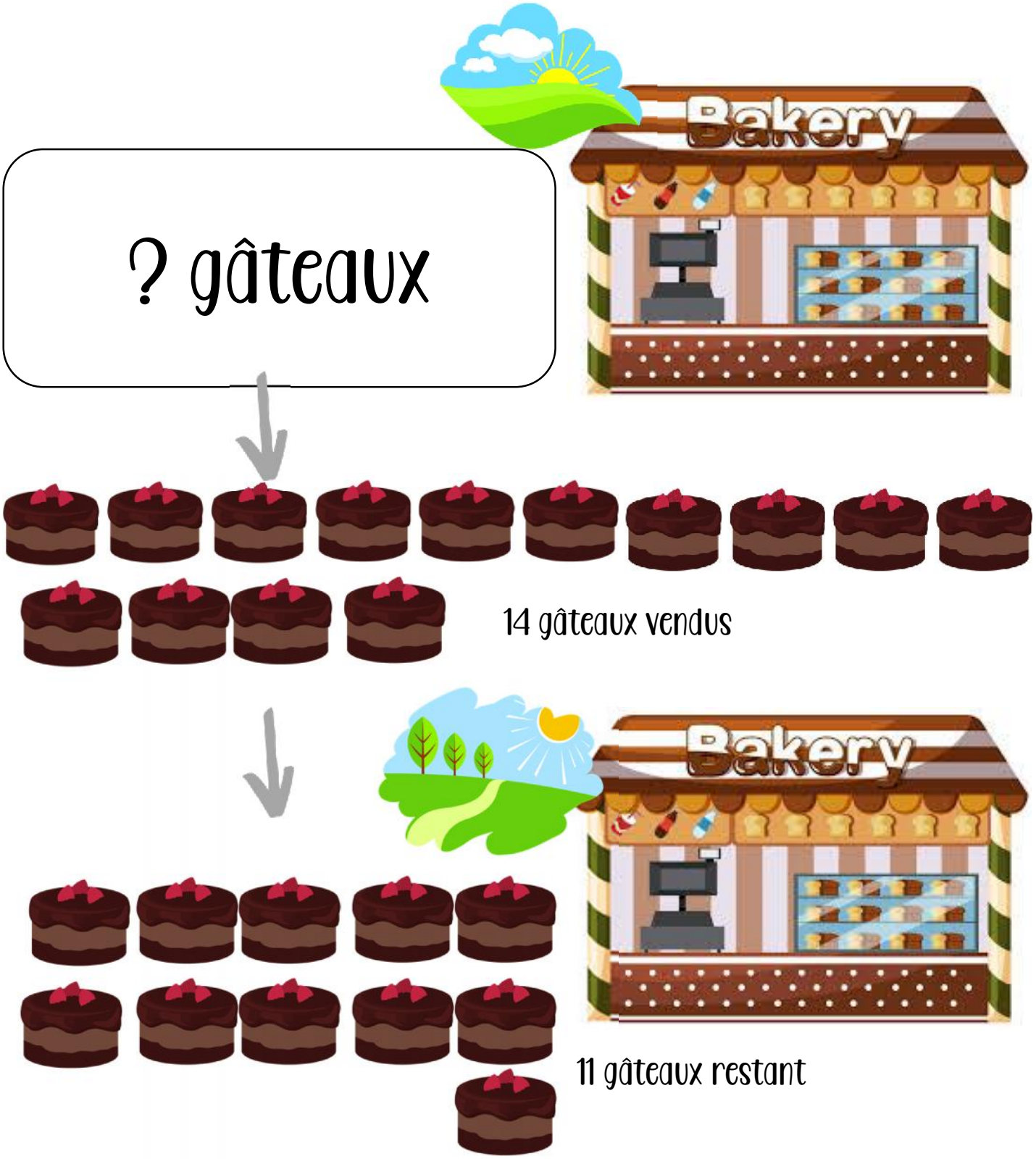

8

J'ai vendu 14 gâteaux au marché et il m'en reste 11 maintenant.

Combien de gateaux avais-je avant de les vendre ?

?

Niveau 2

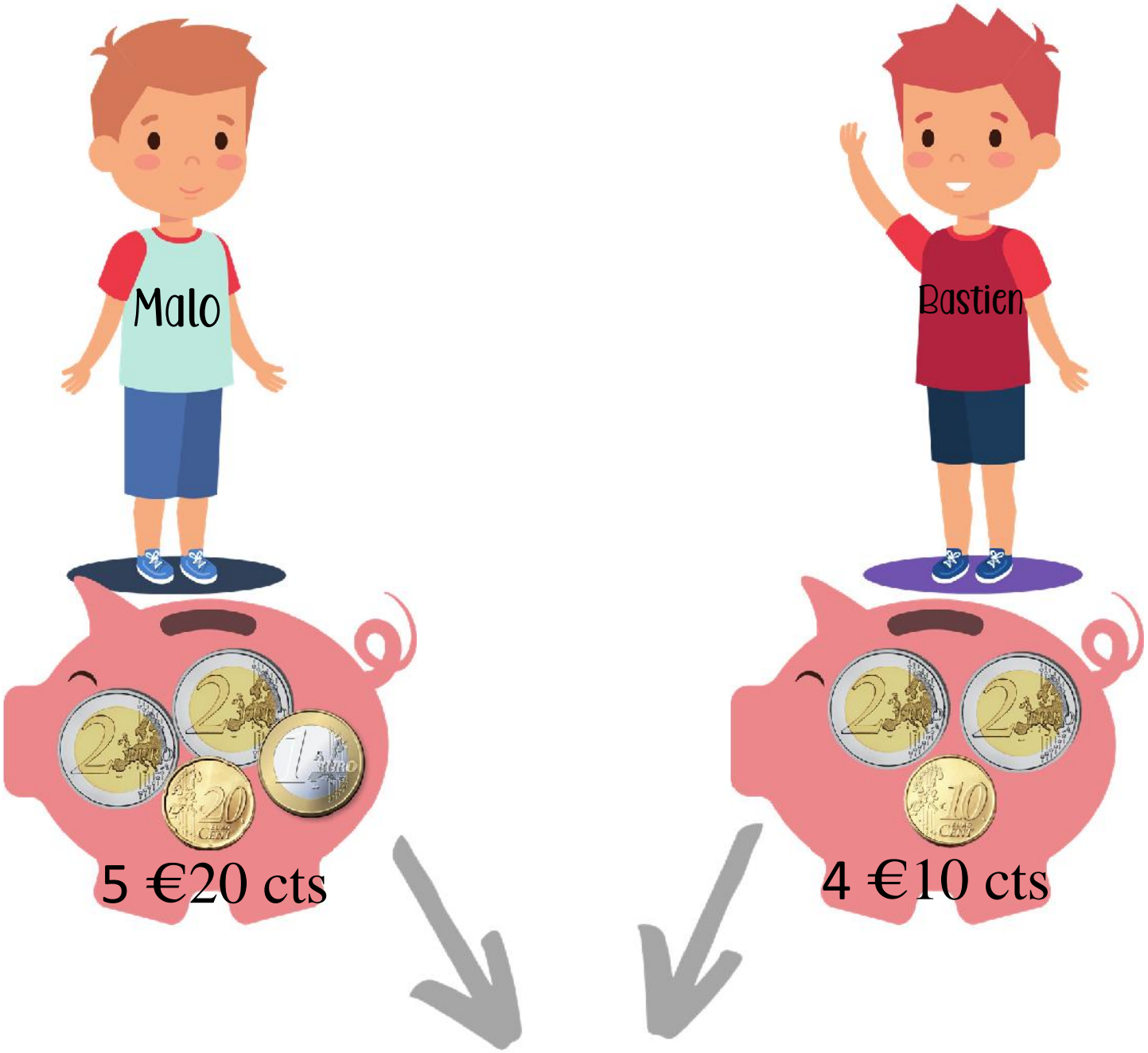

9	Malo a 5 € et 20 cts dans sa tirelire. Son copain Bastien a 4 € et 10 cts dans la sienne. **Combien d'argent ont-ils en tout?**	?

Niveau 2

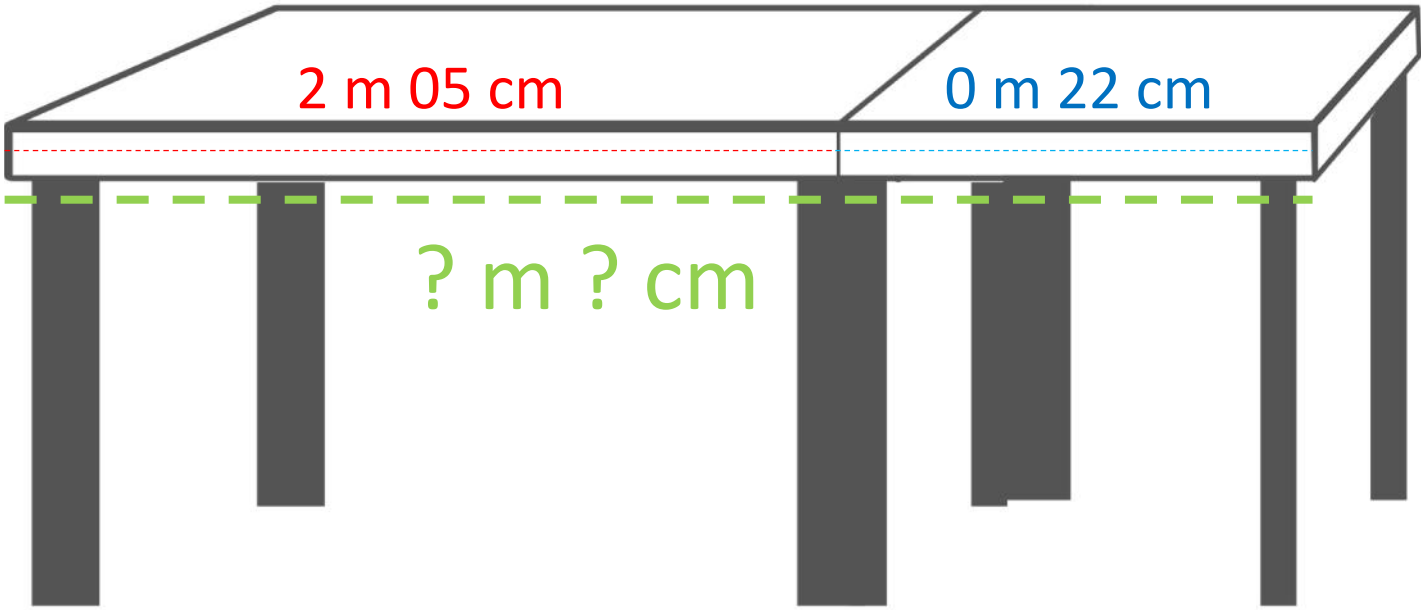

10

La table de la salle des maîtres mesurait 2 mètres et 05 cm. Les maîtresses ajoutent une rallonge et 22 cm.

Quelle est la longueur de la table aujourd'hui?

?

Niveau 2

11

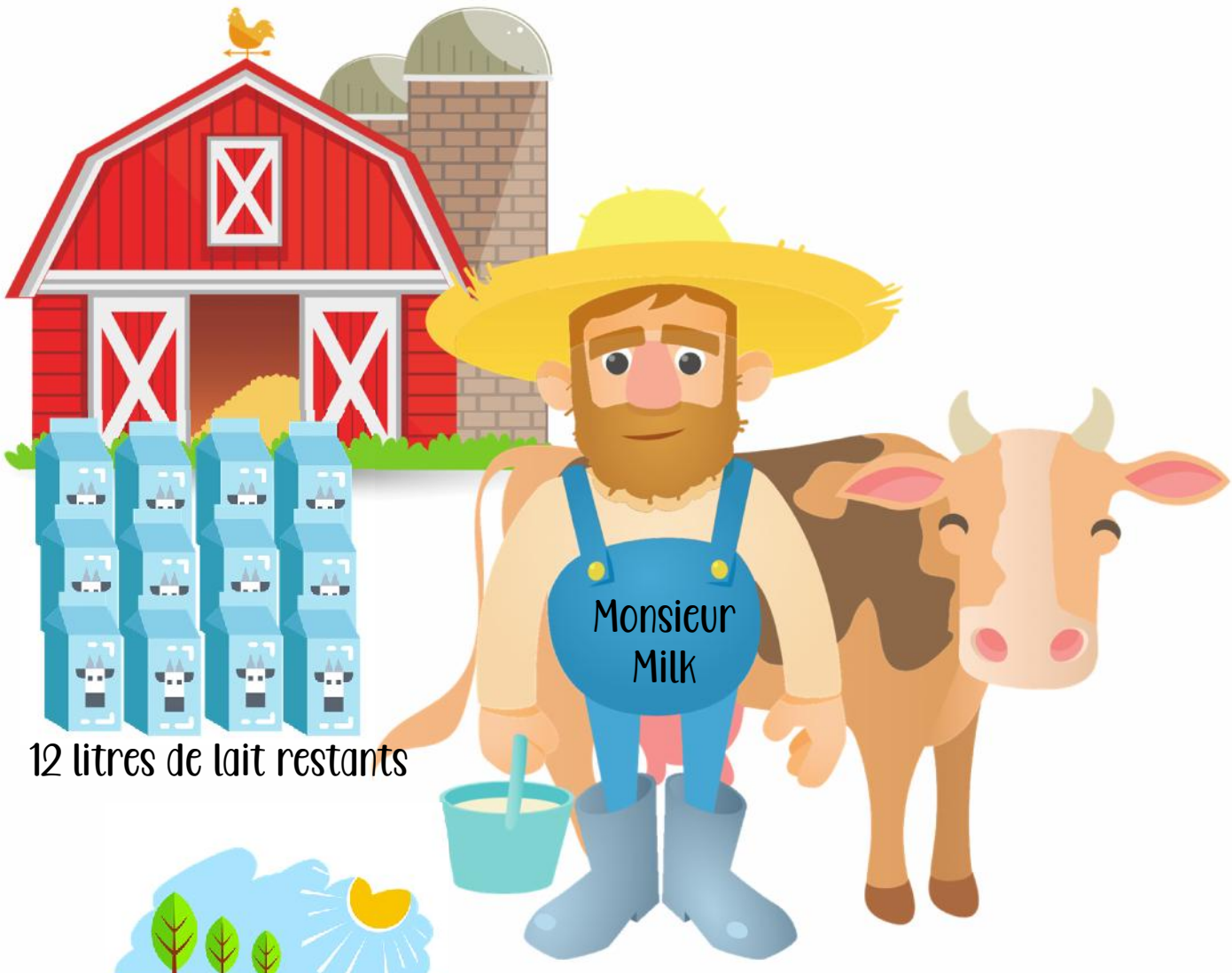

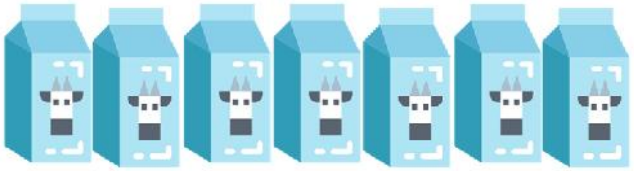

Monsieur Milk a vendu 7 litres de lait cette semaine. Il ne lui reste plus que 12 litres chez lui.

Combien de litres de lait avait-il chez lui avant de les vendre?

?

12 litres de lait restants

7 litres de lait vendus

? litres de lait avant la vente.

Niveau 2

12

Lili a 23 paires de chaussettes en tout chez elle. Elle sait qu'elle a 11 paires blanches.

Combien de paires de chaussettes noires a-t-elle?

?

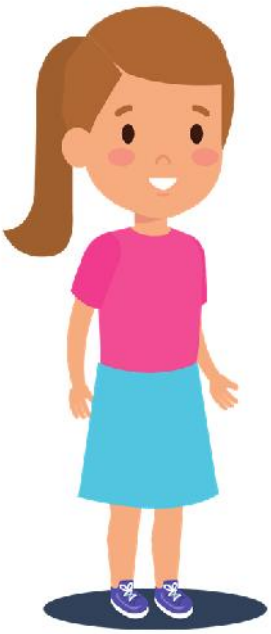

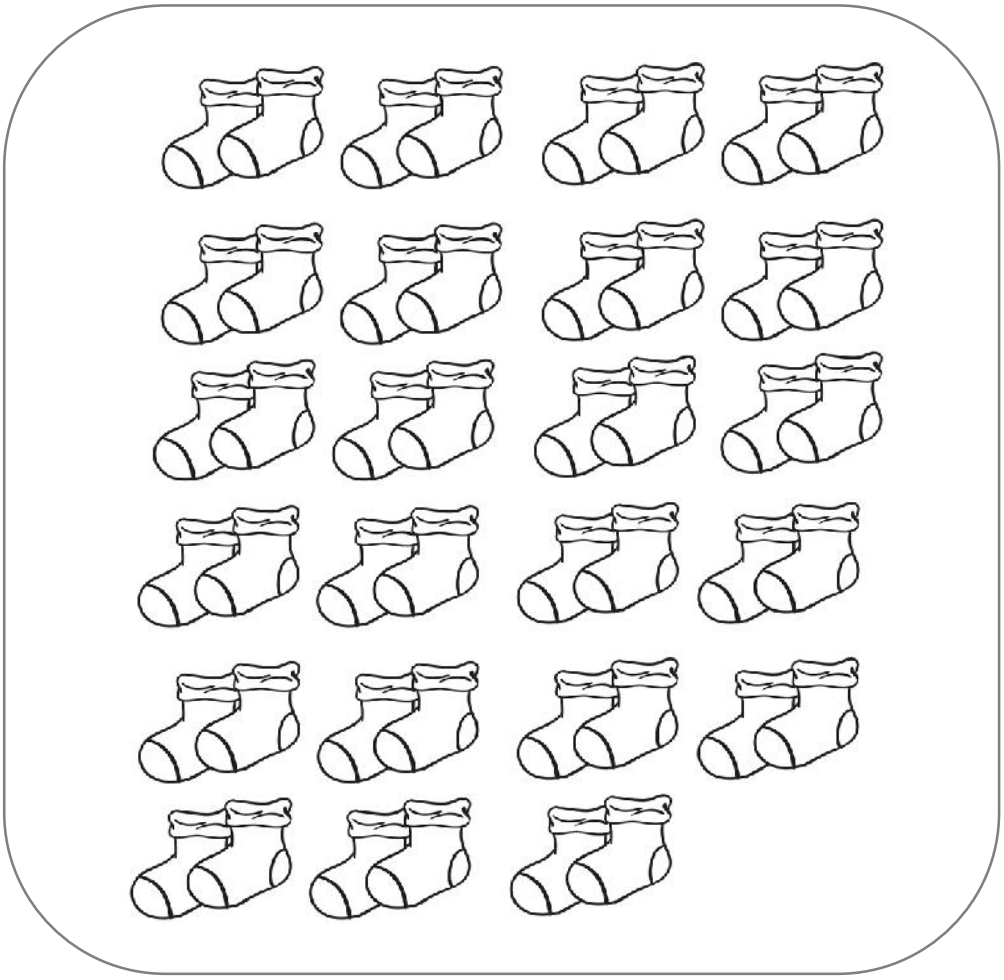

23 paires de chaussettes

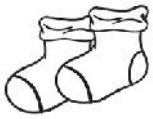

11 paires blanches

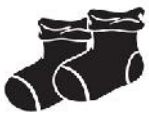

? paires noires