MATHS CE2 GEOM5A

Mémo 16

Complète le tableau.

Si c'est ton premier ou ton deuxième exercice, regarde le mémo.
Si tu as déjà fait plus que 2 exercices sur ce thème, ne regarde pas le mémo.

Solide	Nom	Nombre de faces	Nombre de sommets	Nombre d'arêtes	Objet du quotidien avec cette forme
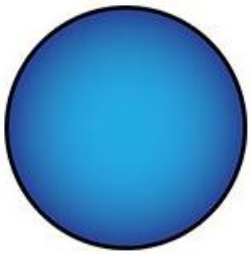					
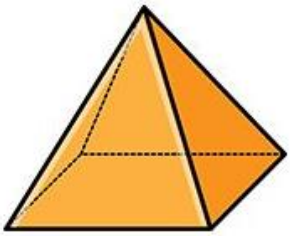					
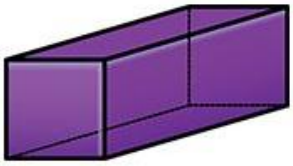					
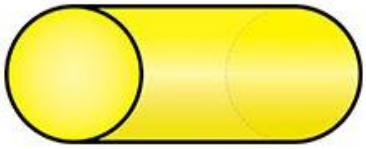					
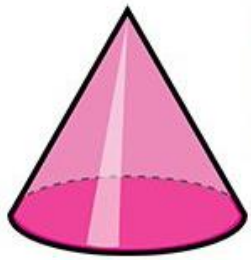					

MATHS CE2 GEOM5B

Mémo 16

Complète le tableau.

Si c'est ton premier ou ton deuxième exercice, regarde le mémo.
Si tu as déjà fait plus que 2 exercices sur ce thème, ne regarde pas le mémo.

Solide	Nom	Nombre de faces	Nombre de sommets	Nombre d'arêtes	Objet du quotidien avec cette forme
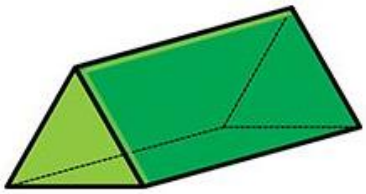					
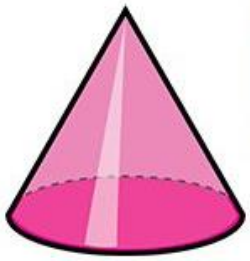					
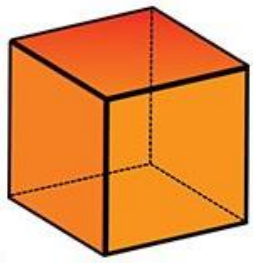					
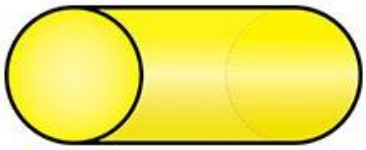					
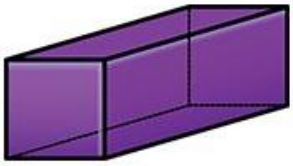					

MATHS CE2 GEOM5C

Mémo 16

Complète le tableau.

Si c'est ton premier ou ton deuxième exercice, regarde le mémo.
Si tu as déjà fait plus que 2 exercices sur ce thème, ne regarde pas le mémo.

Solide	Nom	Nombre de faces	Nombre de sommets	Nombre d'arêtes	Objet du quotidien avec cette forme
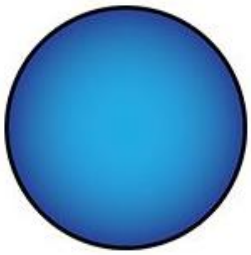					
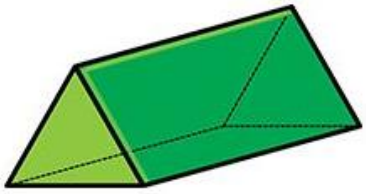					
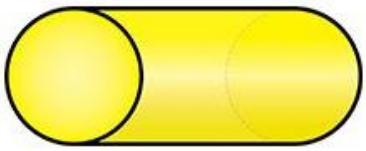					
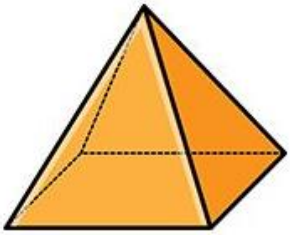					
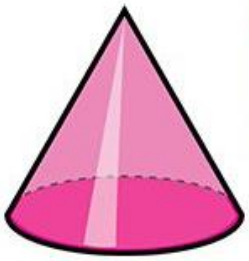					

MATHS CE2 GEOM5D

Mémo 16

Complète le tableau.

Si c'est ton premier ou ton deuxième exercice, regarde le mémo.
Si tu as déjà fait plus que 2 exercices sur ce thème, ne regarde pas le mémo.

Solide	Nom	Nombre de faces	Nombre de sommets	Nombre d'arêtes	Objet du quotidien avec cette forme
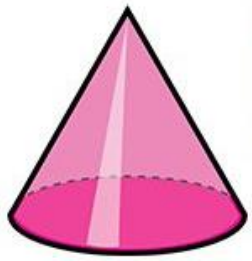					
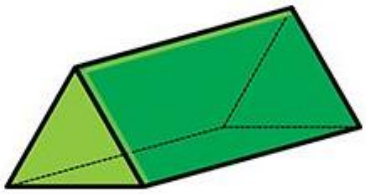					
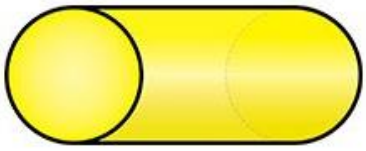					
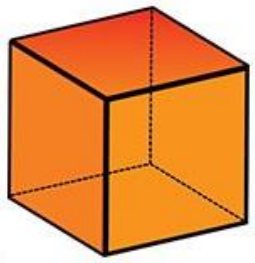					
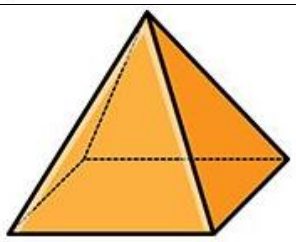					

MATHS CE2 GEOM5E

Mémo 16

Complète le tableau.

Si c'est ton premier ou ton deuxième exercice, regarde le mémo.
Si tu as déjà fait plus que 2 exercices sur ce thème, ne regarde pas le mémo.

Solide	Nom	Nombre de faces	Nombre de sommets	Nombre d'arêtes	Objet du quotidien avec cette forme
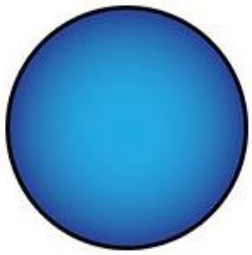					
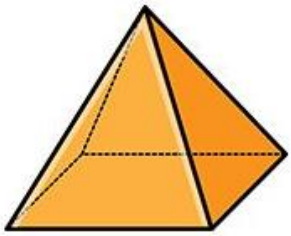					
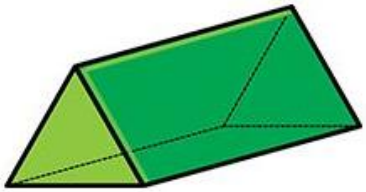					
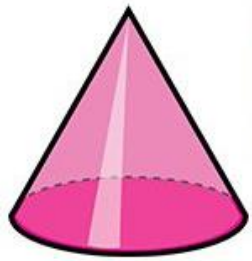					
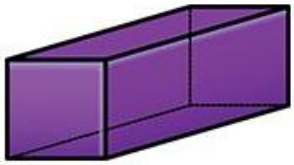					

MATHS CE2 GEOM5F

Mémo 16

Complète le tableau.

Si c'est ton premier ou ton deuxième exercice, regarde le mémo.
Si tu as déjà fait plus que 2 exercices sur ce thème, ne regarde pas le mémo.

Solide	Nom	Nombre de faces	Nombre de sommets	Nombre d'arêtes	Objet du quotidien avec cette forme
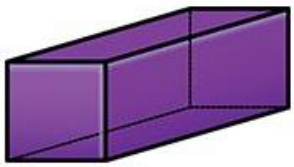					
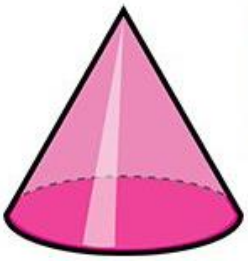					
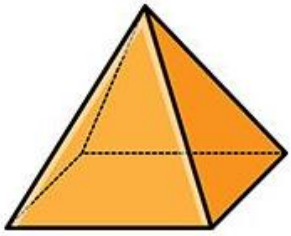					
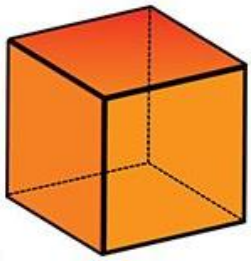					
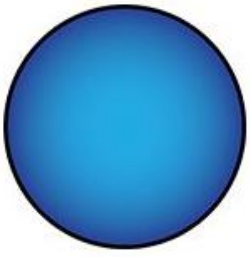					

MATHS CE2 GEOM5G

Mémo 16

Complète le tableau.

Si c'est ton premier ou ton deuxième exercice, regarde le mémo.
Si tu as déjà fait plus que 2 exercices sur ce thème, ne regarde pas le mémo.

Solide	Nom	Nombre de faces	Nombre de sommets	Nombre d'arêtes	Objet du quotidien avec cette forme
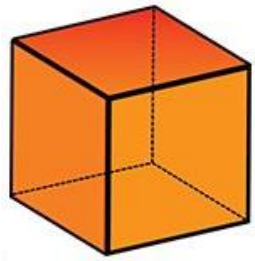					
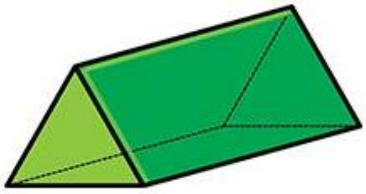					
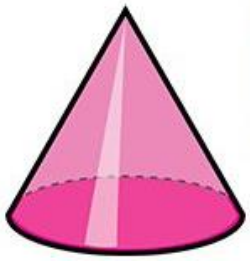					
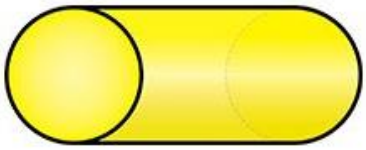					
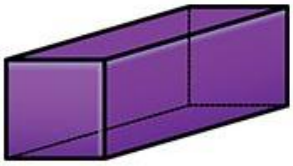					

MATHS CE2 GEOM5H

Mémo 16

Complète le tableau.

Si c'est ton premier ou ton deuxième exercice, regarde le mémo.
Si tu as déjà fait plus que 2 exercices sur ce thème, ne regarde pas le mémo.

Solide	Nom	Nombre de faces	Nombre de sommets	Nombre d'arêtes	Objet du quotidien avec cette forme
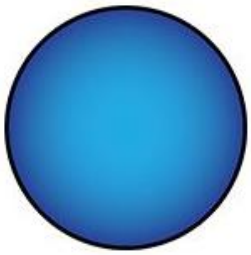					
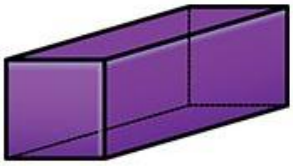					
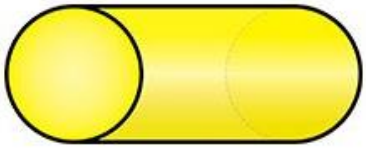					
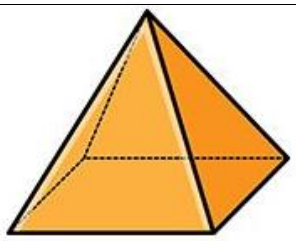					
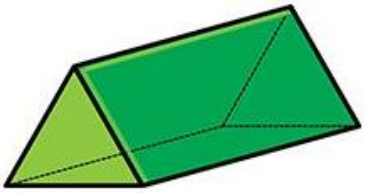					

ÉVALUATION CE2 GEOM5

Compétence : Nommer les solides usuels et connaitre le vocabulaire géométrique lié.

Complète le tableau.

Si c'est ton premier ou ton deuxième exercice, regarde le mémo.
Si tu as déjà fait plus que 2 exercices sur ce thème, ne regarde pas le mémo.

Solide	Nom	Nombre de faces	Nombre de sommets	Nombre d'arêtes	Objet du quotidien avec cette forme
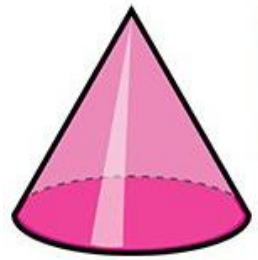					
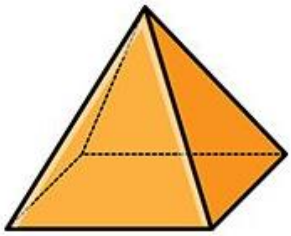					
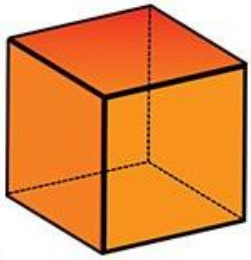					
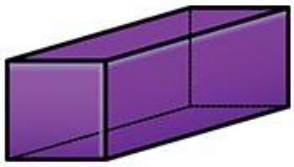					
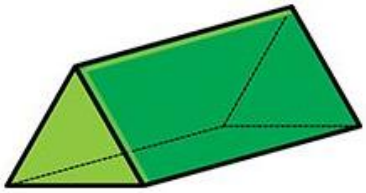					