Mémo 15

Exercice 1

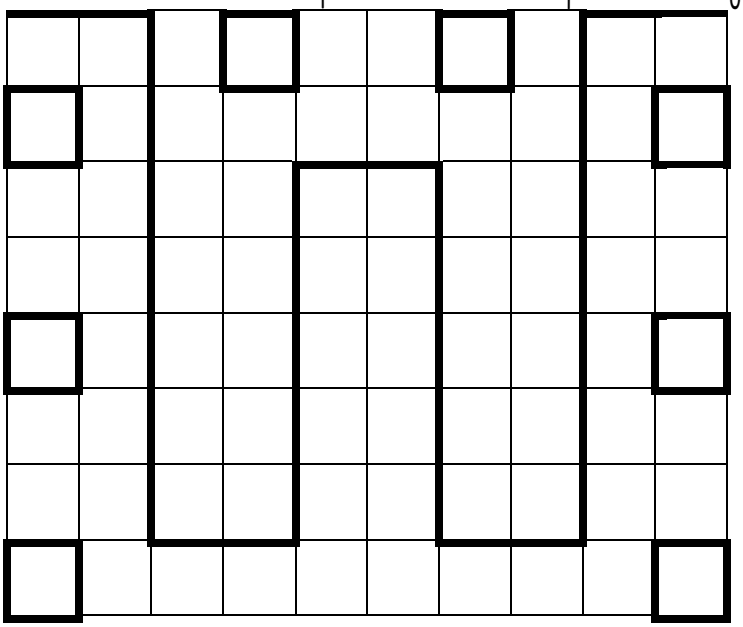

: Reproduis sur quadrillage.

Exercice 2 : Trouve la grille A et complète.

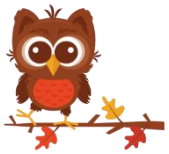 (__ ; __)	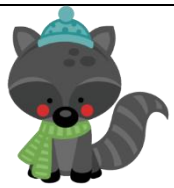 (__ ; __)	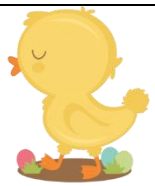 (__ ; __)
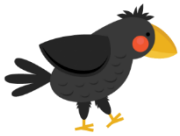 (__ ; __)	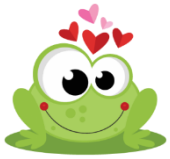 (__ ; __)	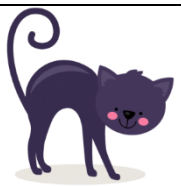 (__ ; __)

Mémo 15

Exercice 1

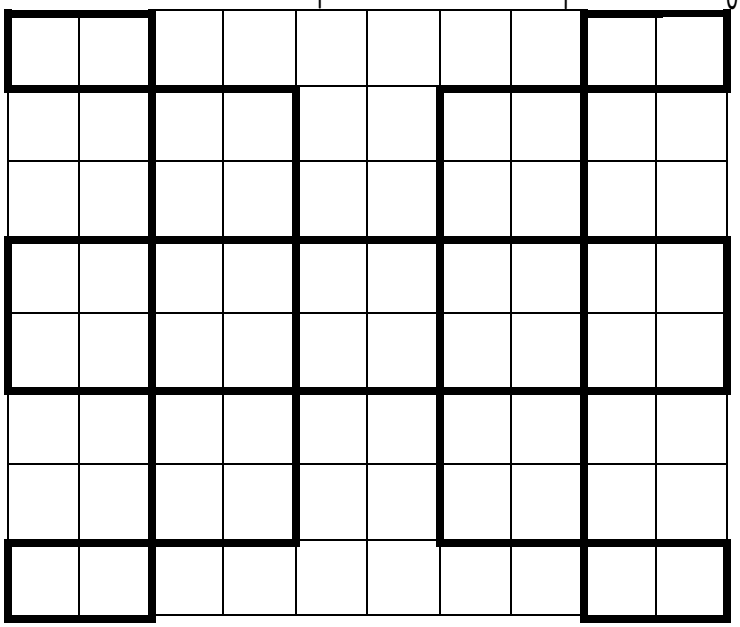

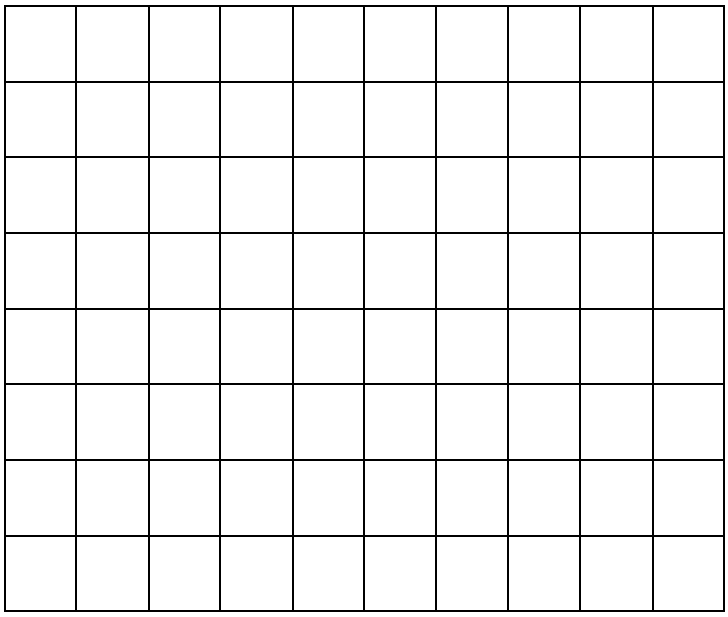

: Reproduis sur quadrillage.

Exercice 2 : Trouve la grille A et complète.

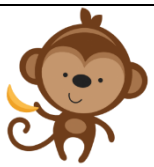 (__ ; __)	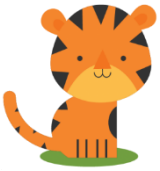 (__ ; __)	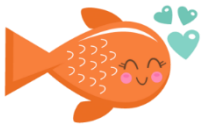 (__ ; __)
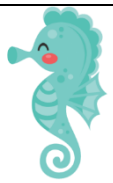 (__ ; __)	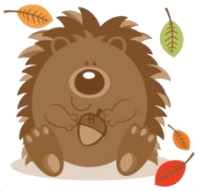 (__ ; __)	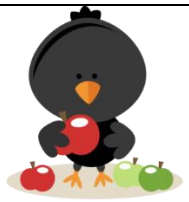 (__ ; __)

Mémo 15

Exercice 1

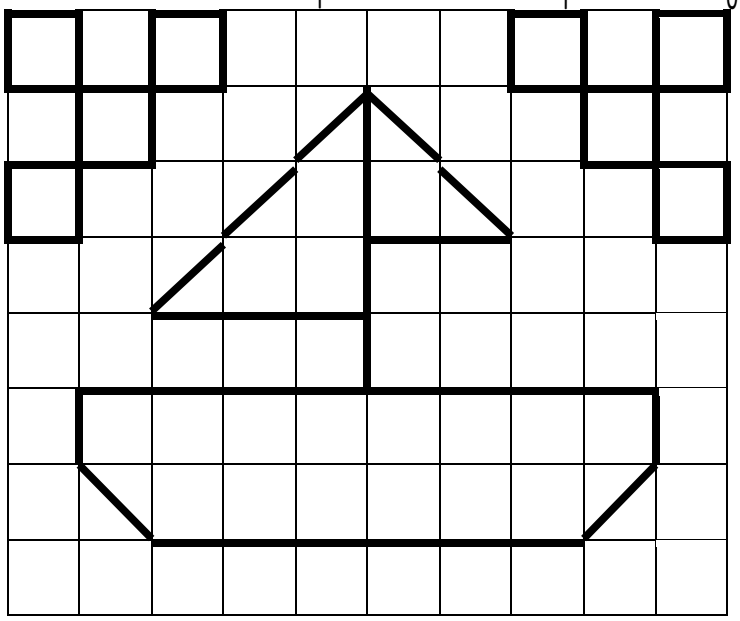

: Reproduis sur quadrillage.

Exercice 2 : Trouve la grille B et complète.

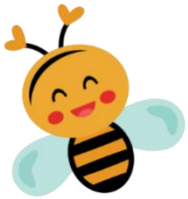 (__ ; __)	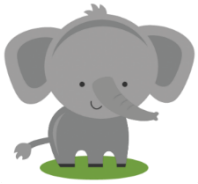 (__ ; __)	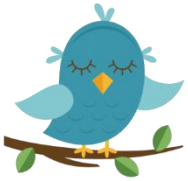 (__ ; __)
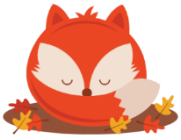 (__ ; __)	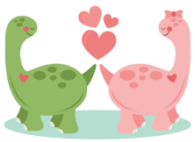 (__ ; __)	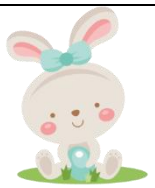 (__ ; __)

Mémo 15

Exercice 1

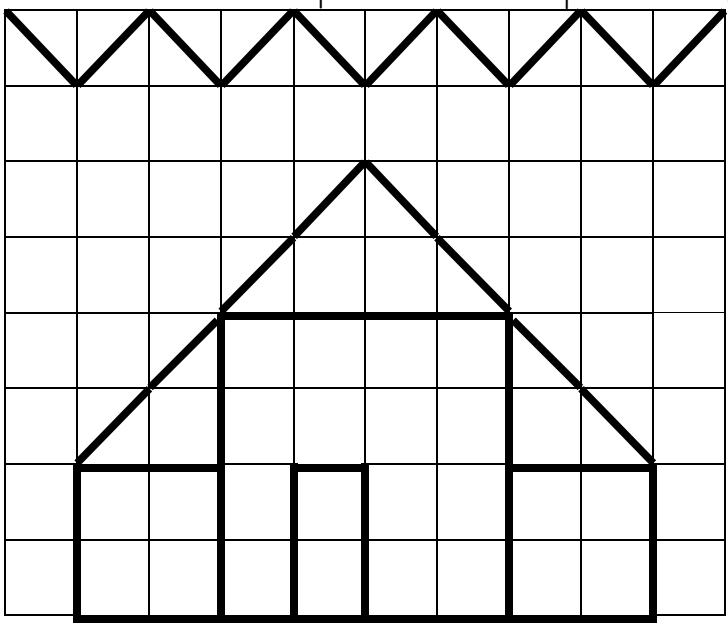

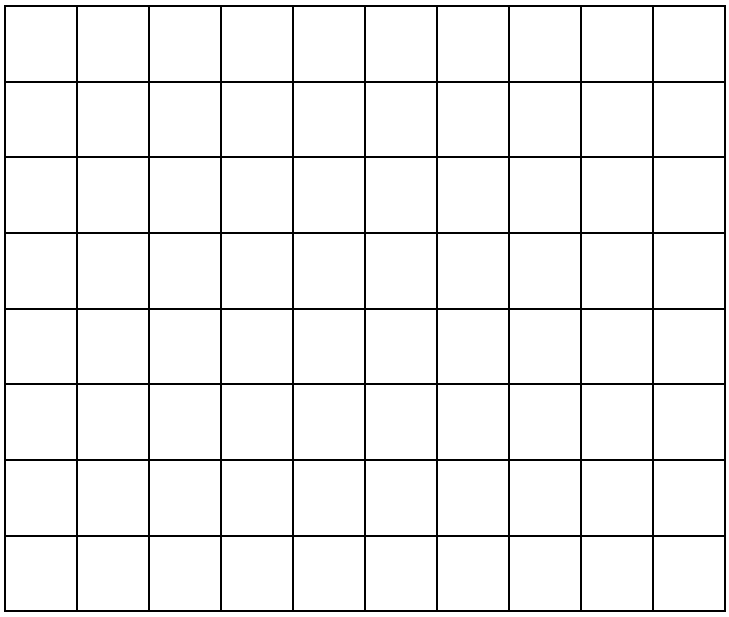

: Reproduis sur quadrillage.

Exercice 2 : Trouve la grille B et complète.

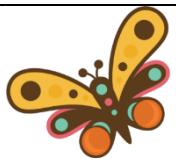 (__ ; __)	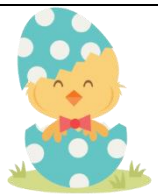 (__ ; __)	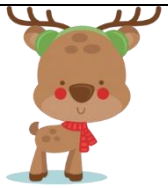 (__ ; __)
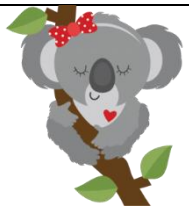 (__ ; __)	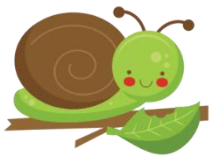 (__ ; __)	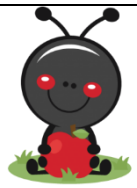 (__ ; __)

Mémo 15

Exercice 1

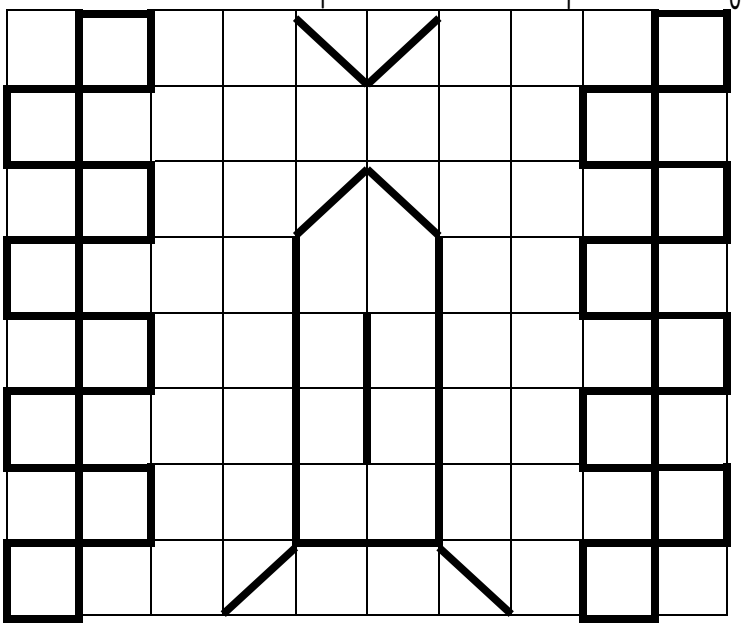

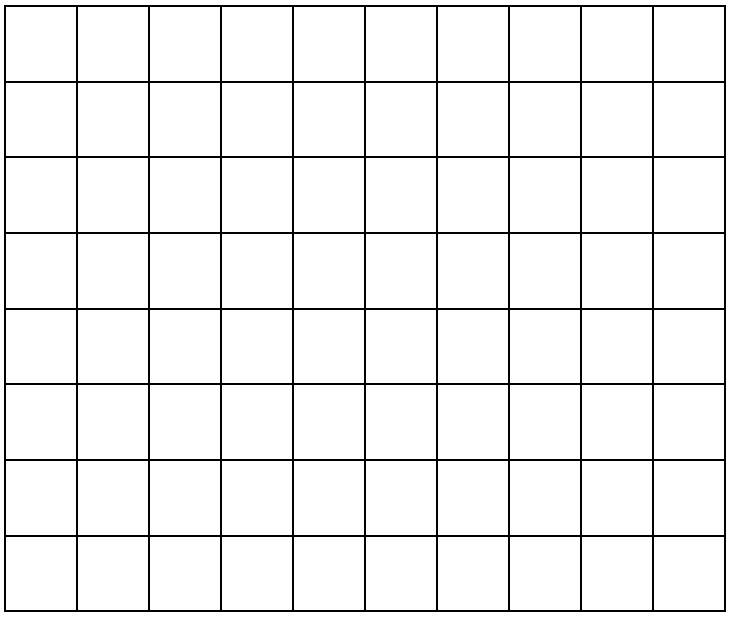

: Reproduis sur quadrillage.

Exercice 2 : Trouve la grille C et complète.

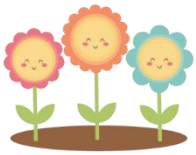 (__ ; __)	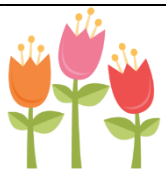 (__ ; __)	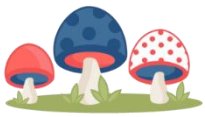 (__ ; __)
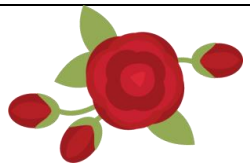 (__ ; __)	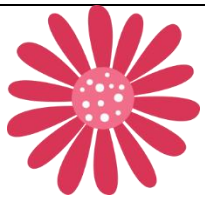 (__ ; __)	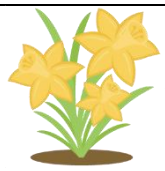 (__ ; __)

Mémo 15

Exercice 1

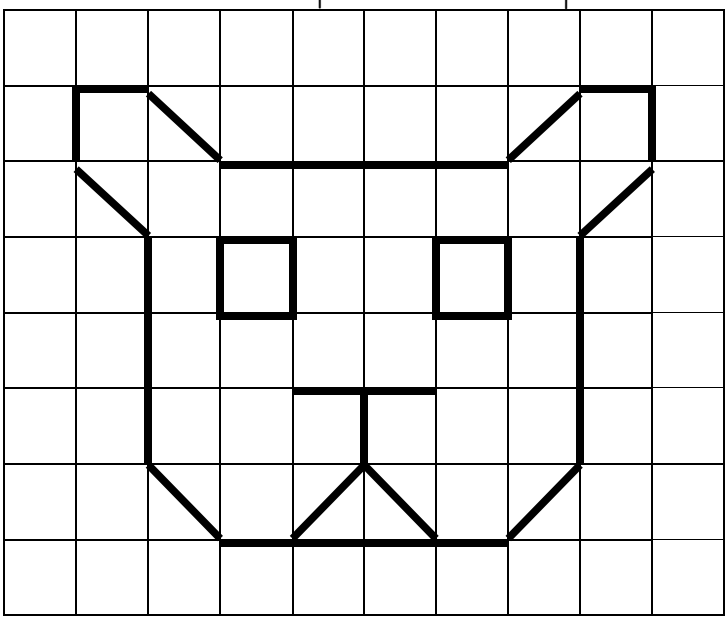

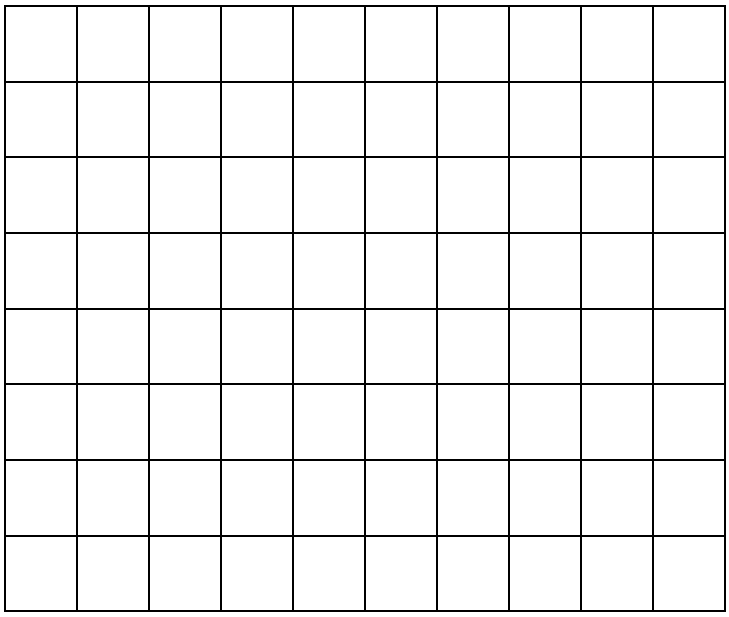

: Reproduis sur quadrillage.

Exercice 2 : Trouve la grille C et complète.

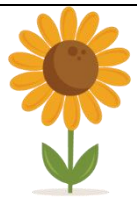 (__ ; __)	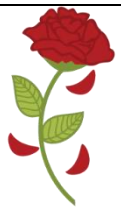 (__ ; __)	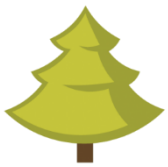 (__ ; __)
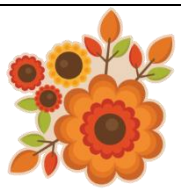 (__ ; __)	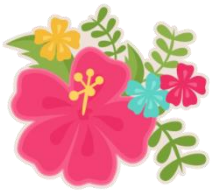 (__ ; __)	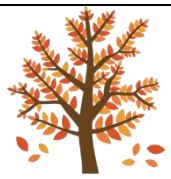 (__ ; __)

Mémo 15

Exercice 1

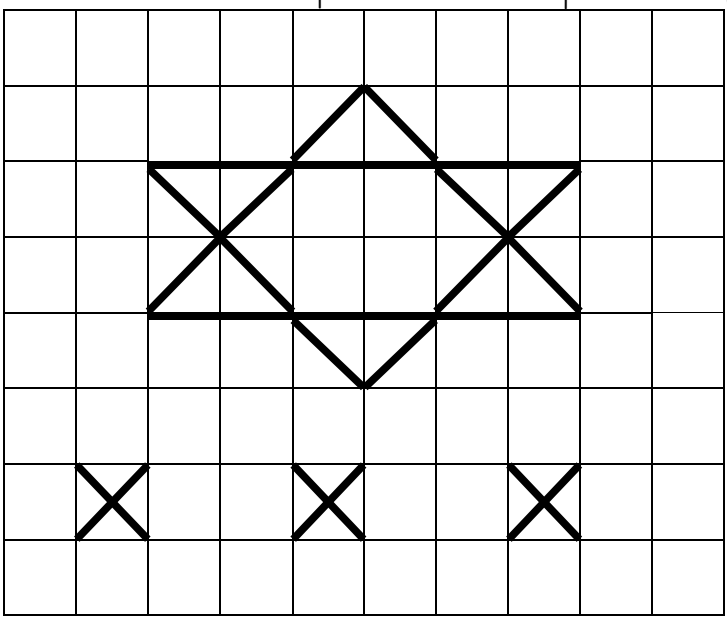

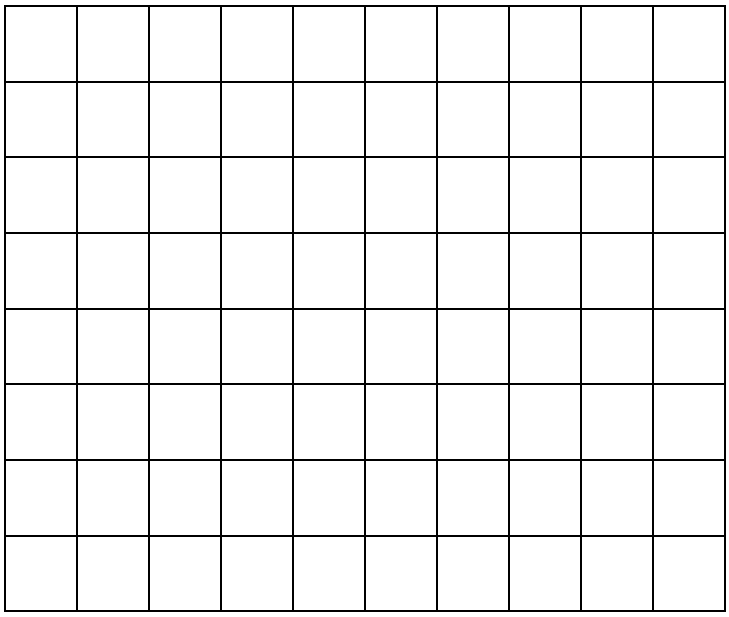

: Reproduis sur quadrillage.

Exercice 2 : Trouve la grille D et complète.

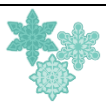 (__ ; __)	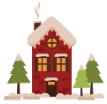 (__ ; __)	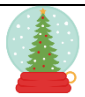 (__ ; __)
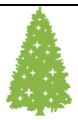 (__ ; __)	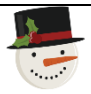 (__ ; __)	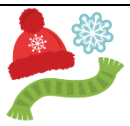 (__ ; __)

Mémo 15

Exercice 1

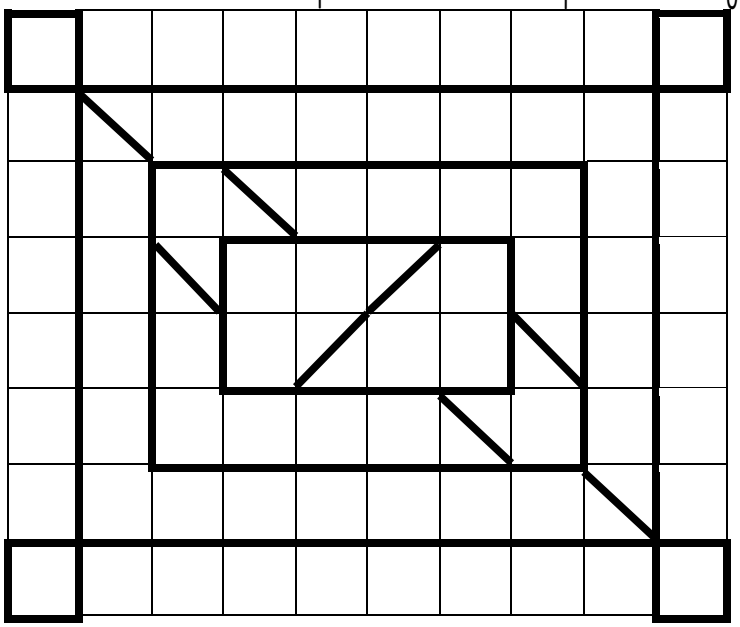

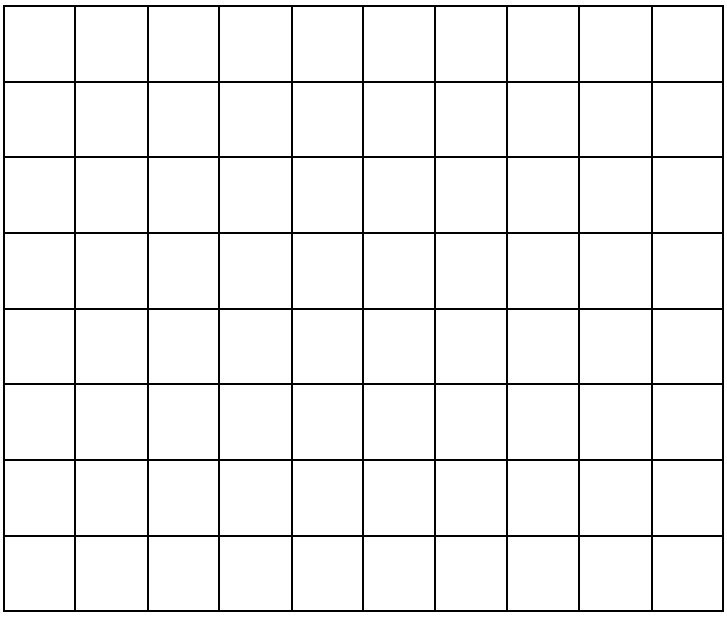

: Reproduis sur quadrillage.

Exercice 2 : Trouve la grille D et complète.

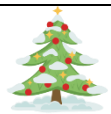 (__ ; __)	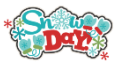 (__ ; __)	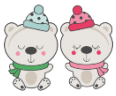 (__ ; __)
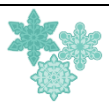 (__ ; __)	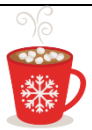 (__ ; __)	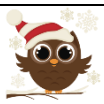 (__ ; __)

Mémo 15

Exercice 1

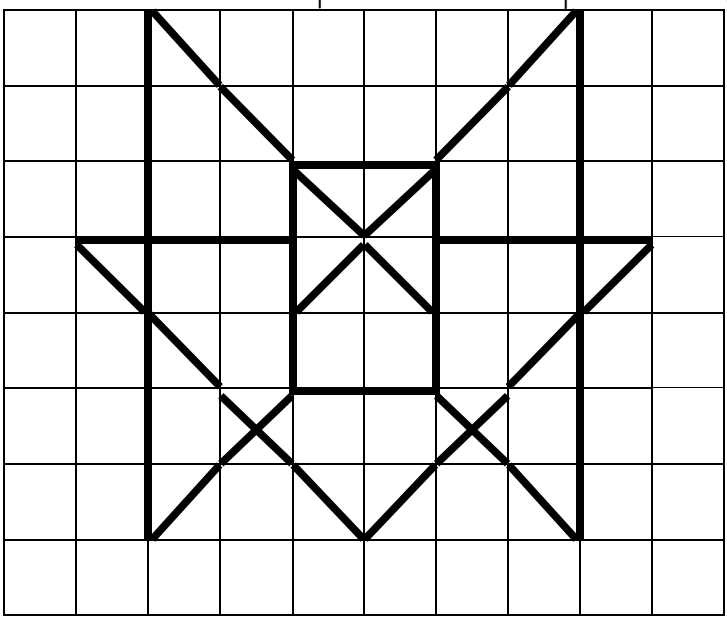

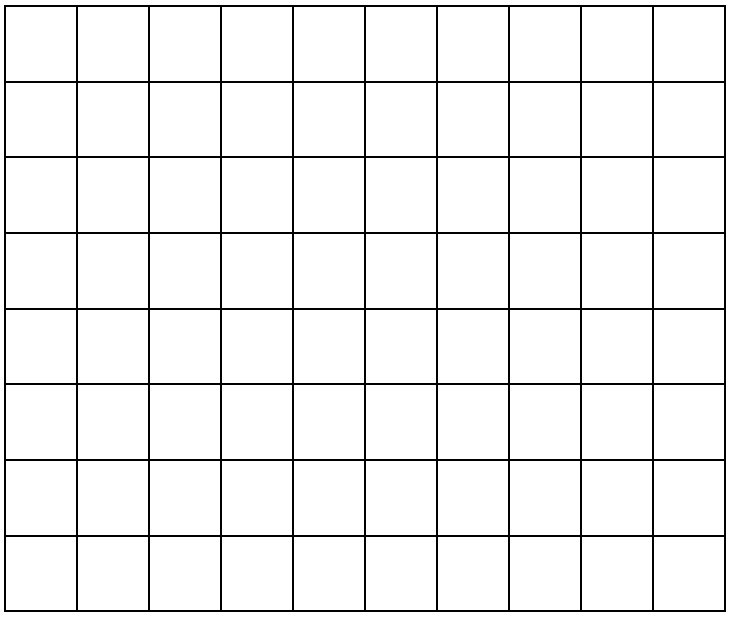

: Reproduis sur quadrillage.

Exercice 2 : Trouve la grille E et complète.

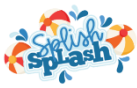 (__ ; __)	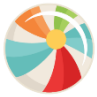 (__ ; __)	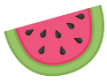 (__ ; __)
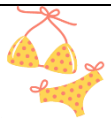 (__ ; __)	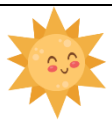 (__ ; __)	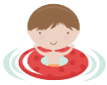 (__ ; __)

Mémo 15

Exercice 1

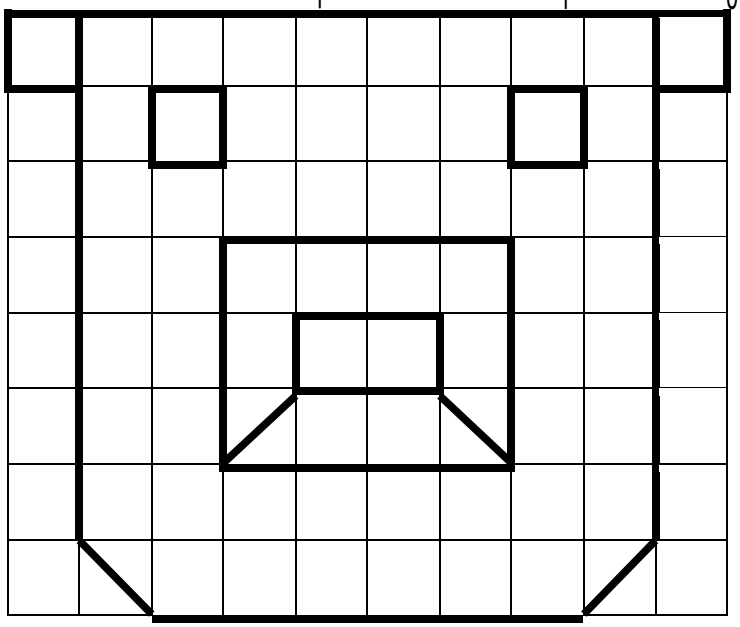

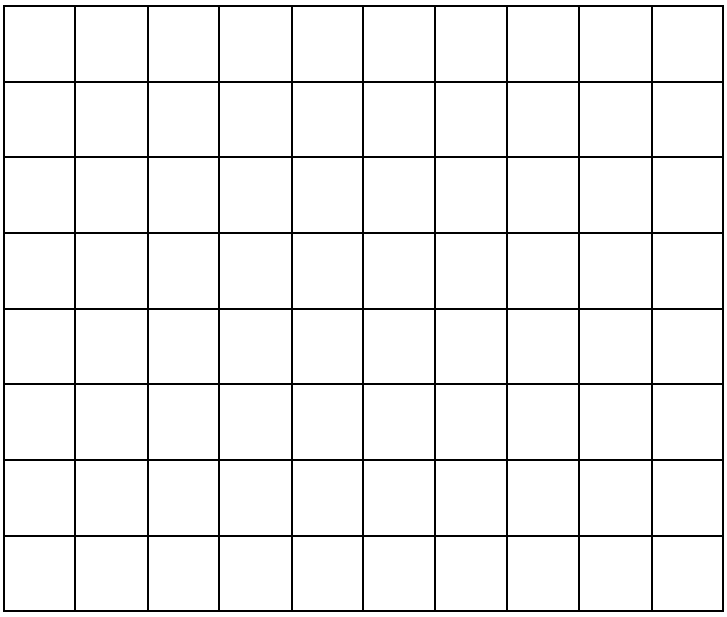

: Reproduis sur quadrillage.

Exercice 2 : Trouve la grille E et complète.

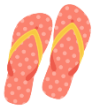 (__ ; __)	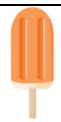 (__ ; __)	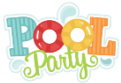 (__ ; __)
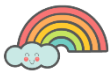 (__ ; __)	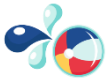 (__ ; __)	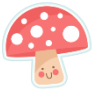 (__ ; __)

EVALUATION CE1 GM3

Compétence : Reproduire sur quadrillage + se repérer sur un quadrillage en utilisant des coordonnées.

Exercice 1

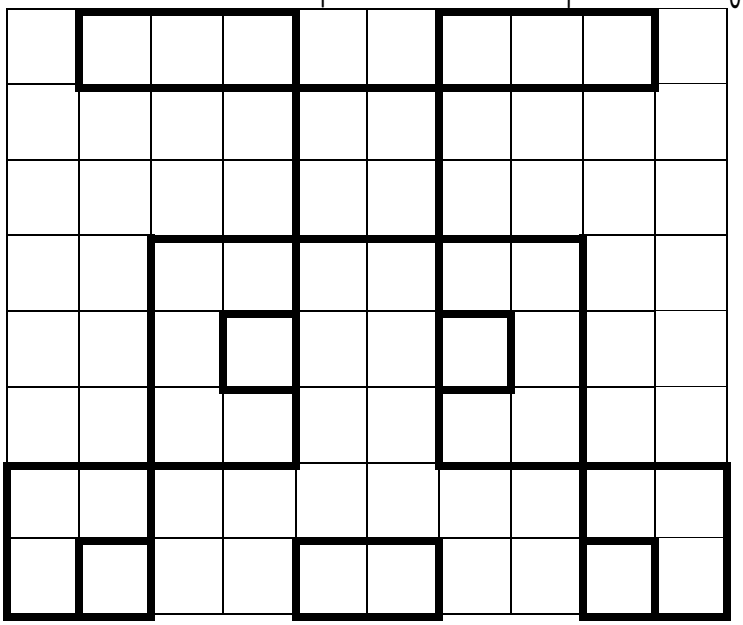

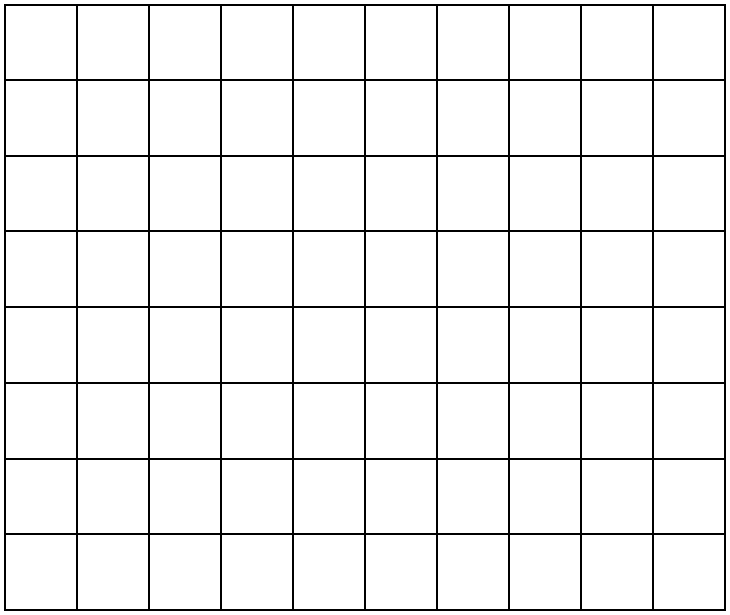

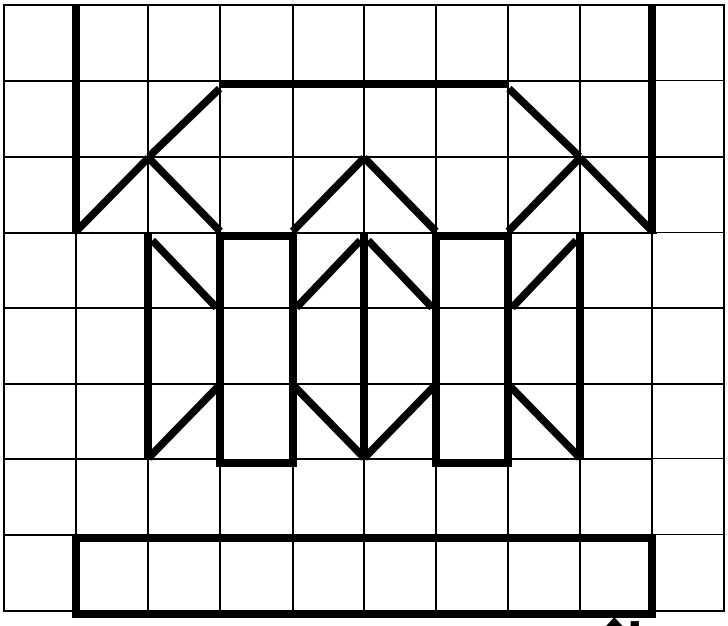

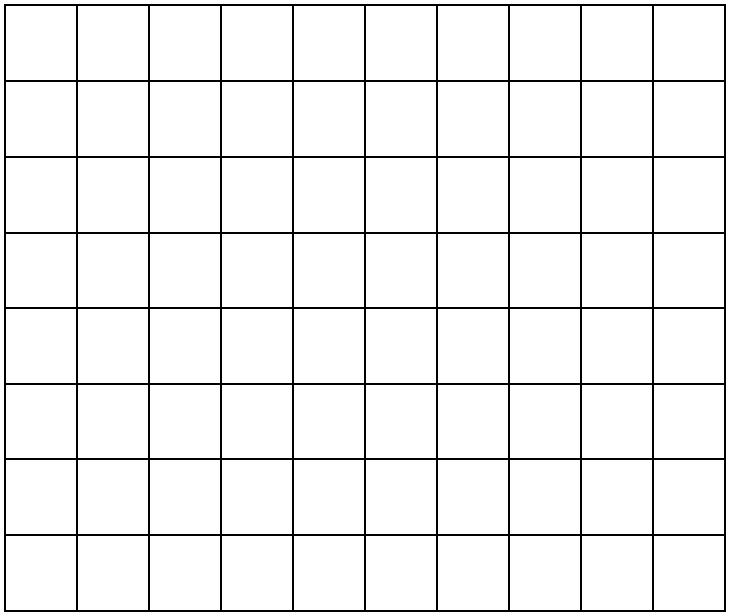

: Reproduis sur quadrillage.

Exercice 2 : Trouve la grille F et complète.

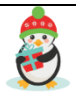 (__ ; __)	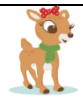 (__ ; __)	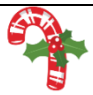 (__ ; __)
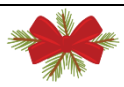 (__ ; __)	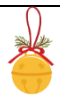 (__ ; __)	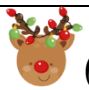 (__ ; __)
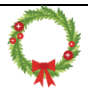 (__ ; __)	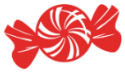 (__ ; __)	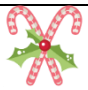 (__ ; __)
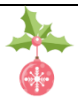 (__ ; __)	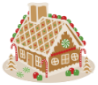 (__ ; __)	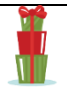 (__ ; __)

A	1	2	3	4	5	6
A	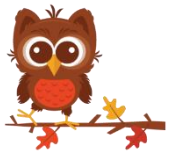	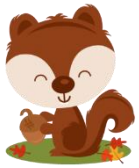	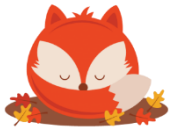	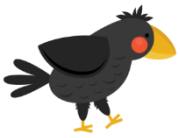	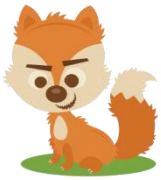	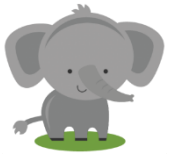
B	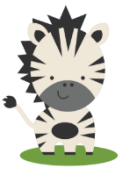	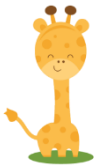	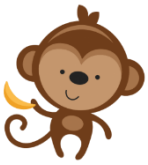	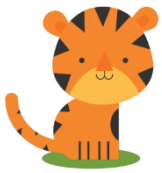	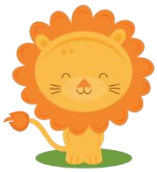	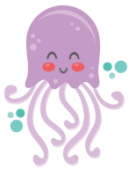
C	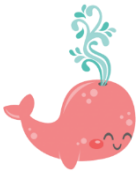	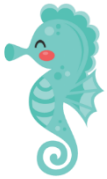	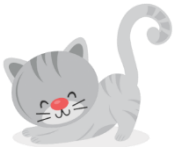	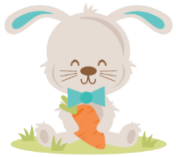	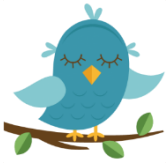	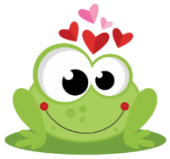
D	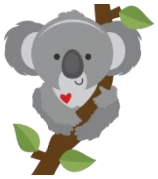	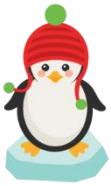	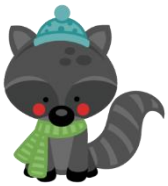	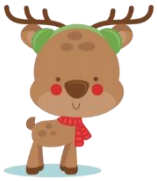	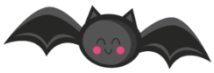	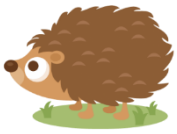
E	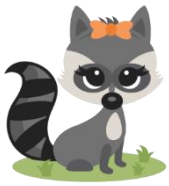	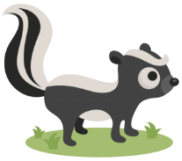	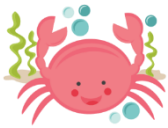	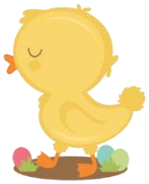	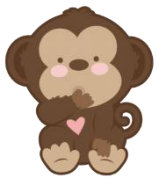	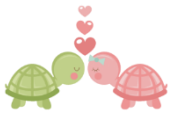
F	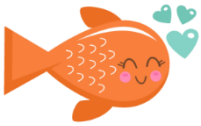	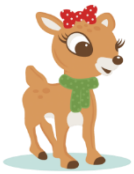	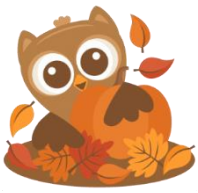	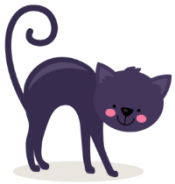	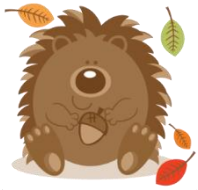	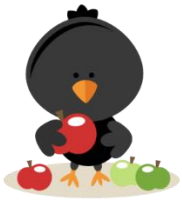

B	1	2	3	4	5	6
A	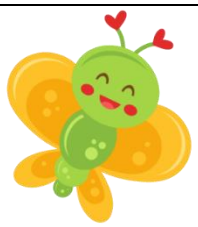	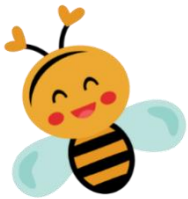	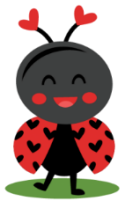	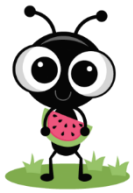	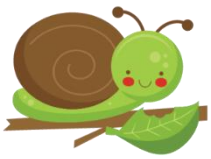	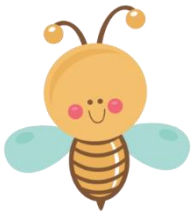
B	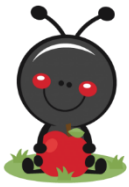	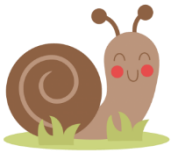	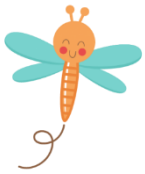	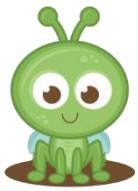	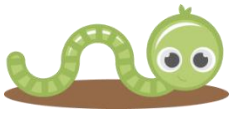	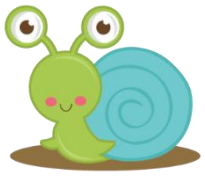
C	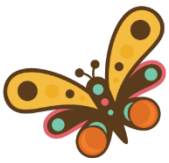	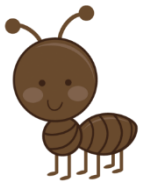	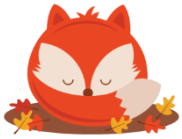	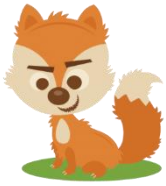	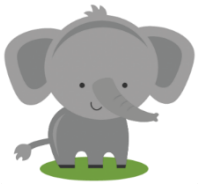	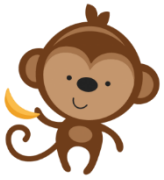
D	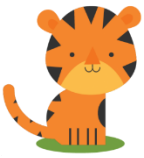	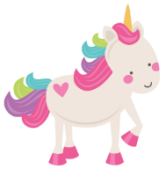	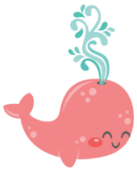	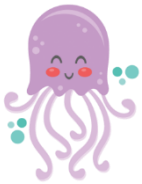	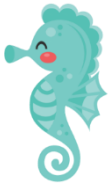	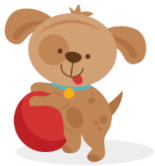
E	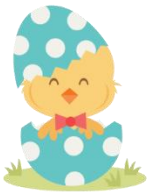	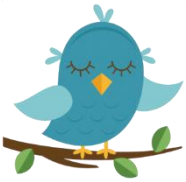	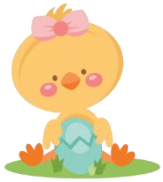	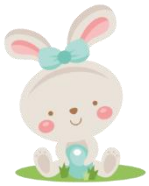	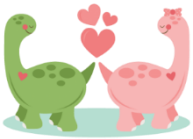	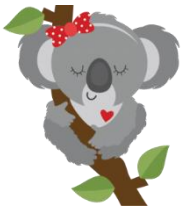
F	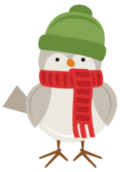	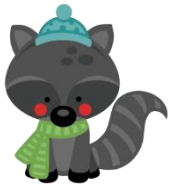	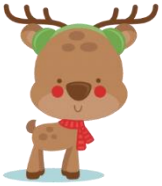	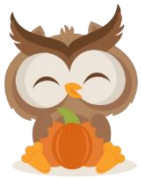	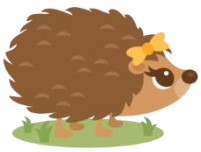	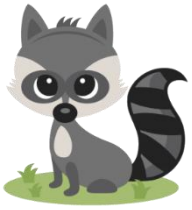

C	1	2	3	4	5	6
A	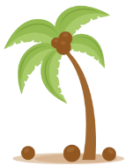	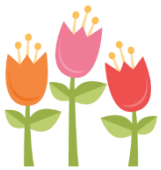	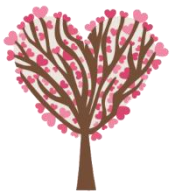	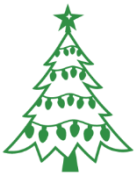	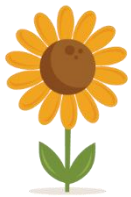	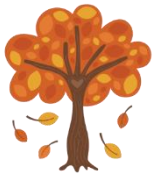
B	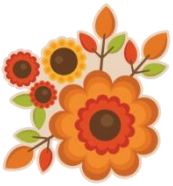	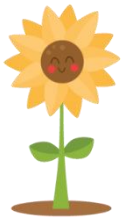	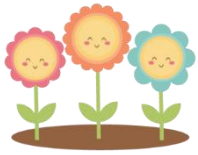	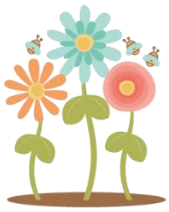	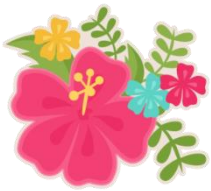	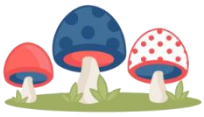
C	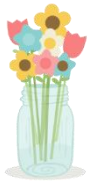	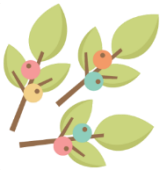	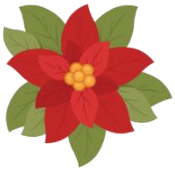	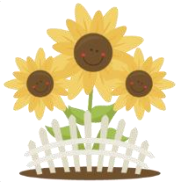	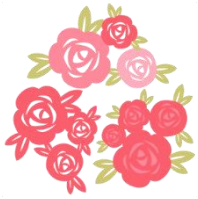	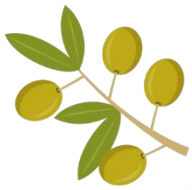
D	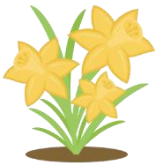	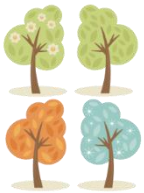	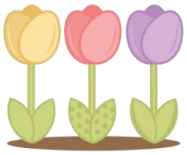	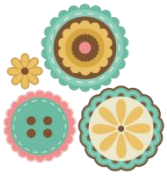	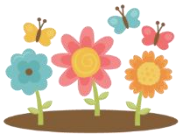	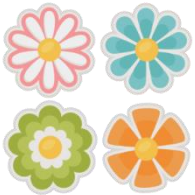
E	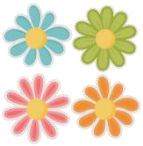	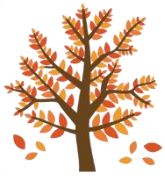	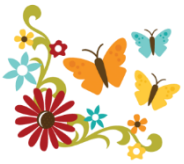	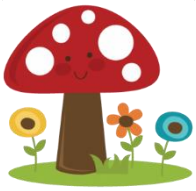	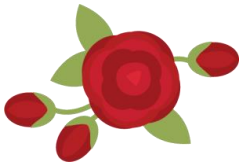	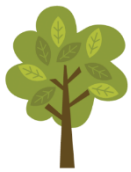
F	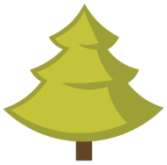	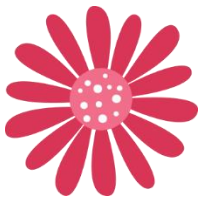	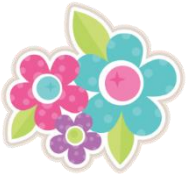	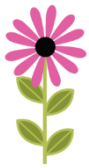	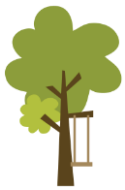	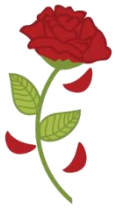

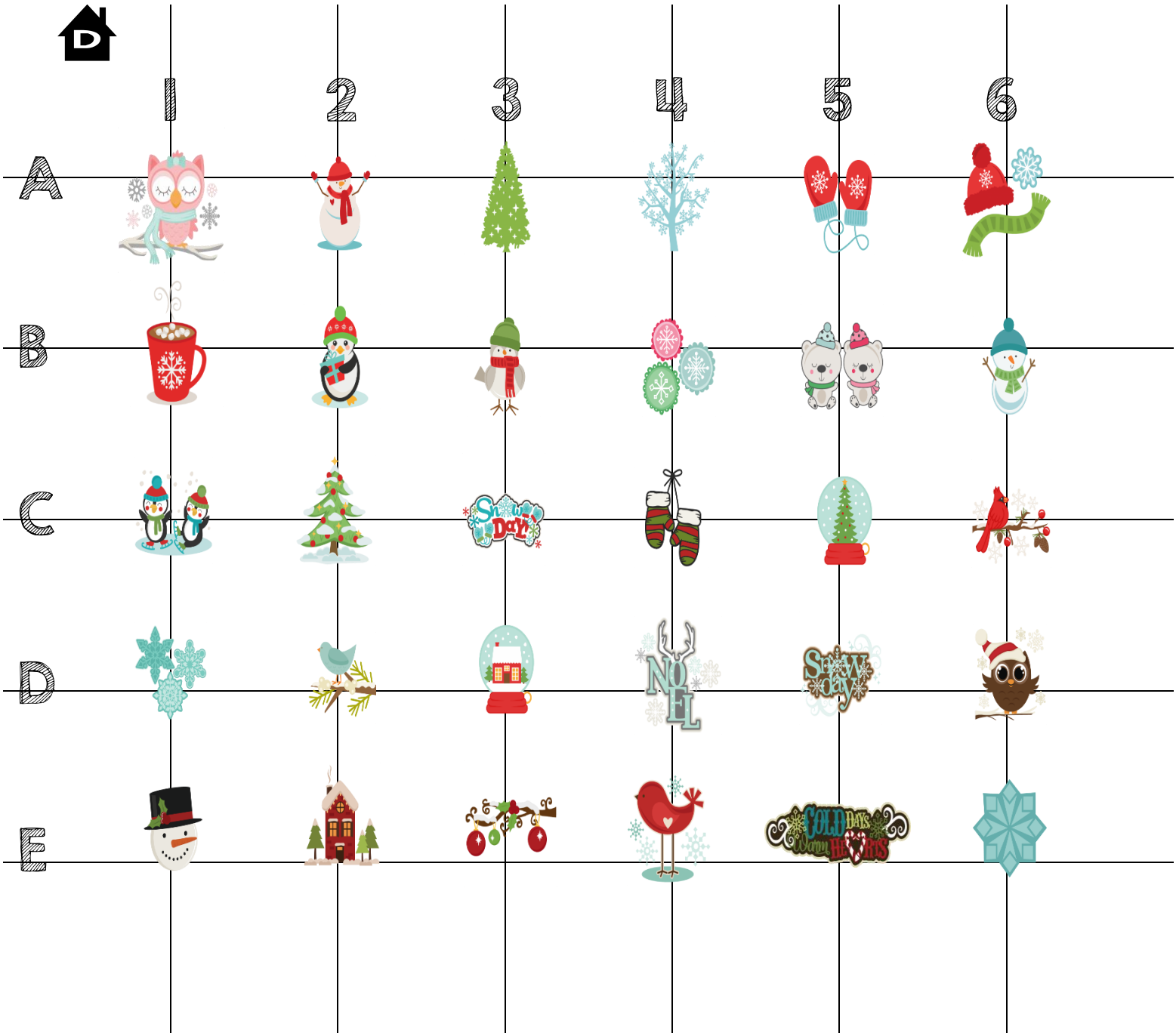
D
1
2
3
4
5
6
A
B
C
D
E
Snow Day
NOEL
Snow Day
COLD DAYS
WARM HEARTS

E

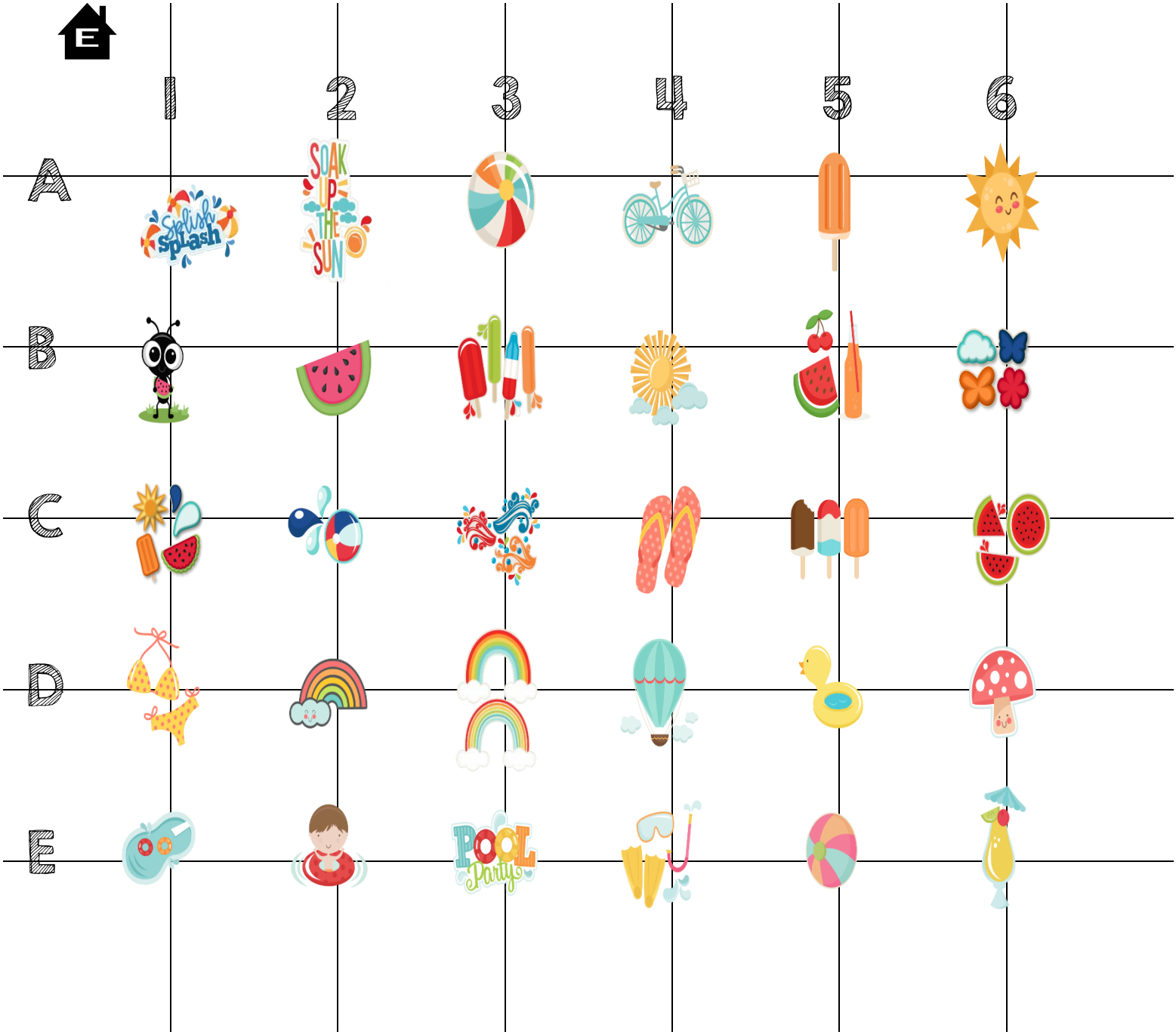

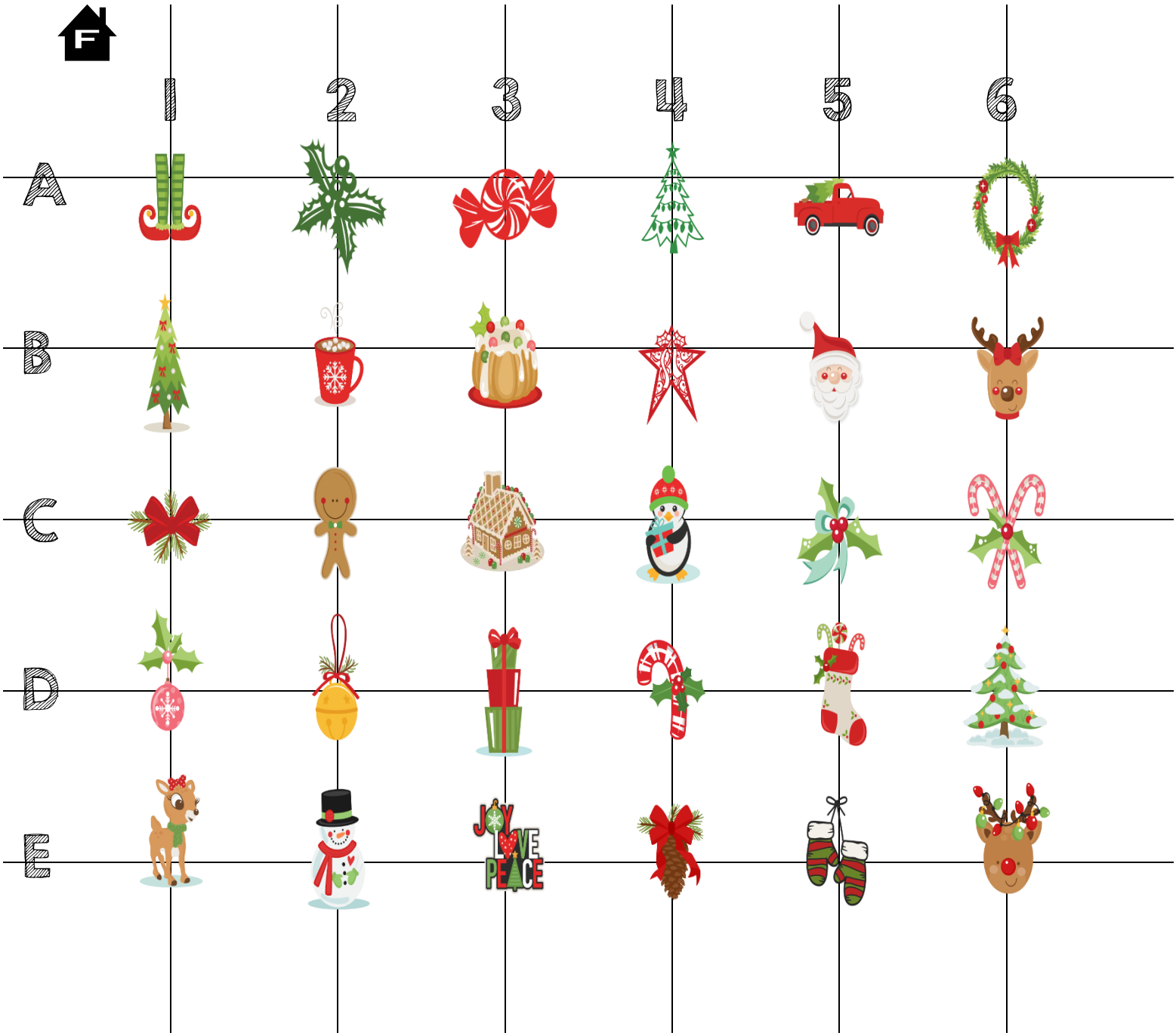

Inspiré de l’école de Crevette