Prénom : ..... Date : .....

Grandeurs

Les euros

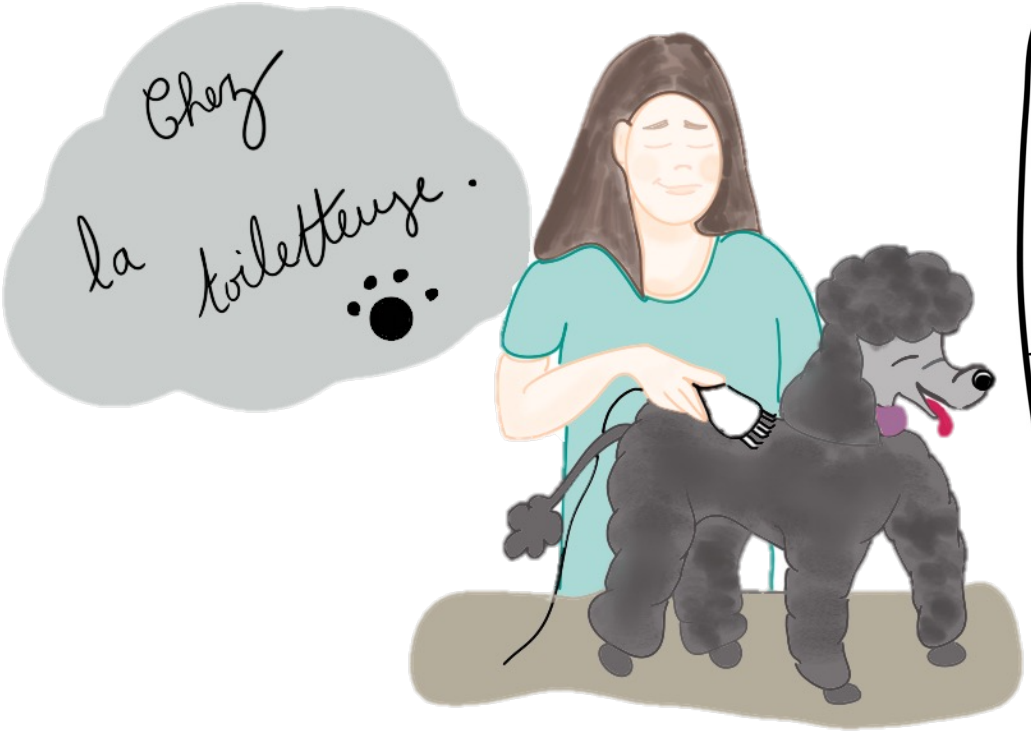

1 Lis la situation suivante.

Aujourd'hui Laïka va chez la toiletteuse pour se refaire une beauté. Elle doit prendre un bain, avoir une coupe et un brushing. Consulte la carte des tarifs de chez Kwaf ! Toutou. Combien cela va-t-il coûter ?

TARIFS de KWAF ! TOUTOU

	Bain	Coupe	Brushing
petit	8€	12€	10 €
moyen	12€	18 €	15 €
grand	15€	24 €	20 €

2 Colorie le montant demandé pour :

Le bain	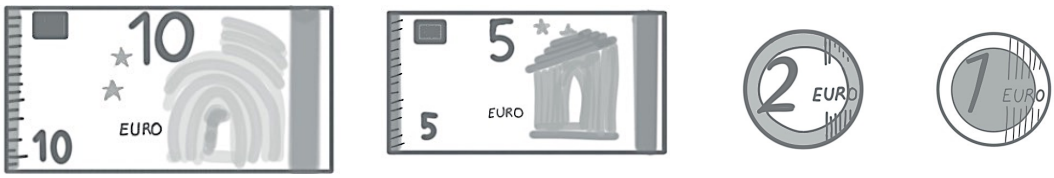
La coupe	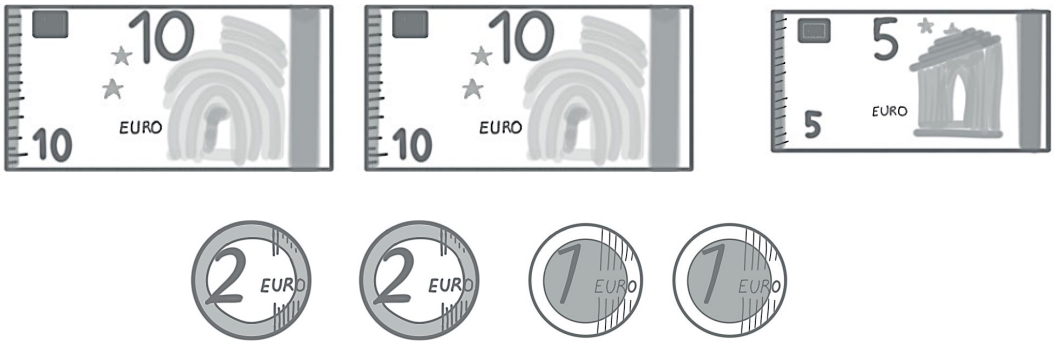
Le brushing	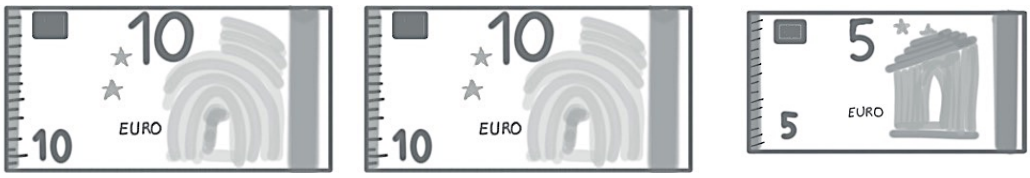
En tout ça fait…	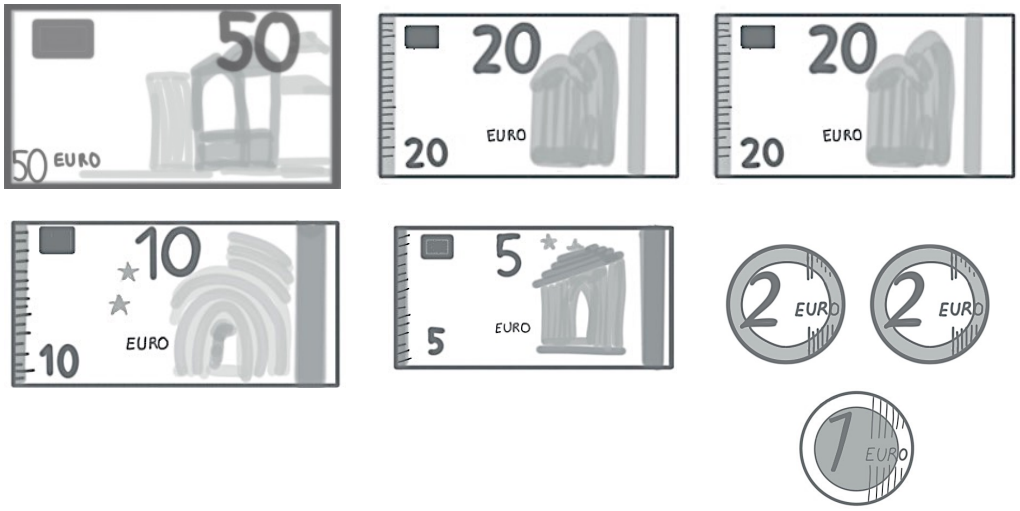

Prénom : ..... Date : .....

Grandeurs

Les euros

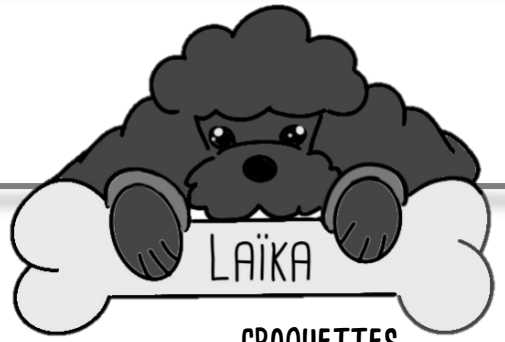

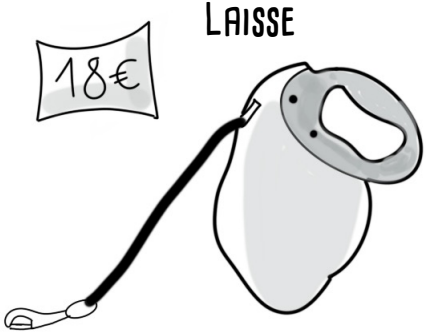

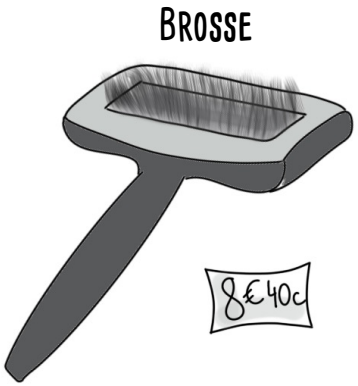

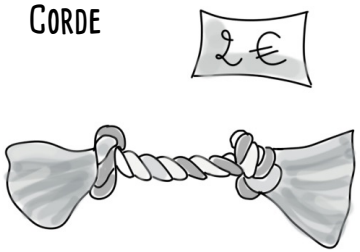

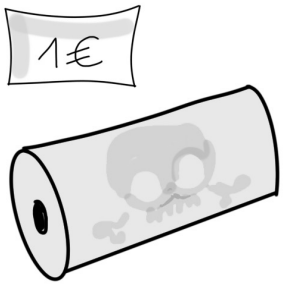

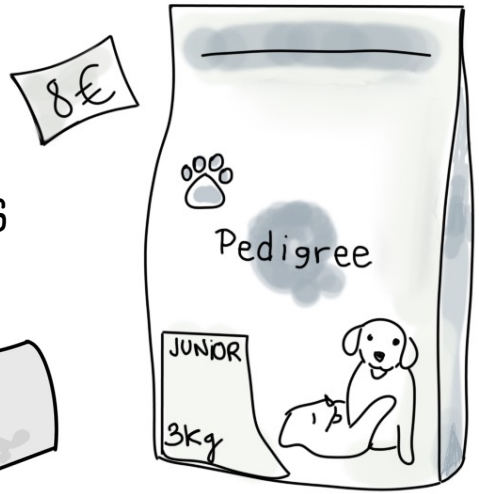

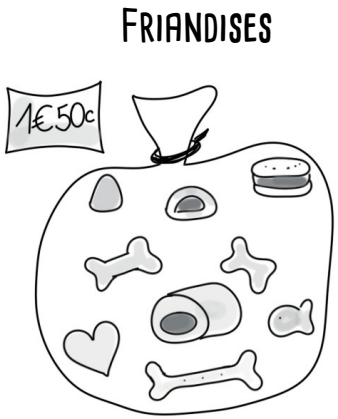

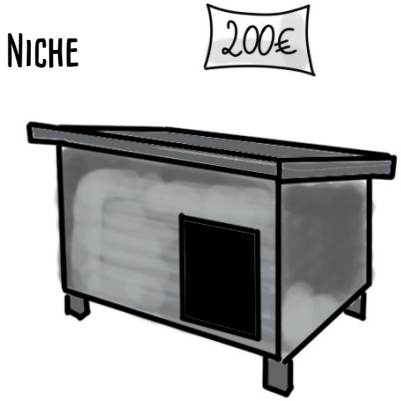

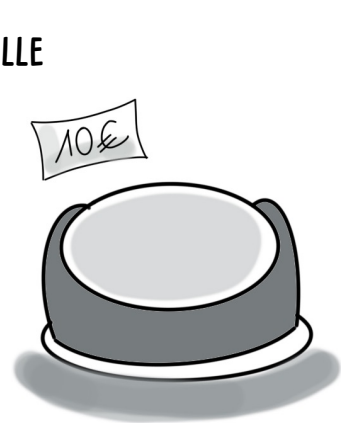

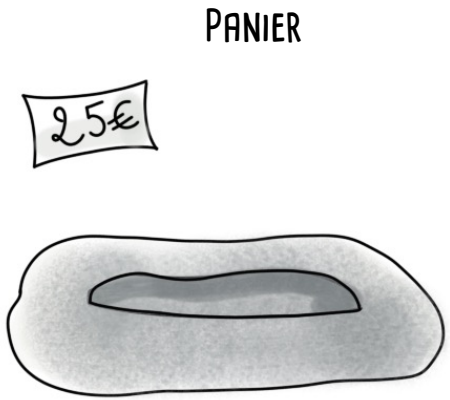

1 Lis la situation suivante.

Madame Sarah va dans un magasin pour les animaux. Elle doit acheter quelques affaires pour Laïka (sa chienne). Voici ce qu'elle peut trouver dans le magasin :

2 Observe et réponds.

Quel produit coûte le plus cher ? ……

Quel produit coûte le moins cher ? ……

Quels produits coûtent moins de 5€ ?

……

……

……

Quel produit coûte entre 20€ et 30€ ? ……

3 Range les prix des produits du magasin par ordre croissant.

…….. < …….. < …….. < …….. < …….. < …….. <

…….. < ……..< …….. < …….. < ……..

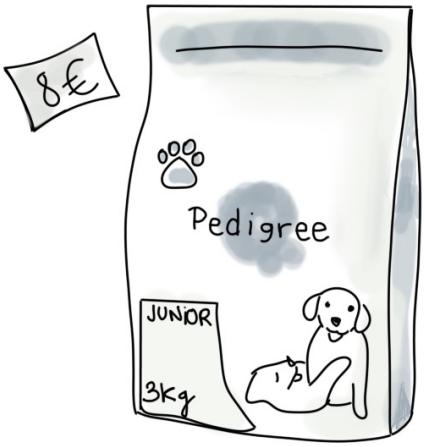

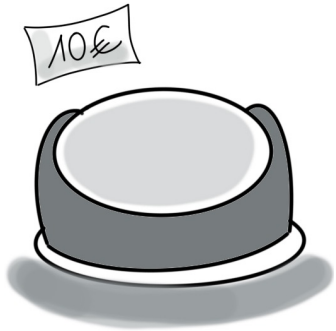

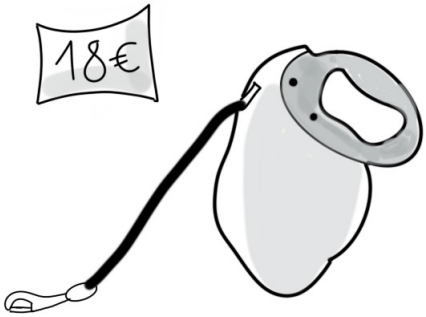

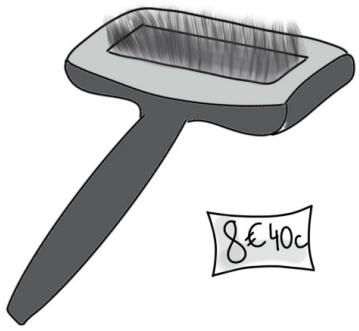

4 Dessine les pièces ou les billets des produits demandés. (Fais l'appoint !)

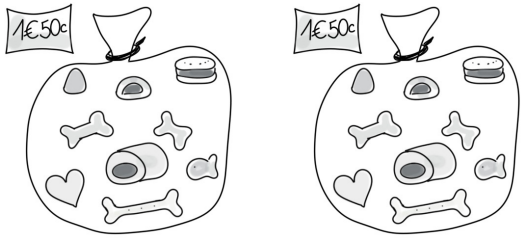

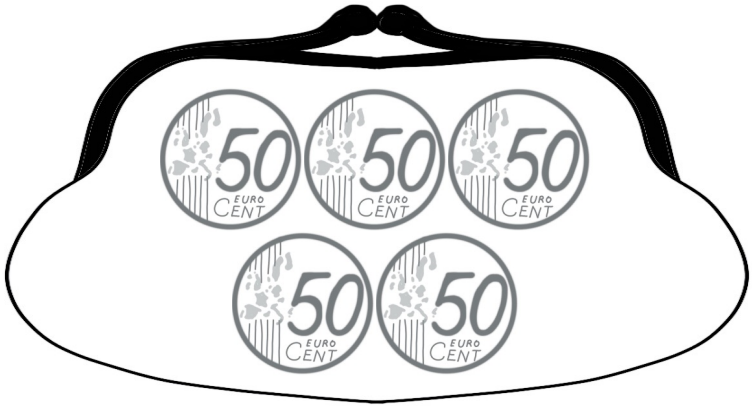

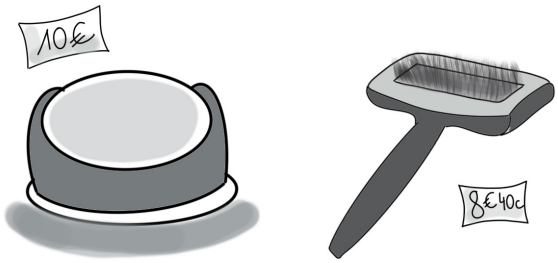

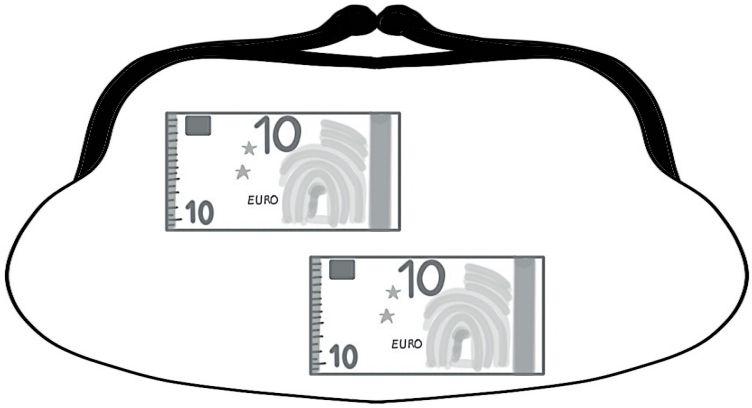

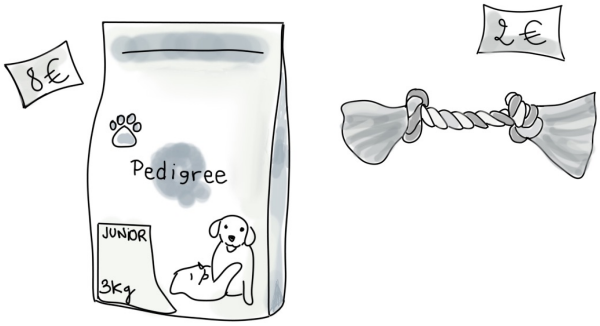

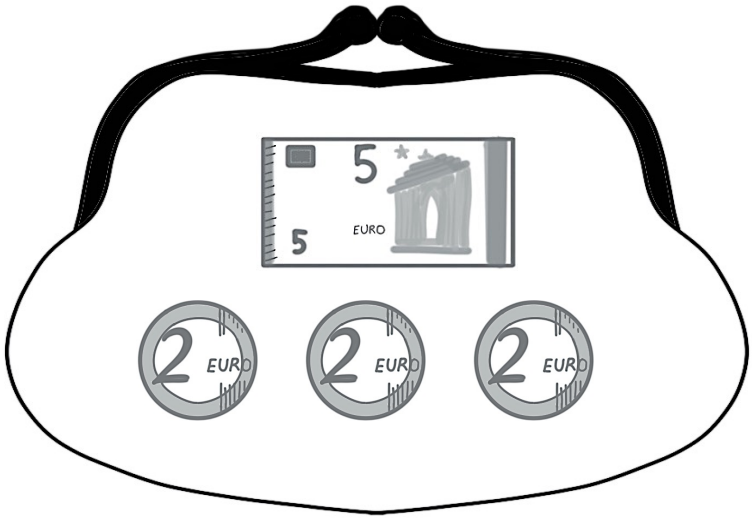

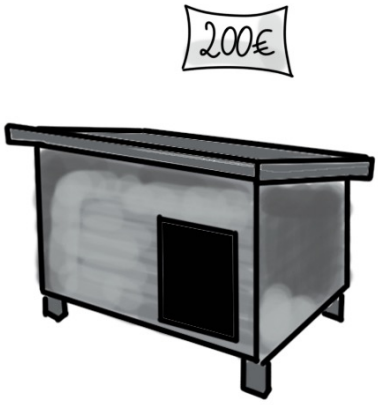

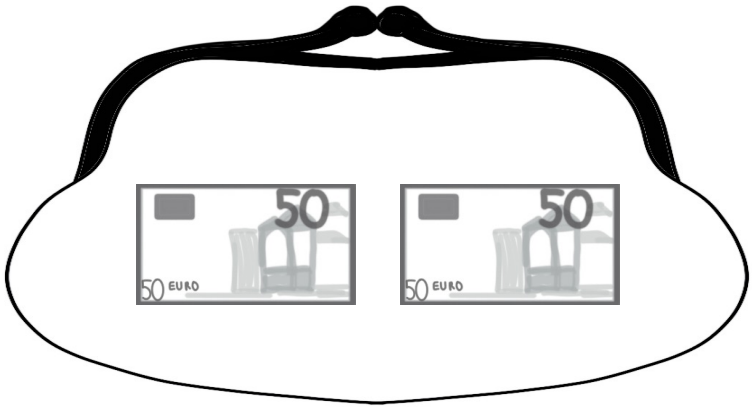

5 Madame Sarah peut-elle effectuer les achats suivants ?
Colorie les portemonnaies si c'est le cas.

6 Madame Sarah ne peut pas faire l'appoint. Combien la vendeuse doit lui rendre ? Ecris le calcul et la réponse dans l'encadré.

Ce que ça coûte	Ce qui est donné	Ce que la vendeuse doit rendre
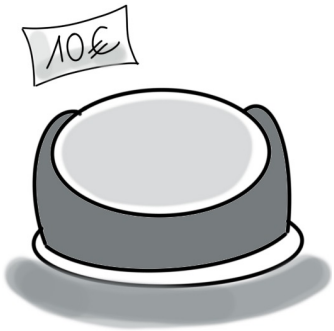	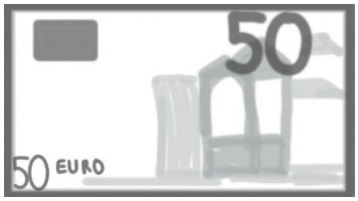	....
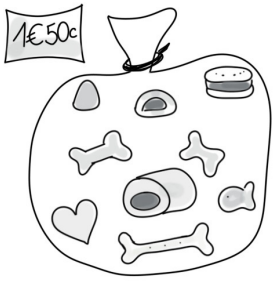	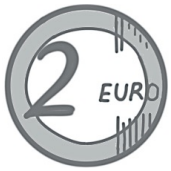	....
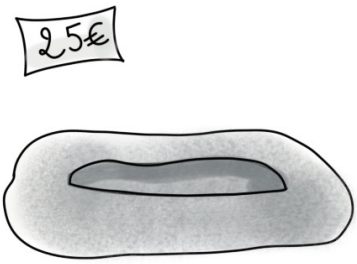	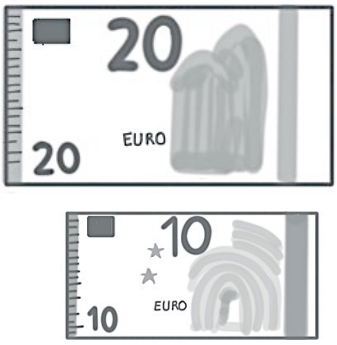	....
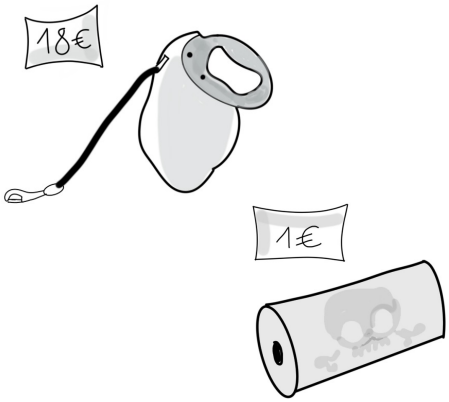	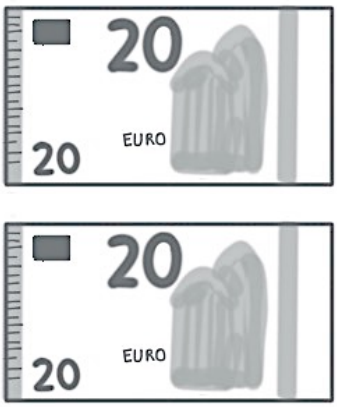	....

7 Calcule le montant total de tes achats.

Ensuite, paie en utilisant le moins de pièces et de billets possible.

Ce que tu achètes	Ton calcul	Ce que tu vas payer
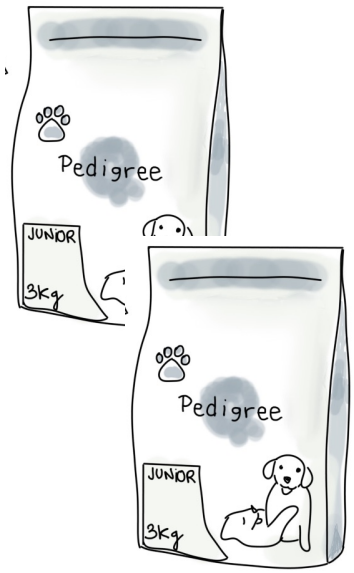	....	
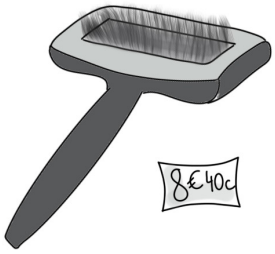 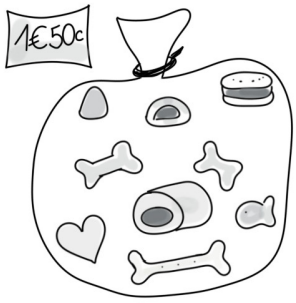	....	

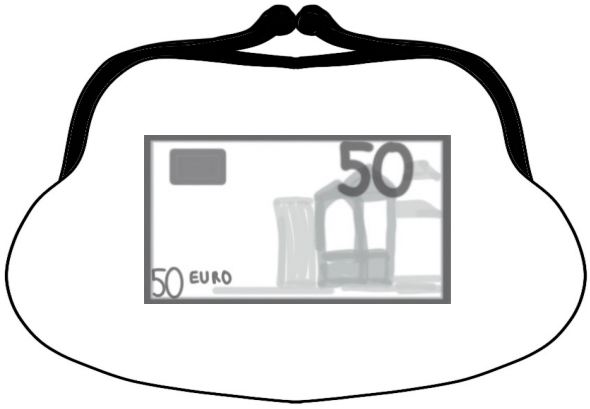

8 Tu vas dans un magasin pour les animaux. Voici ton portemonnaie.

- Colle trois objets que tu peux acheter avec :

- Ecris ton calcul : ……

- Combien doit-on te rendre ? Calcule.

……

- Illustre cette somme.

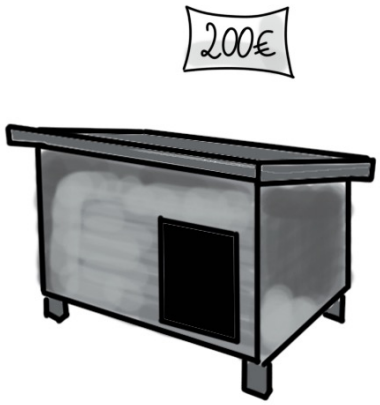
200€

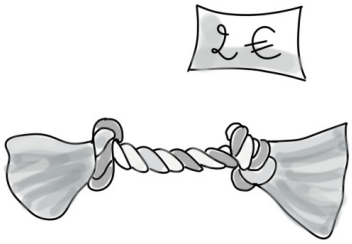
2 €

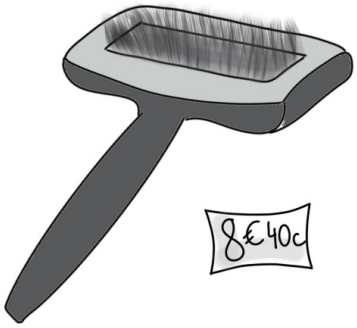
8€40c

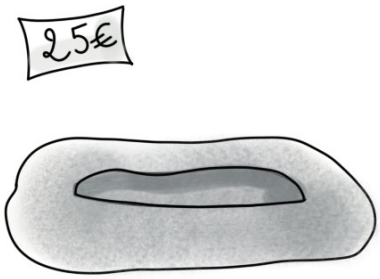
2,5€

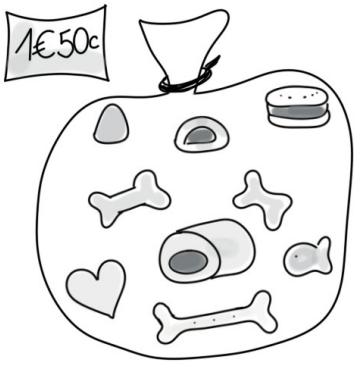
1€50c

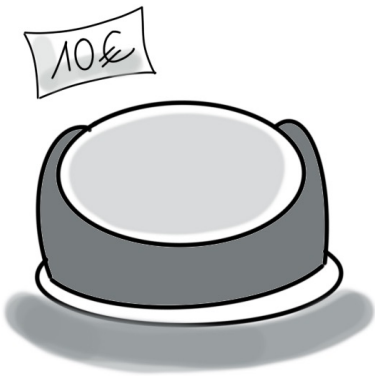
10€

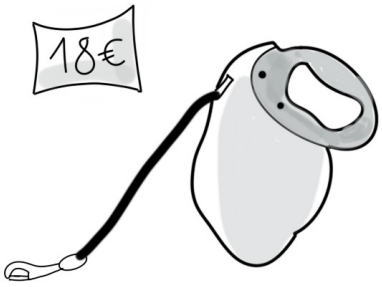
18€

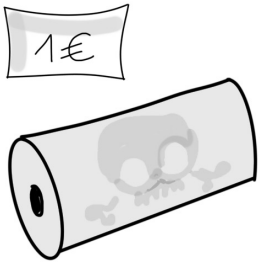
1€

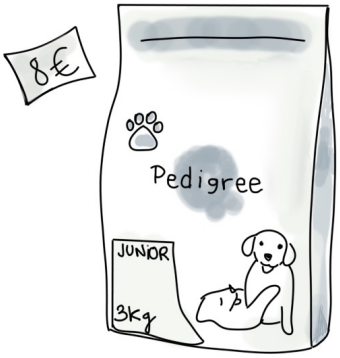
8€
Pedigree
JUNIOR
3Kg