Maths

Révisions géométrie

Colorie en bleu les figures qui sont des polygones

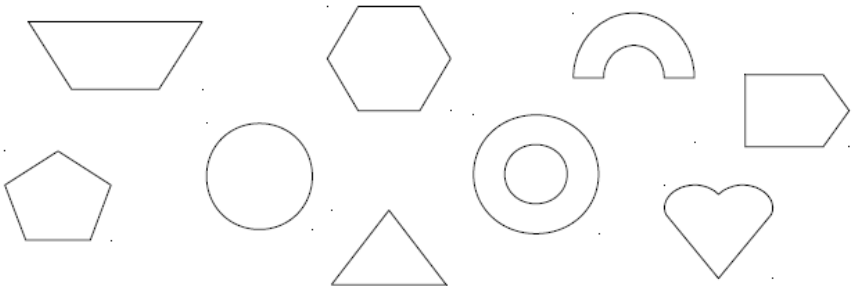

Repasse les sommets des polygones en rouge et les côtés en vert

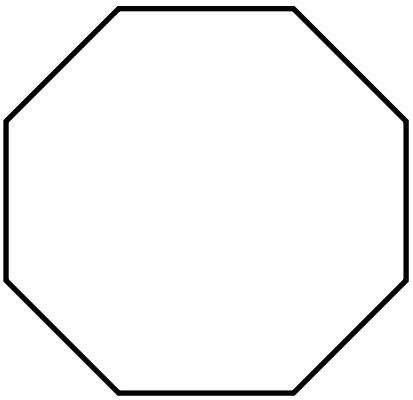

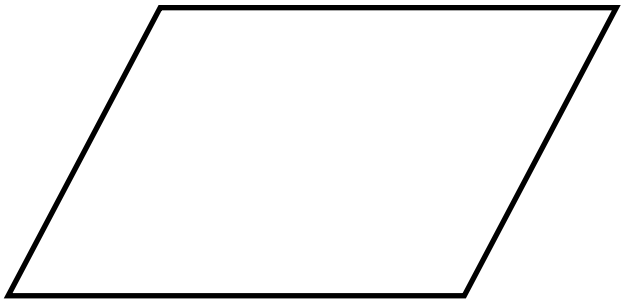

Combien de sommets ?

Combien de côtés ?

Combien de sommets ?

Combien de côtés ?

http://zinnekeenfamille.eklablog.com

Indique de quel type de ligne il s'agit

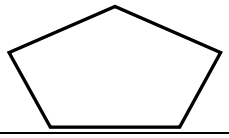	
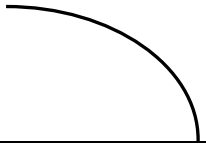	
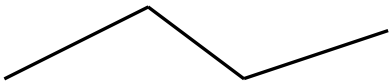	
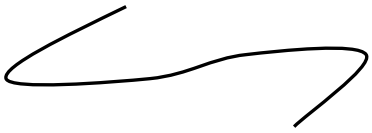	
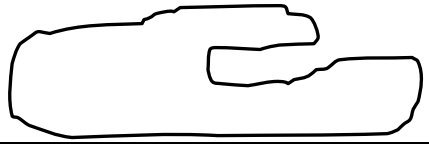	
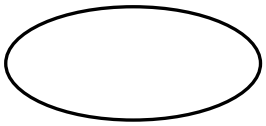	

Complète la définition du polygone

Un polygone est une _____ (forme) _____
dont tous les _____sont tracés à la _____.

http://zinnekeenfamille.eklablog.com

http://zinnekeenfamille.eklablog.com

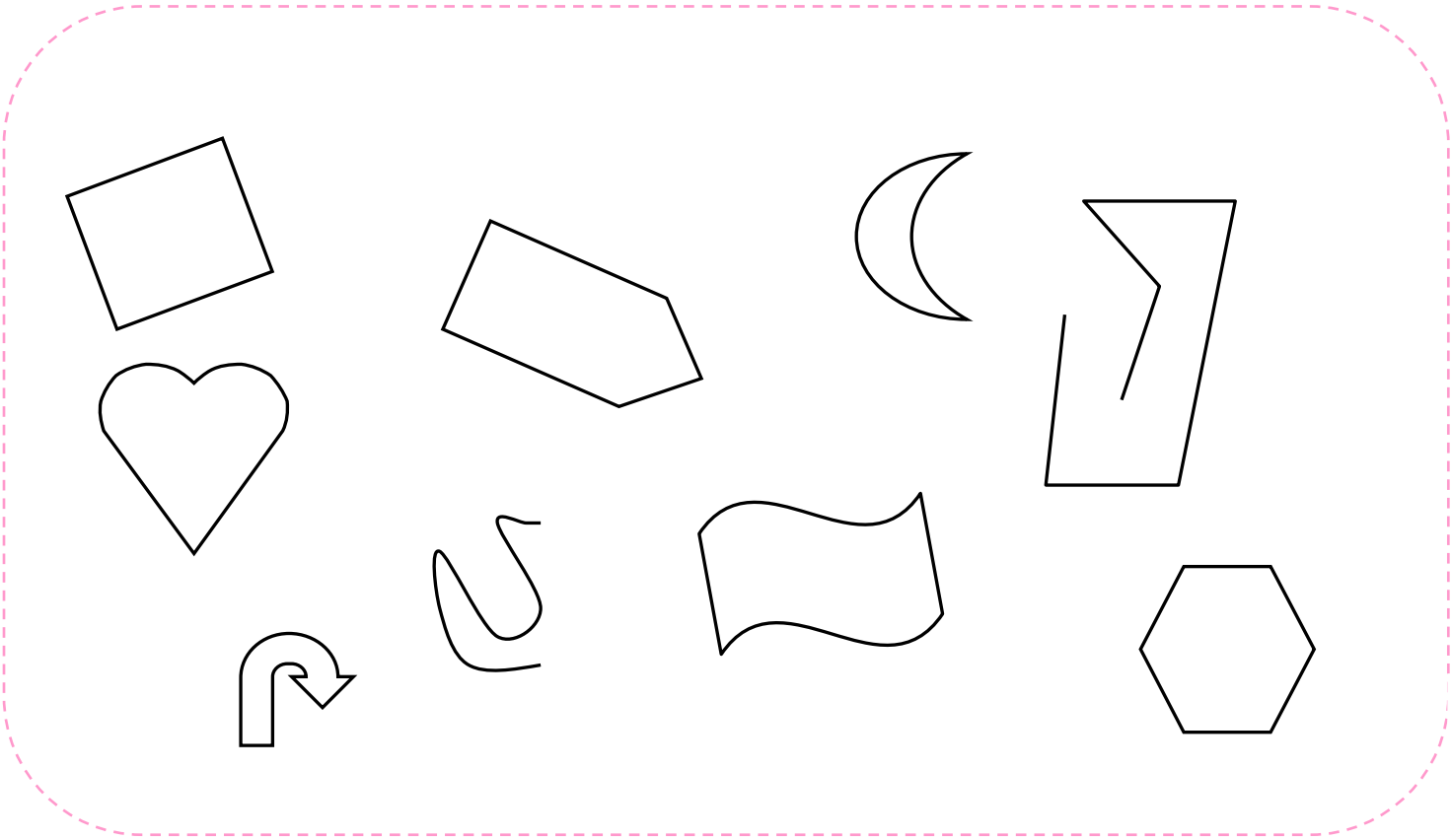

Colorie en rouge les polygones, en bleu les non-polygones et repasse en vert sur les lignes courbes/brisée

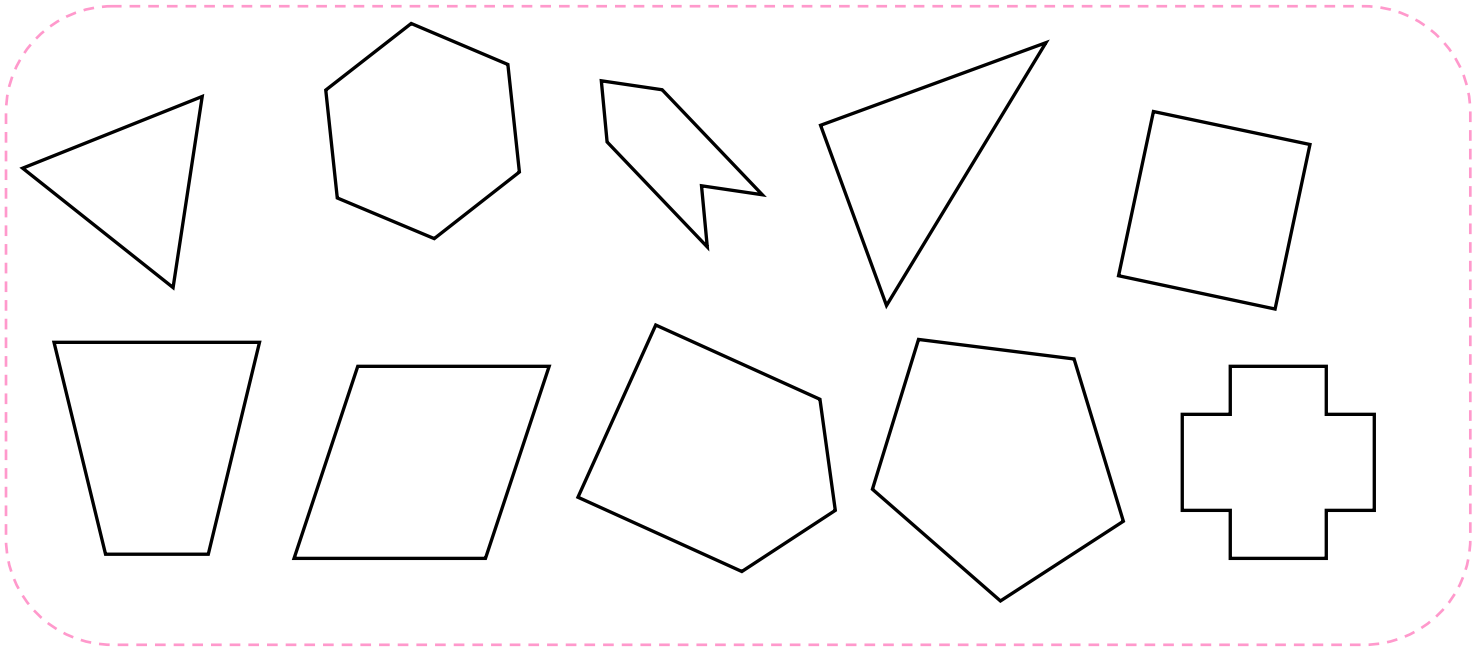

Colorie les polygones suivants selon le code de couleur

MAUVE :	3 côtés	VERT:	5 côtés
ROSE :	4 côtés	BLEU:	6 côtés

http://zinnekeenfamille.eklablog.com

http://zinnekeenfamille.eklablog.com